МАТЕМАТИЧЕСКИЕ СТУПЕНЬКИ

Е.В. Колесникова

Я СОСТАВЛЯЮ ЧИСЛА

Рабочая тетрадь для детей 5–7 лет

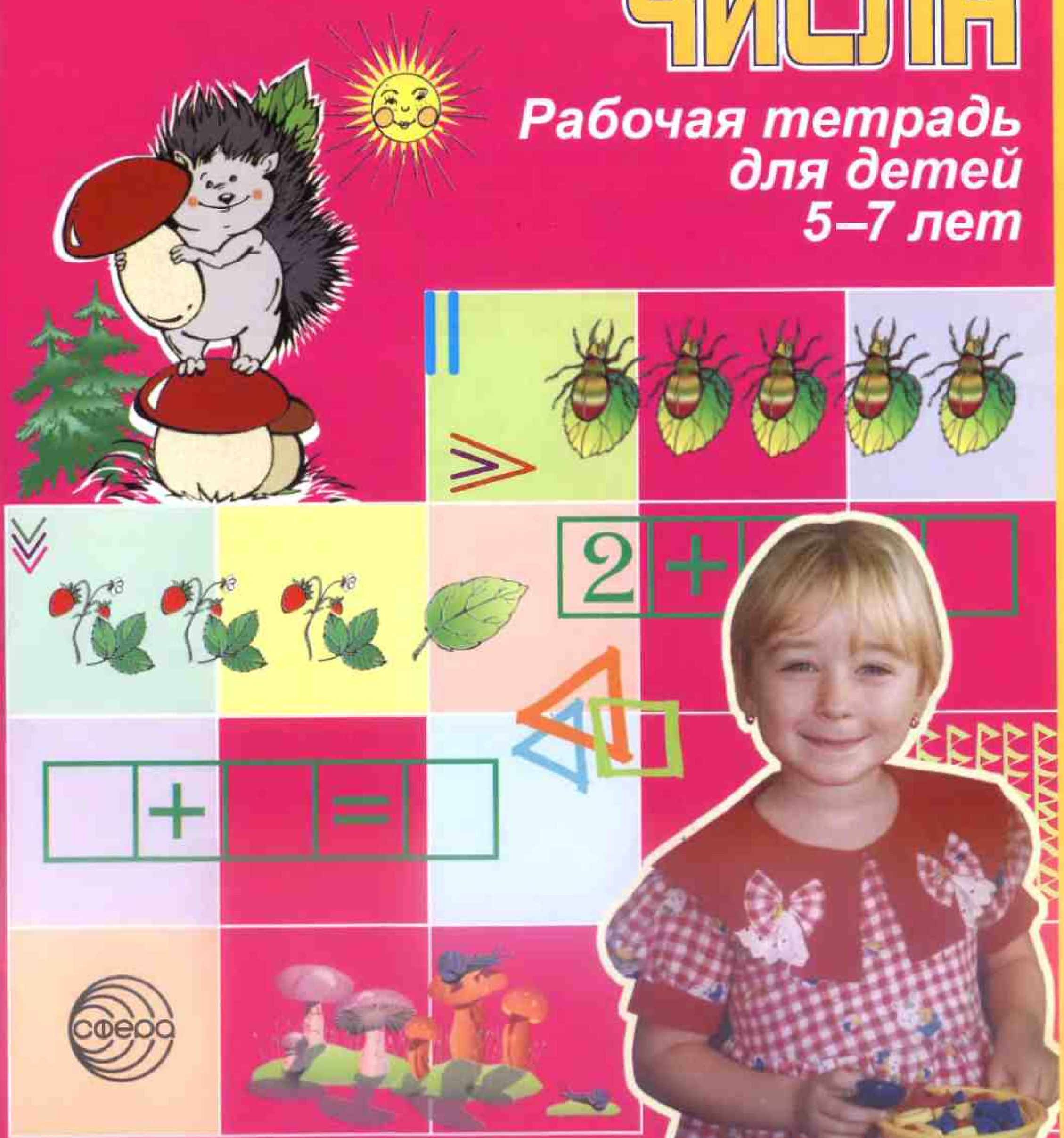

СФЕРА

МАТЕМАТИЧЕСКИЕ СТУПЕНЬКИ

Е.В. Колесникова

Я СОСТАВЛЯЮ ЧИСЛА

Рабочая тетрадь для детей 5—7 лет

Творческий Центр СФЕРА
Москва
2007

ББК 74.100.5
К60

Колесникова Е.В.

К60 Я составляю числа: Рабочая тетрадь для детей 5—7 лет. — М.: ТЦ Сфера, 2007. — 48 с.
ISBN 978-5-89145-028-8

Книга подготовлена в соответствии с авторской программой «Математические ступеньки» (из опыта работы) и предназначена для занятий с детьми 5—7 лет.

Она способствует лучшему усвоению программной задачи — составлению числа из двух меньших, а в целом — развитию математических способностей. Рекомендуется педагогам дошкольных образовательных учреждений, психологам, гувернерам и родителям для самостоятельной подготовки детей к школе.

ББК 74.100.5

Колесникова Елена Владимировна

Я СОСТАВЛЯЮ ЧИСЛА
РАБОЧАЯ ТЕТРАДЬ ДЛЯ ДЕТЕЙ 5—7 ЛЕТ

Редактор *В.В. Дремова*
Корректор *Л.Б. Успенская*
Художник обложки *Е.В. Кустарова*
Художник *А.Д. Прутенская*
Компьютерная верстка *Т.Н. Полозовой*
Диапозитивы текста изготовлены в ООО «ТЦ Сфера»
Гигиенический сертификат № 77.99.02.953.Д004679.06.06 от 02.06.2006 г.

Подписано в печать 11.10.07. Формат 70×90 1/16. Бумага офсетная.
Гарнитура Школьная. Печать офсетная. Усл. печ. л. 3,51.
Доп. тираж 22 000 экз. Заказ № 25170.

На обложке использованы фотографии детей из ДОУ № 2333 ЮВАО Москвы

Издательство «ТЦ Сфера»
Москва, Сельскохозяйственная ул., 18, корп. 3. Тел.: (495) 656-75-05, 107-59-15

Отпечатано с готовых диапозитивов
в ОАО «Саратовский полиграфкомбинат».
410004, г. Саратов, ул. Чернышевского, 59. www.sarpk.ru

ISBN 978-5-89145-028-8

© ООО «ТЦ Сфера», 2004
© Колесникова Е. В., 2004

ОТ АВТОРА

Книга входит в авторскую программу «Математические ступеньки» (из опыта работы) и предназначена для работы с детьми 5—7 лет только после того, как они выполнят задания в книгах нашей серии «Математика для дошкольников 4—5 лет» и «Математика для дошкольников 5—6 лет» с 1 по 19-е занятие.

Задания, предложенные в книге, способствуют расширению и углублению знаний и умений детей по одной из задач программы — ознакомлению с составом числа из двух меньших.

Эта программная задача является основой, на ее базе будет осуществляться дальнейшее обучение ребенка действиям с многозначными числами и подготовка к вычислительной деятельности.

Усвоению этой программной задачи способствуют предыдущее обучение по созданию множеств, делению его на части, сравнению множеств между собой, а также интересные и понятные детям методы: наглядные, словесные, практические, проблемно-поисковые, дидактические игры, в которых выполняется правило поиска ошибки (если количество предметов не соответствует цифре, требуется узнать, что изменилось и т.д).

Материал хорошо знаком детям (предметы окружающего мира, геометрические фигуры), это облегчает процесс обучения.

Первые задания направлены на выявление уровня готовности к данному этапу обучения, т.е. ребенок должен уметь соотносить количество предметов с соответствующей цифрой, уметь считать до 10, понимать способы образования каждого числа путем прибавления к меньшему числу 1, уметь сравнивать множества.

На этом этапе обучения дети должны понять, что числа образуются не только с помощью прибавления единицы, число можно получить из двух меньших, его можно также разложить на два меньших, все это будет способствовать развитию математических способностей.

Система игровых заданий дается в определенной системе и последовательности.

1. Конкретные задания на разложение числа на два меньших.
2. Проблемные задания на составление числа из двух меньших.
3. Арифметические задачи-загадки.
4. Нахождение и устранение несоответствия.
5. Закрепление программной задачи.

Сначала все задания ребенок выполняет, осуществляя разнообразные действия: раскрашивает, соединяет, дорисовывает, находит и устраняет несоответствия, а только затем переходит к действиям с цифрами и математическими знаками, одновременно учится считать в уме.

Дети учатся строить свои ответы, идя как от частного к общему (один синий шарик и два красных, а всего три шарика), так и от общего к частному (всего три мяча — два красных и один синий), что очень важно в овладении ими математической терминологии.

Автор надеется, что выполнение заданий в этой книге поможет детям лучше усвоить программу «Математические ступеньки», а следовательно, подготовиться к дальнейшему обучению к школе.

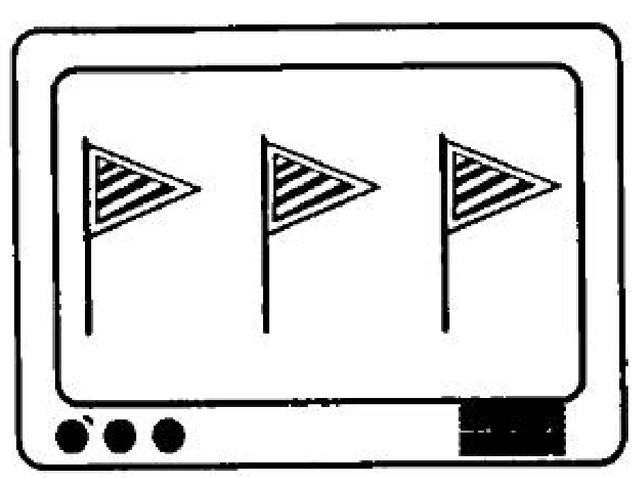

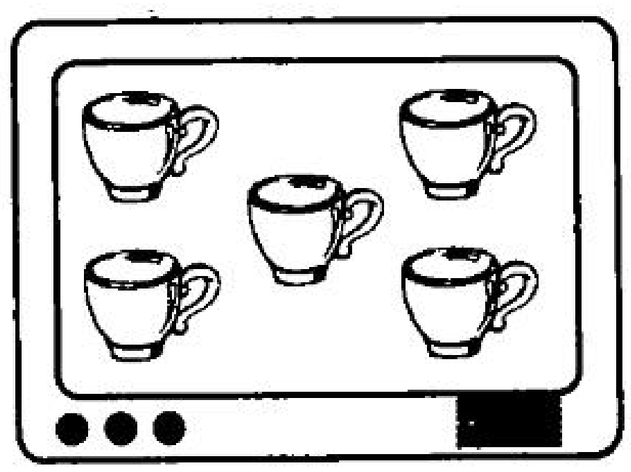

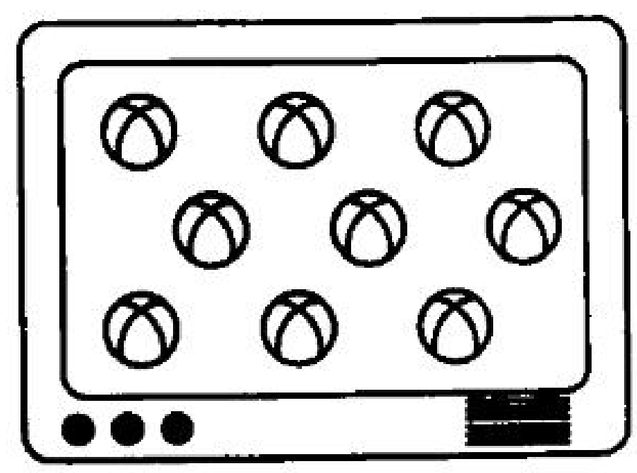

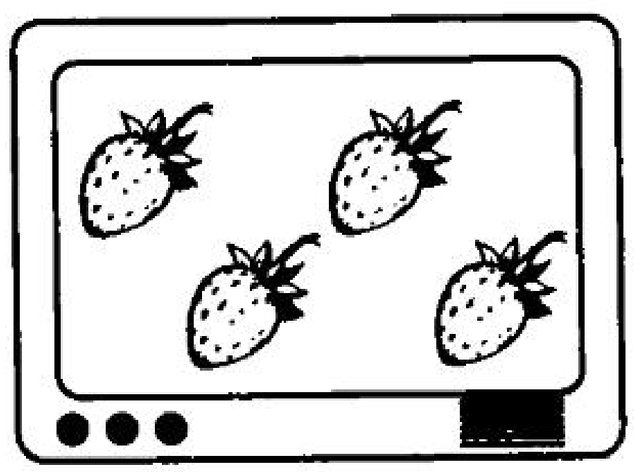

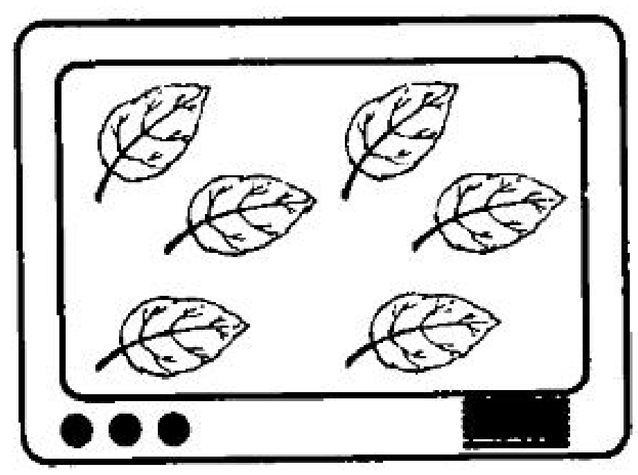

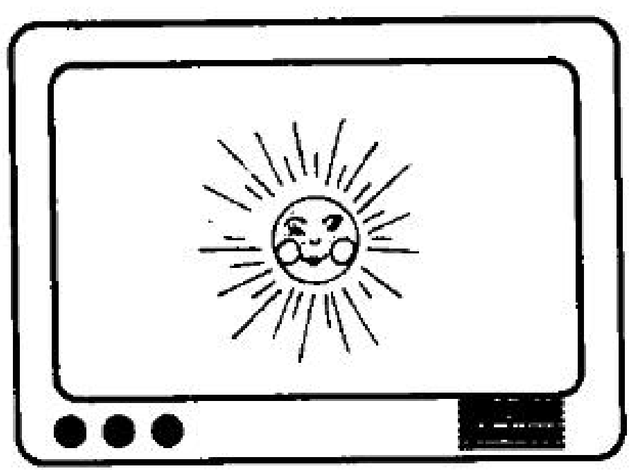

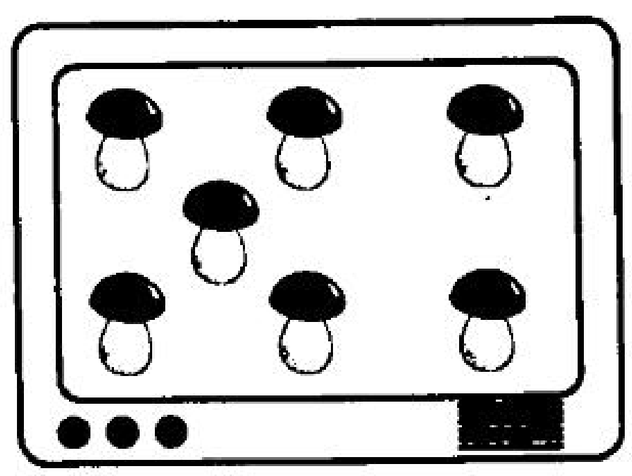

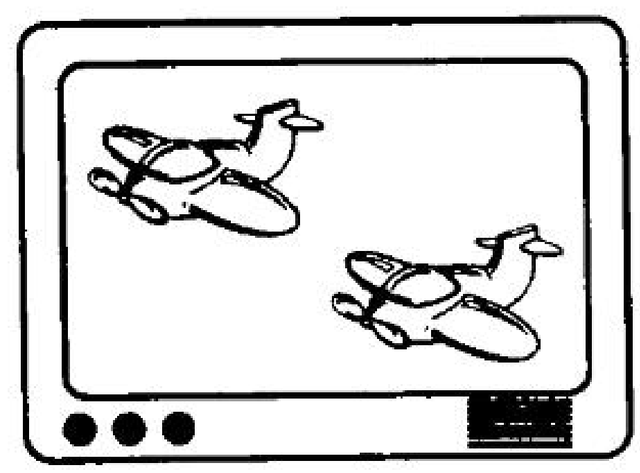

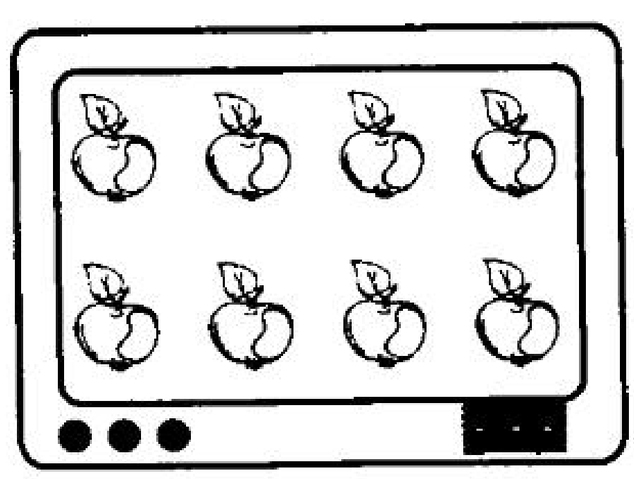

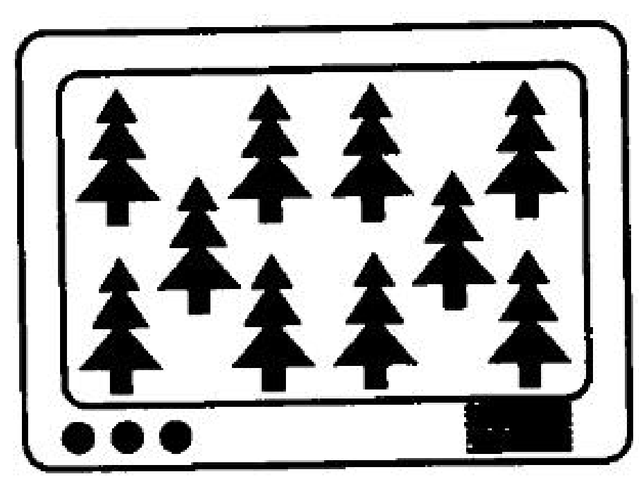

Соедини каждую цифру с тем телевизором, на экране которого столько же предметов.

1, 2, 3, 4, 5, 6, 7, 8, 9, 10.

Дорисуй в каждом ряду столько предметов, чтобы их количество равнялось цифре, которая написана справа.

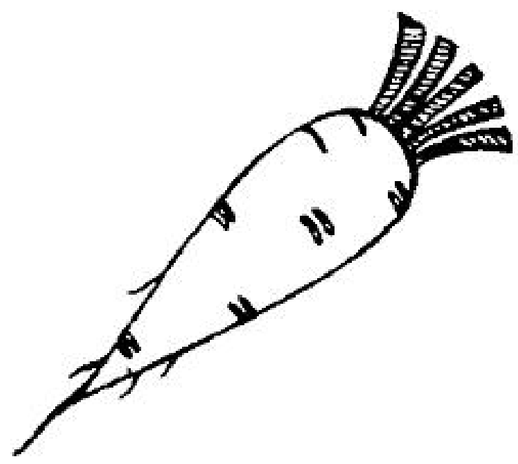

2

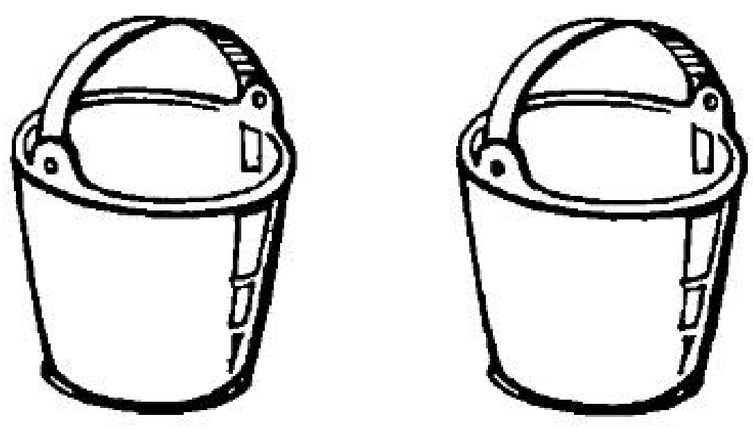

3

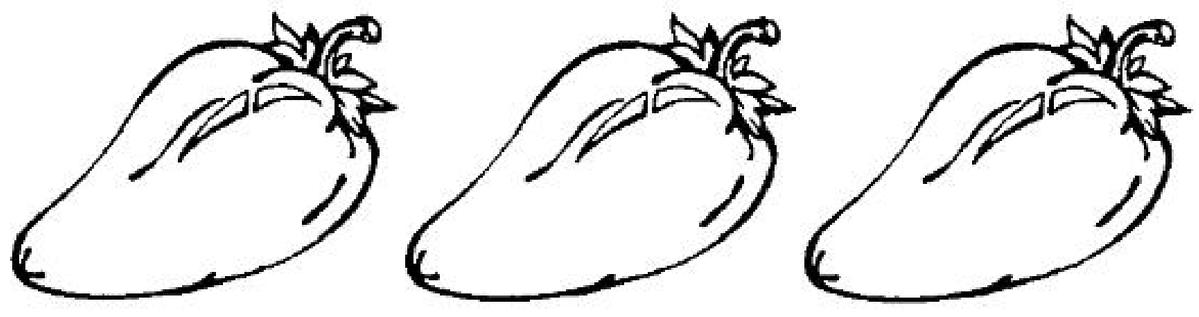

4

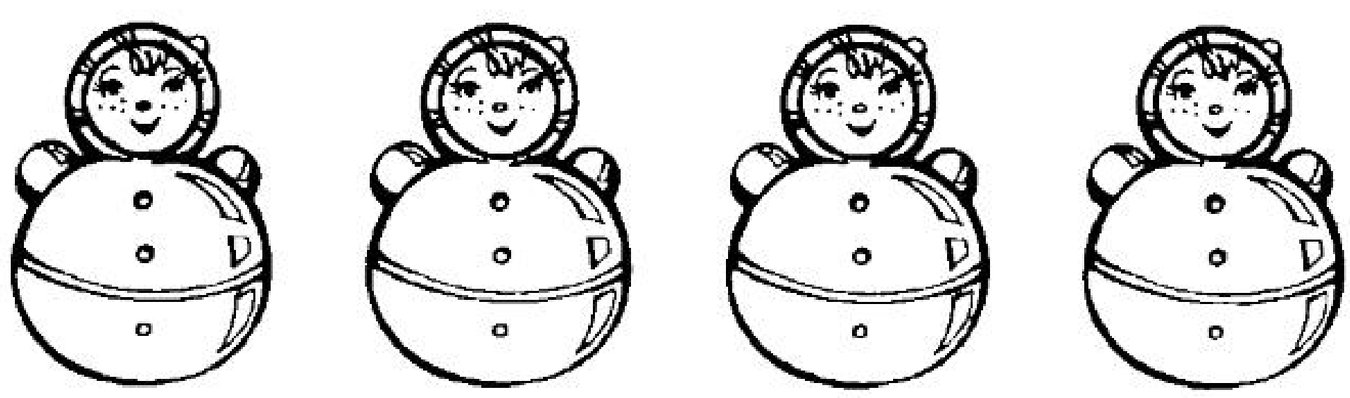

5

Дорисуй в каждом ряду столько предметов, чтобы их количество равнялось цифре, которая написана справа.

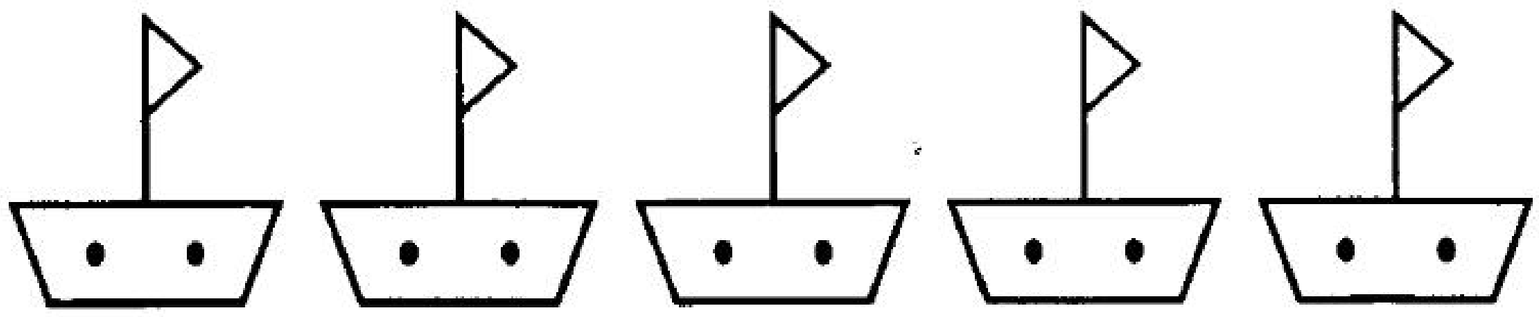

6

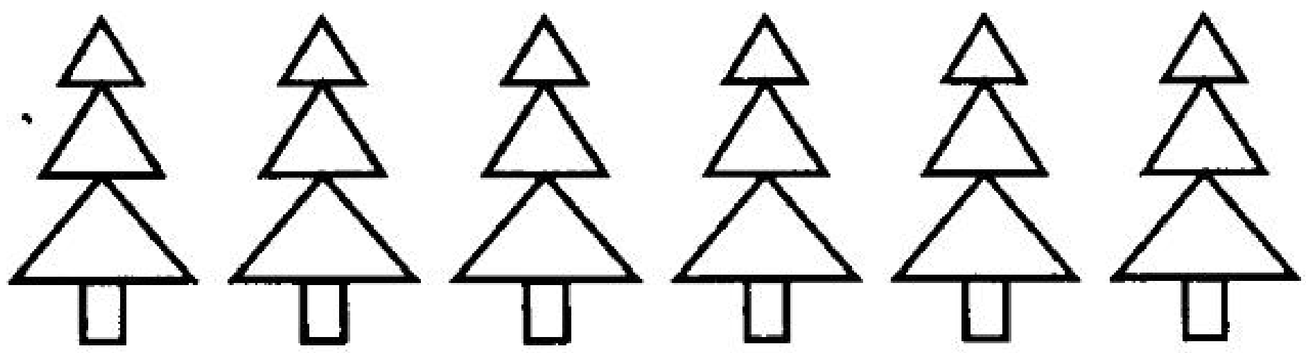

7

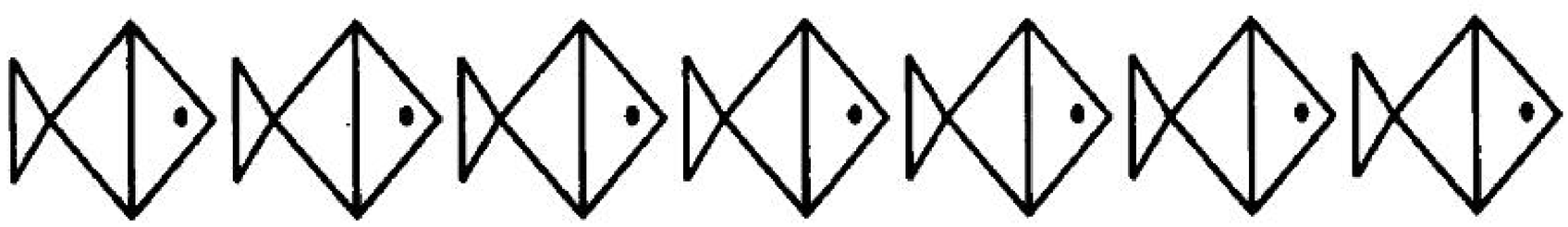

8

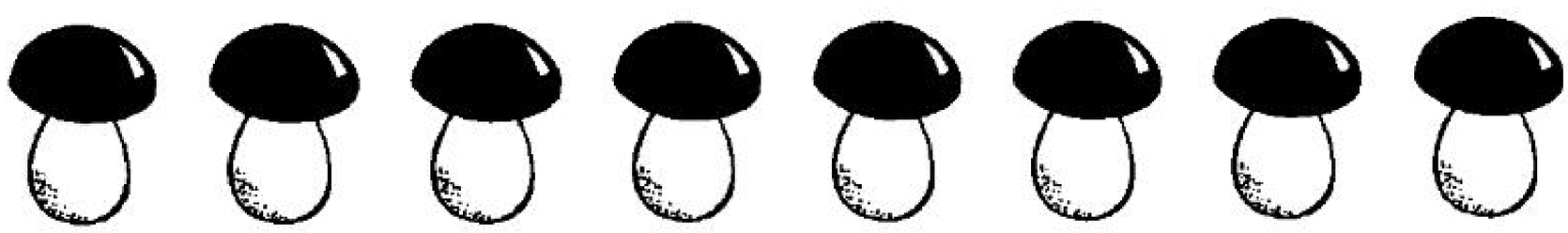

9

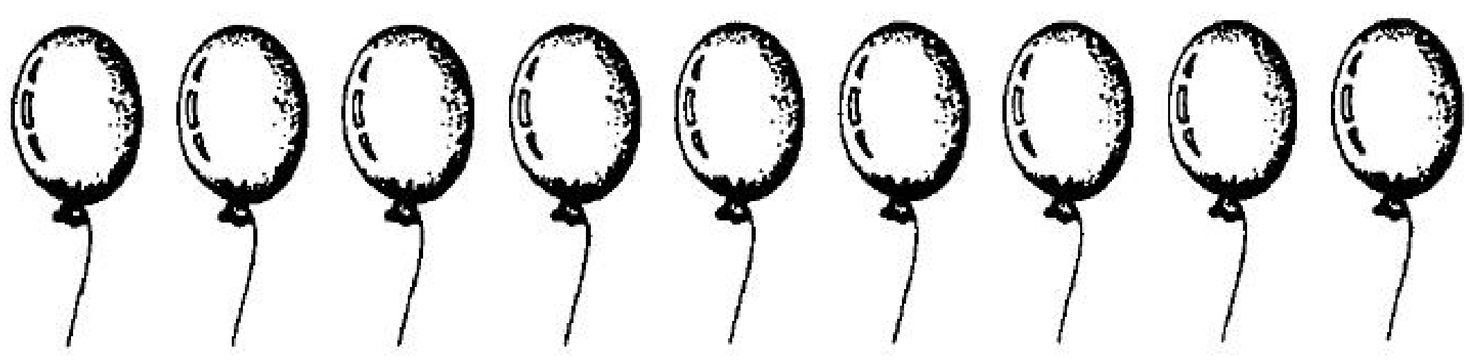

10

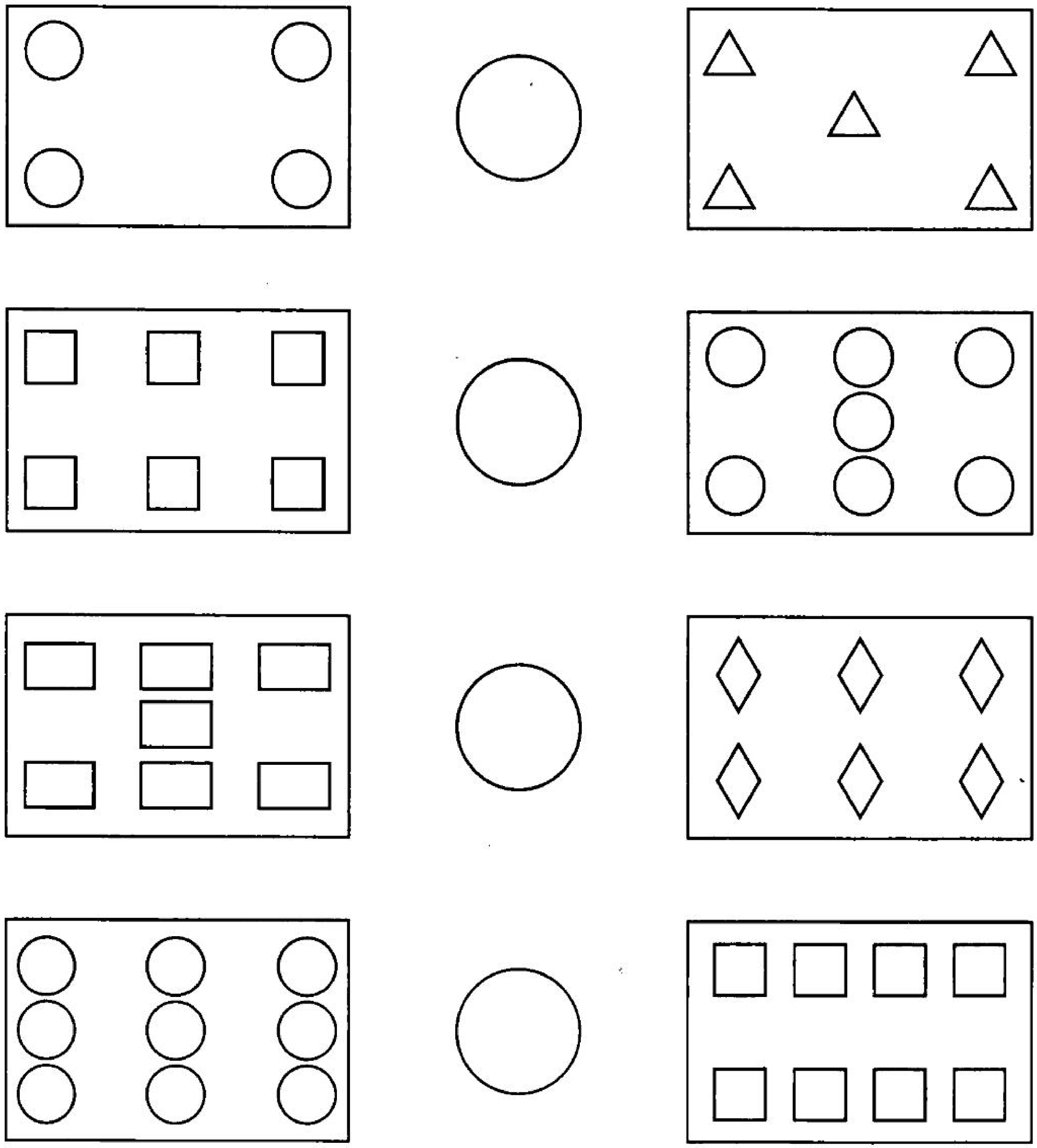

Напиши знаки «больше» или «меньше» в кружках.
Прочитай запись.

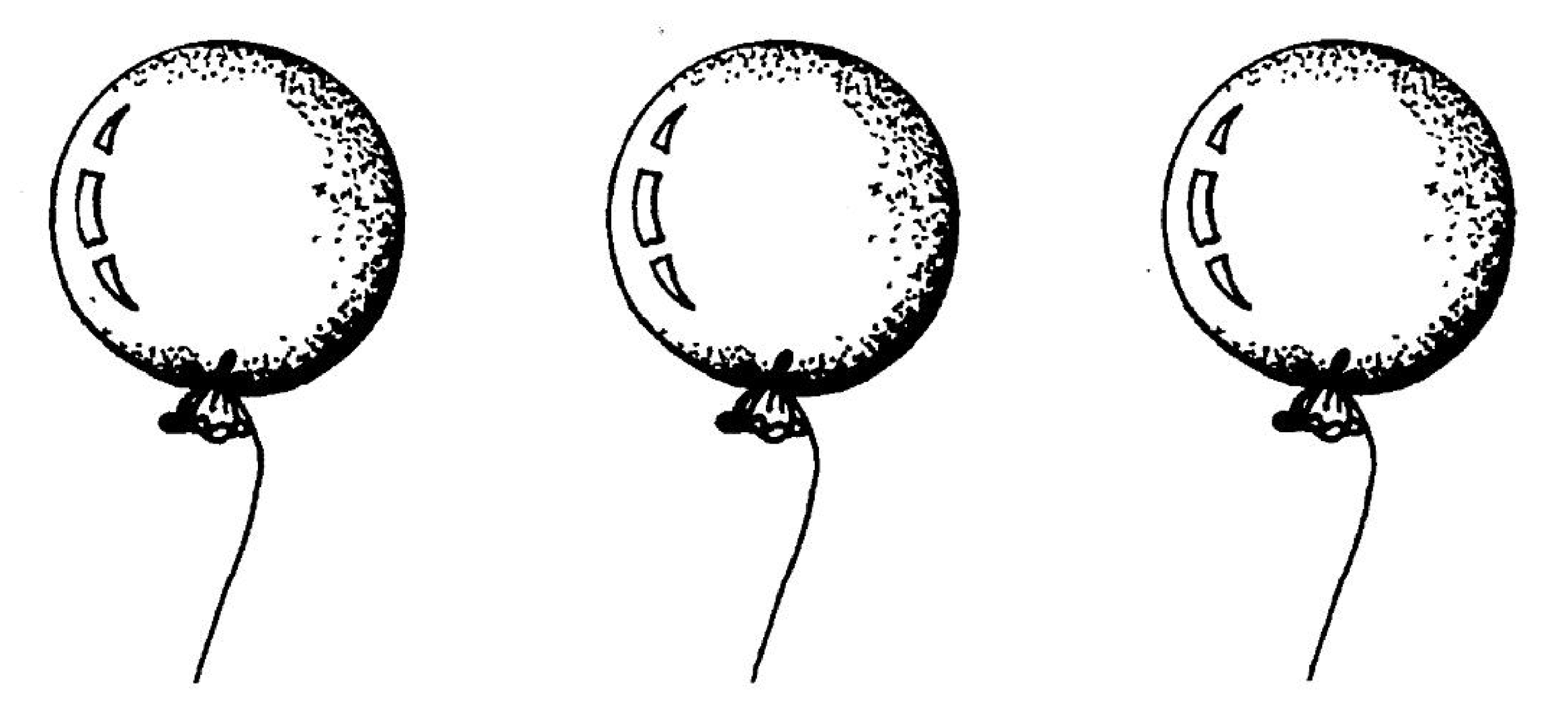

Сколько шариков на картинке? Раскрась один шарик красным карандашом, а два других синим.
Как получилось число три?

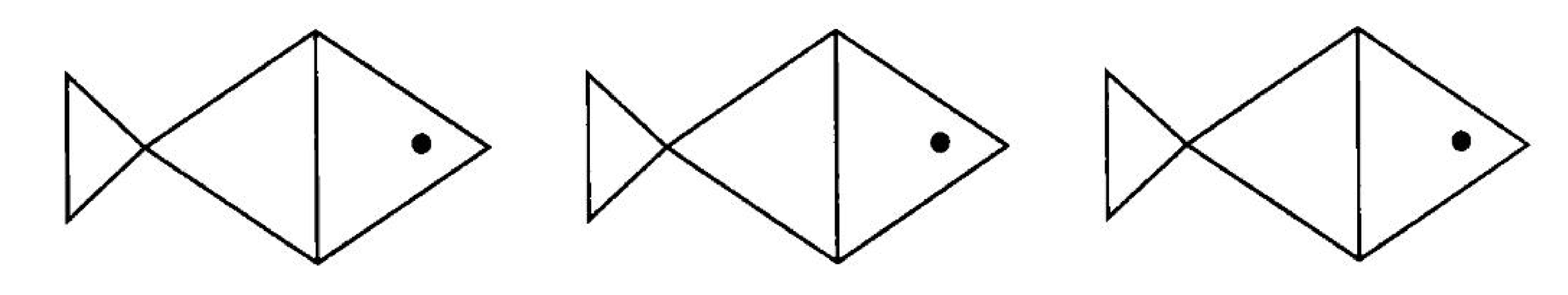

Сколько рыбок на картинке? Закрась двух рыбок оранжевым карандашом, а оставшуюся красным.
Как получилось число три?

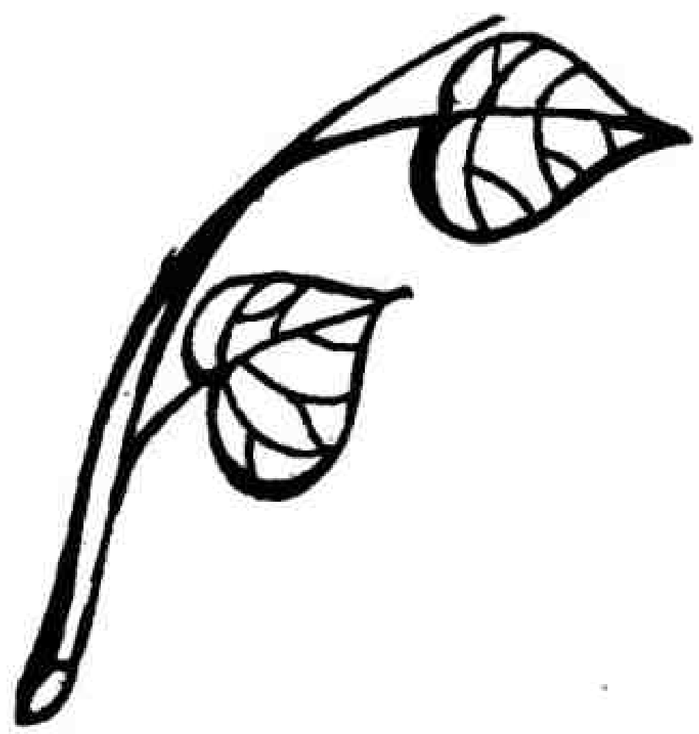

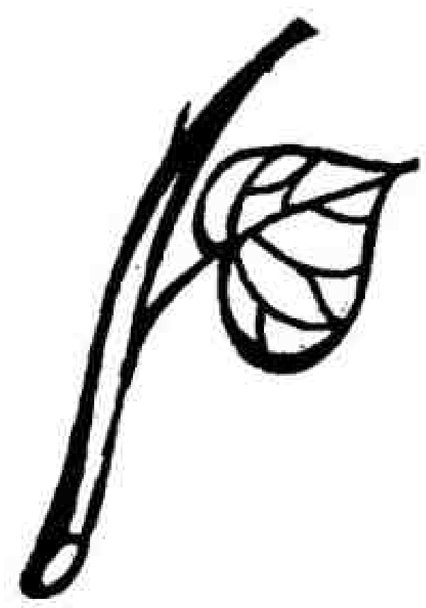

Дорисуй на каждой веточке листиков столько, чтобы на каждой стало по три. Сколько листиков ты нарисовал на веточке слева? Справа?

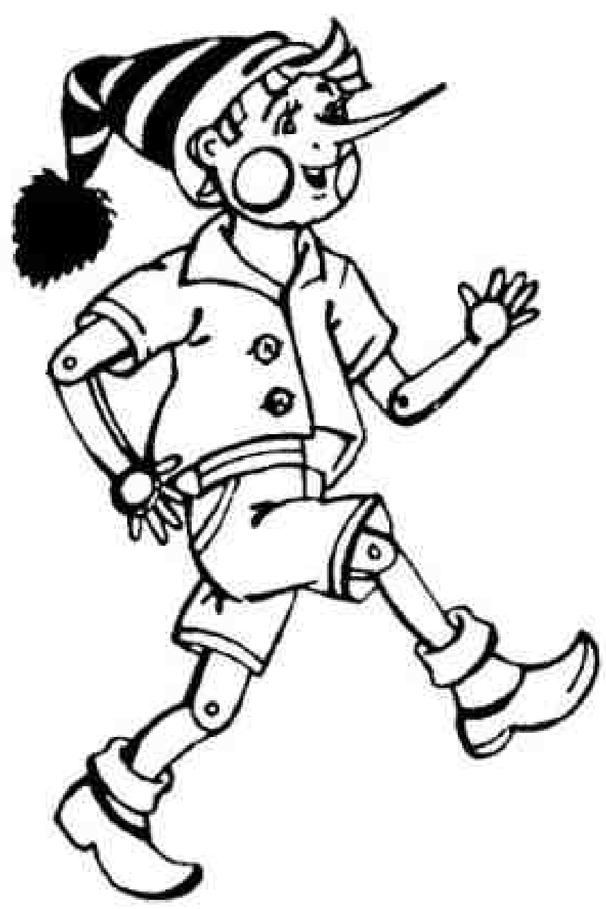

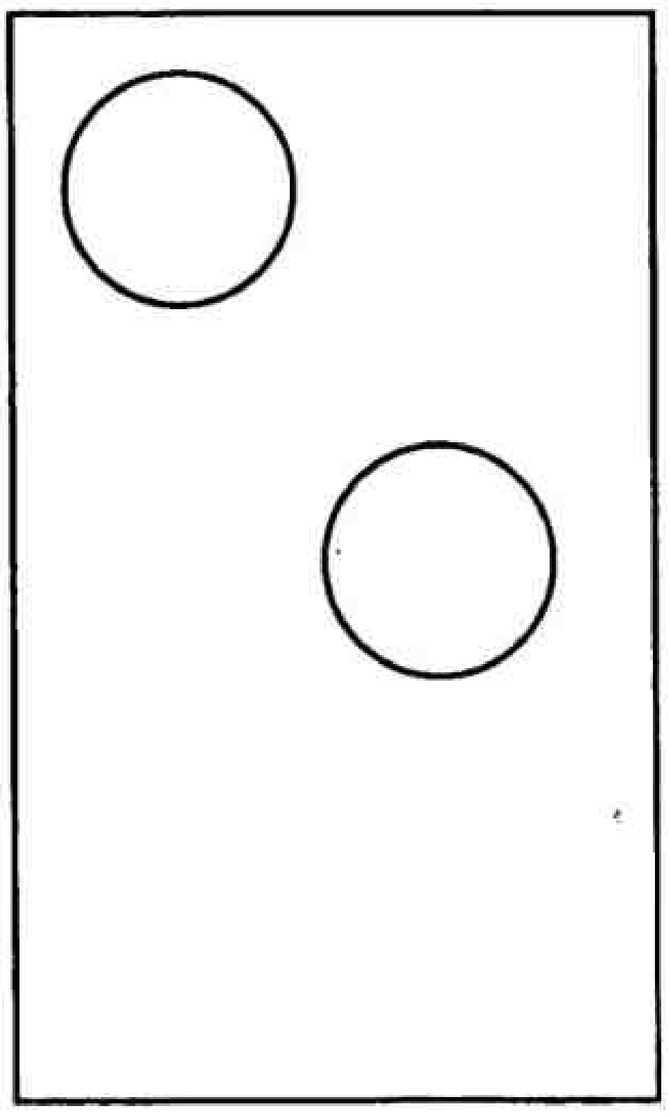

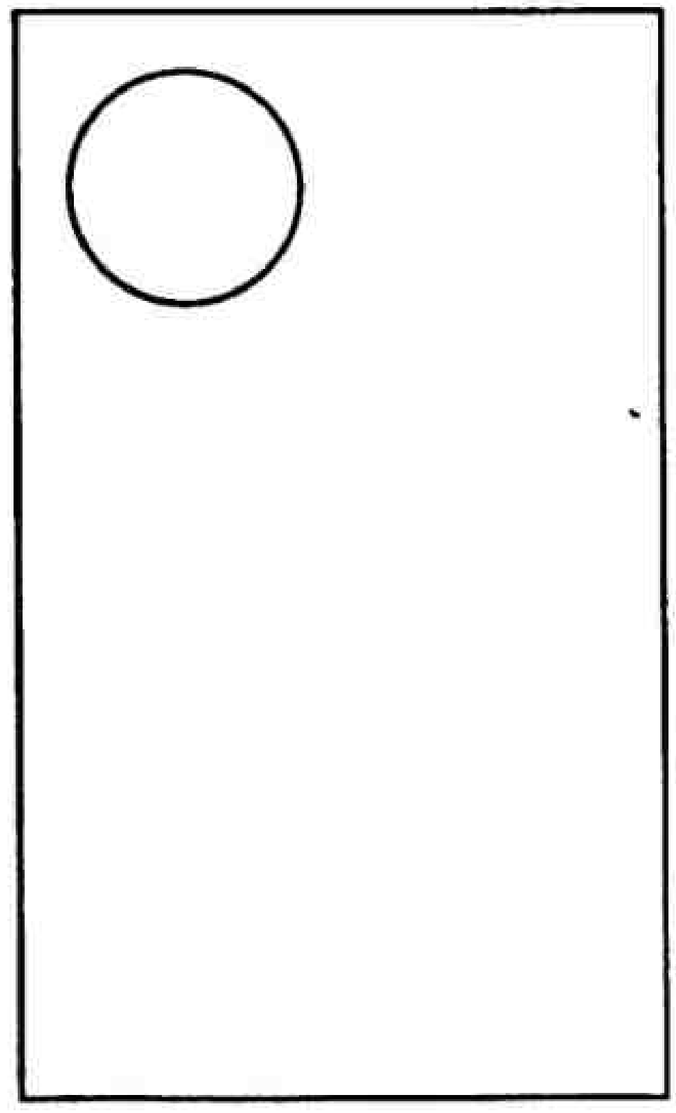

Буратино должен был нарисовать в каждом прямоугольнике три круга, но он ошибся. Помоги ему выполнить задание правильно. Сколько кругов ты нарисовал в прямоугольнике справа? Слева?

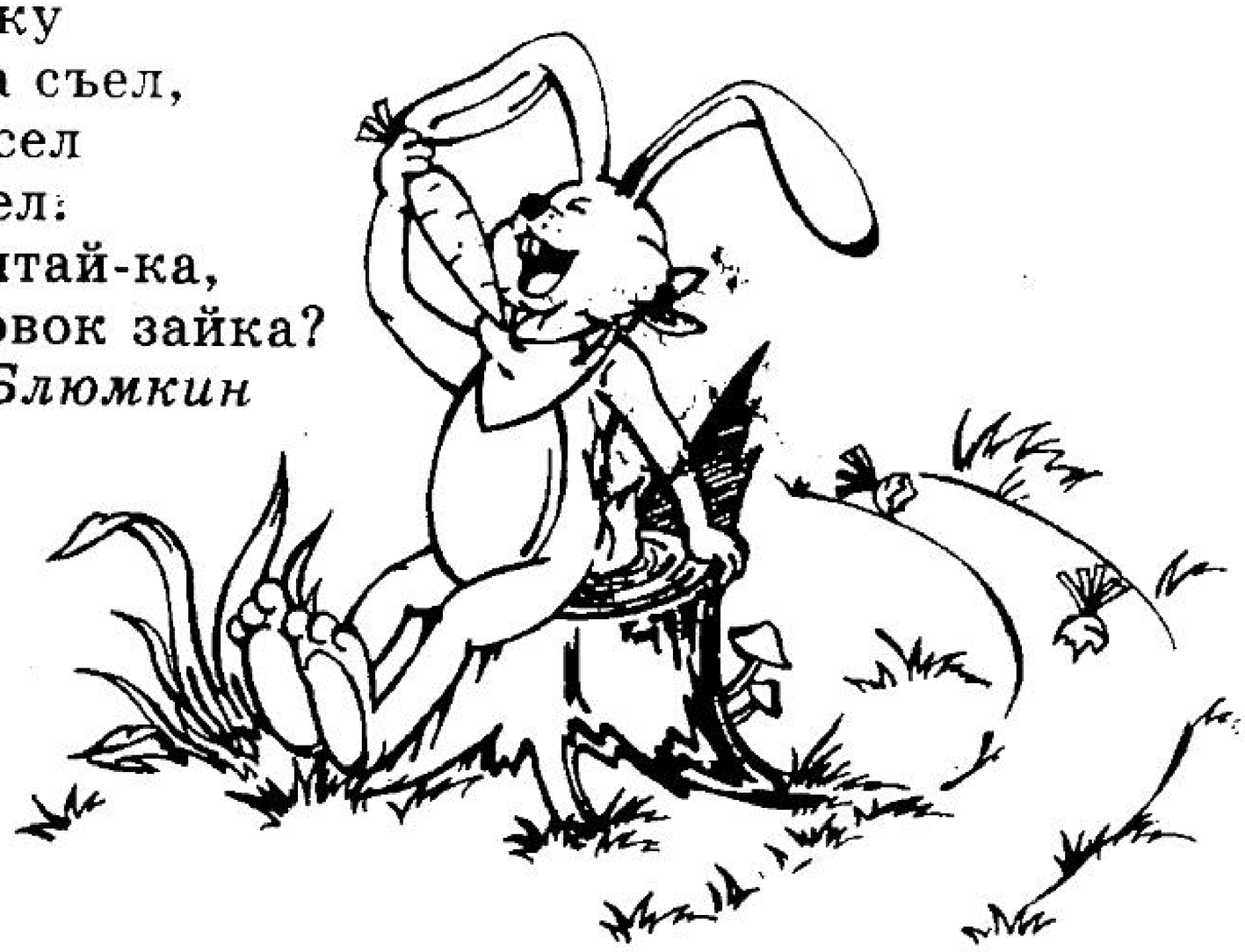

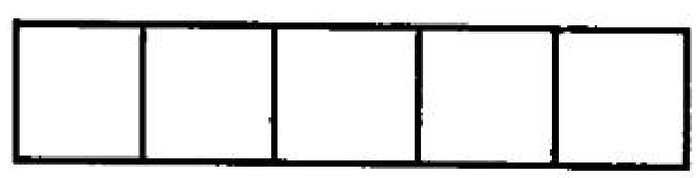

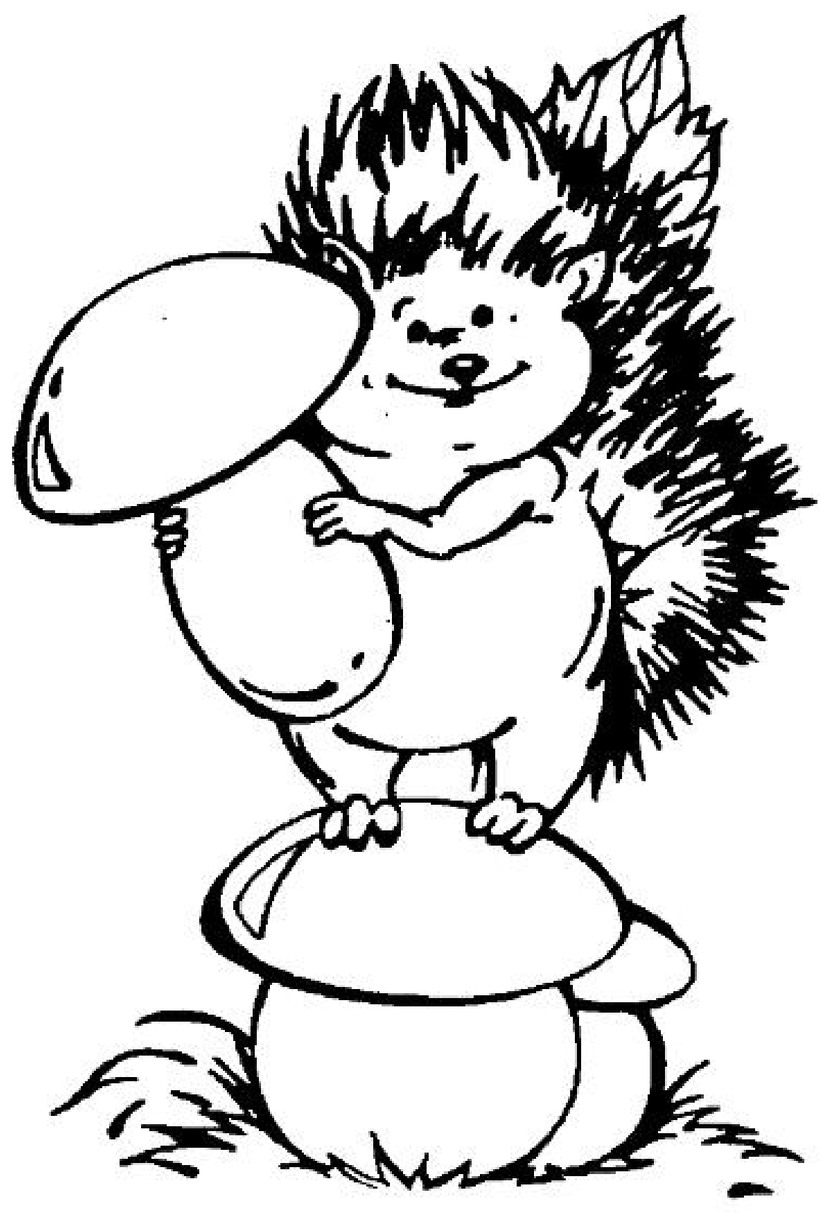

Отгадай загадки. Напиши решение каждой загадки в прямоугольнике с клетками.

По дороге на полянку
Две морковки зайка съел,
На пенёк потом он сел
И еще морковку съел:
Ну-ка, быстро сосчитай-ка,
Сколько съел морковок зайка?

И. Блюмкин

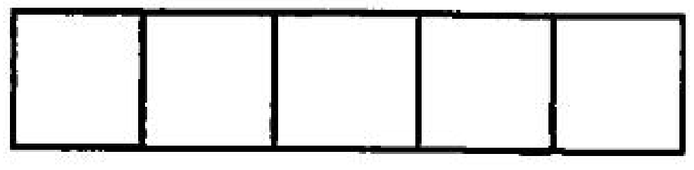

На поляне у дубка
Ёж увидел два грибка.
А подальше, у осин,
Он нашёл ещё один.

Сколько грибов нашёл ёжик?

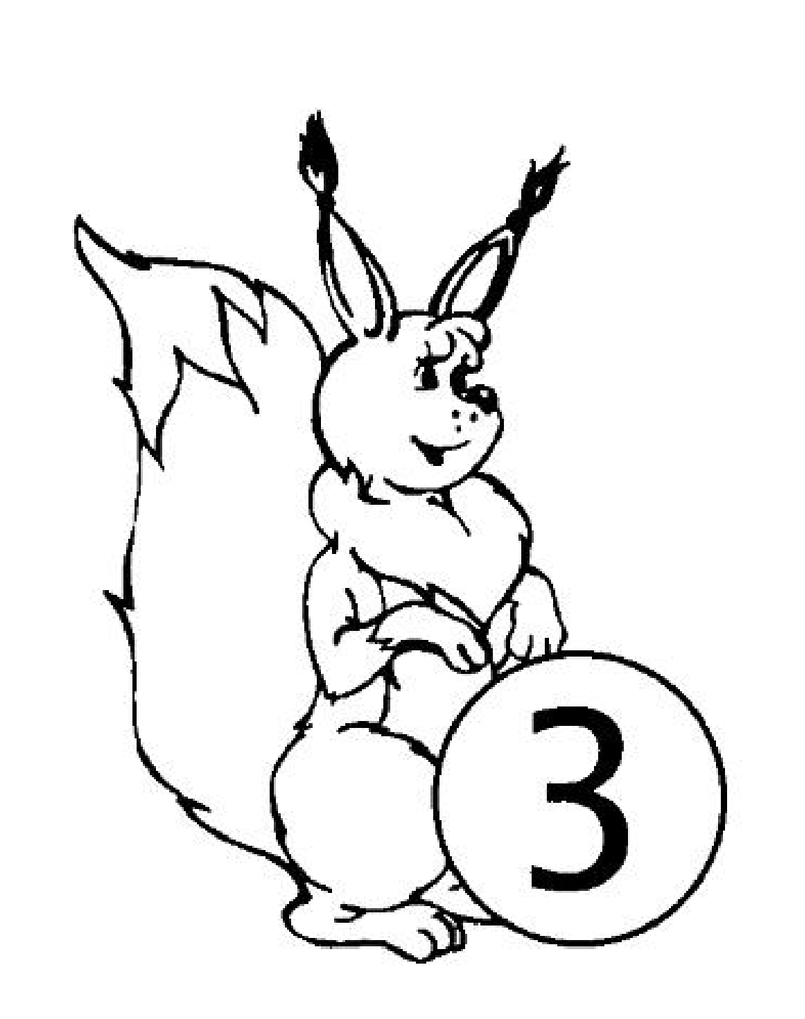

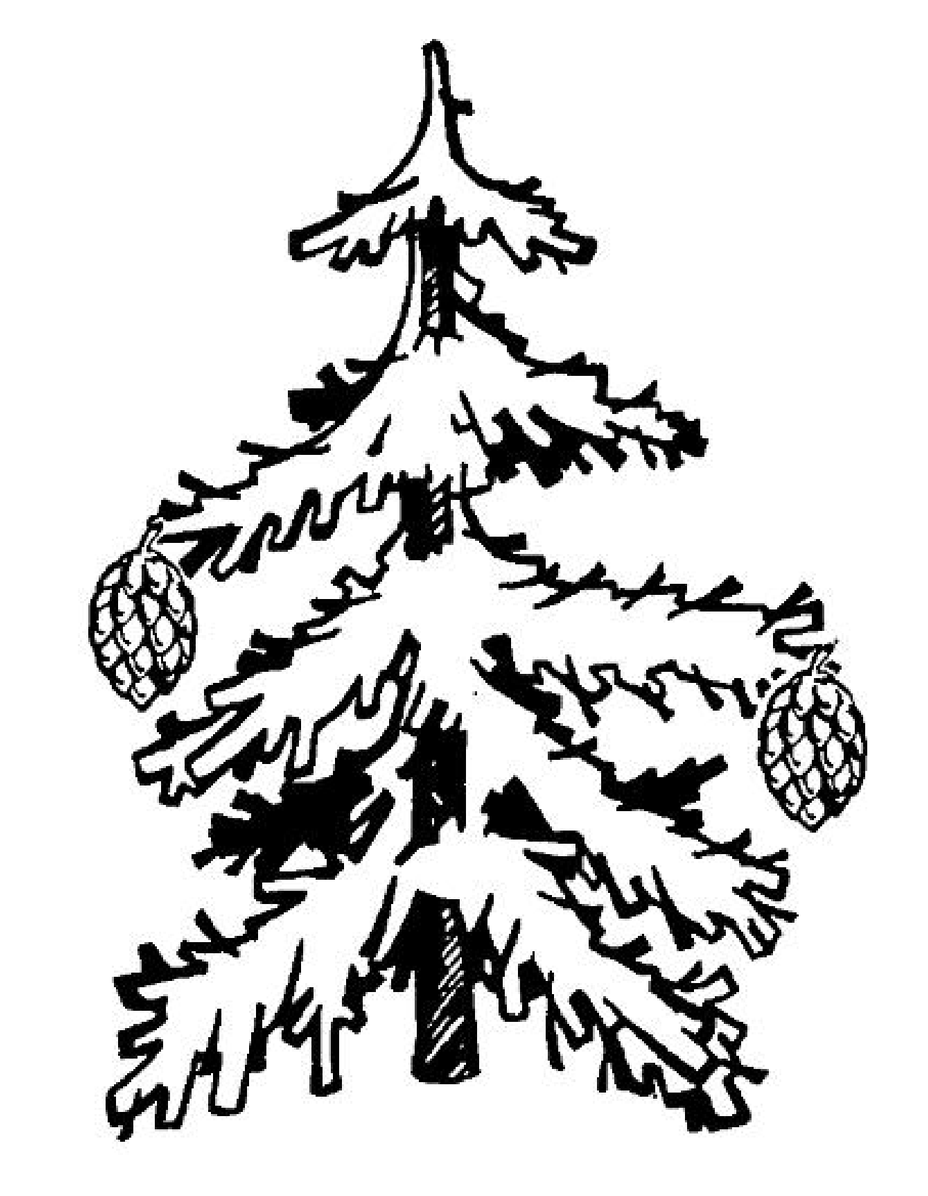

Дорисуй на ёлке шишек столько, чтобы их количество соответствовало цифре, которую держит белочка. Сколько шишек ты нарисовал и почему?

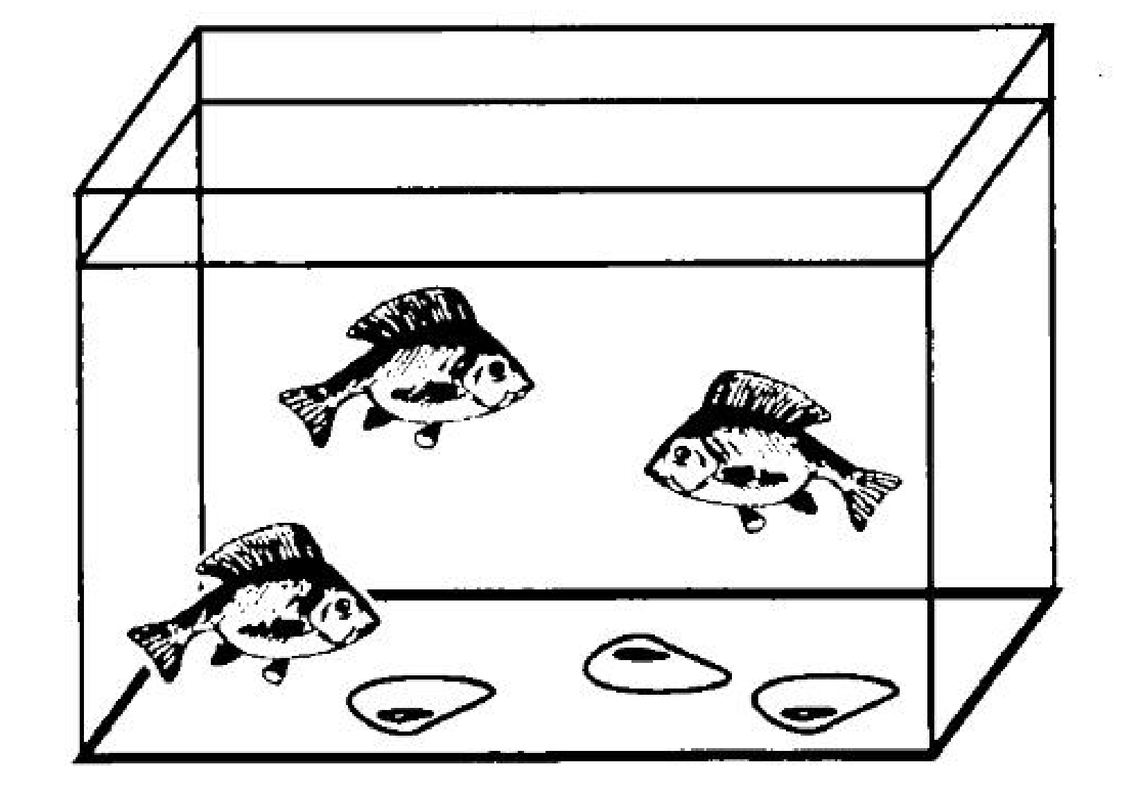

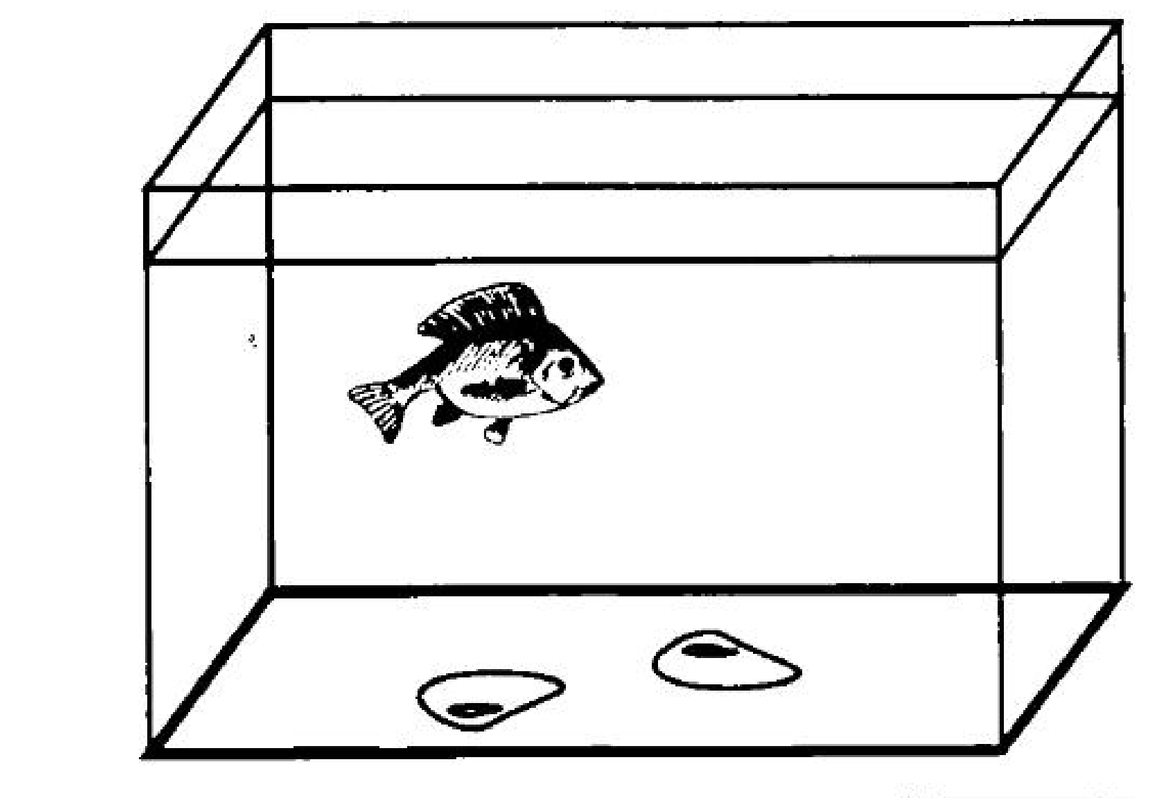

Дорисуй картинку справа так, чтобы количество рыбок слева и справа стало одинаковым. Скажи, сколько рыбок ты дорисовал?

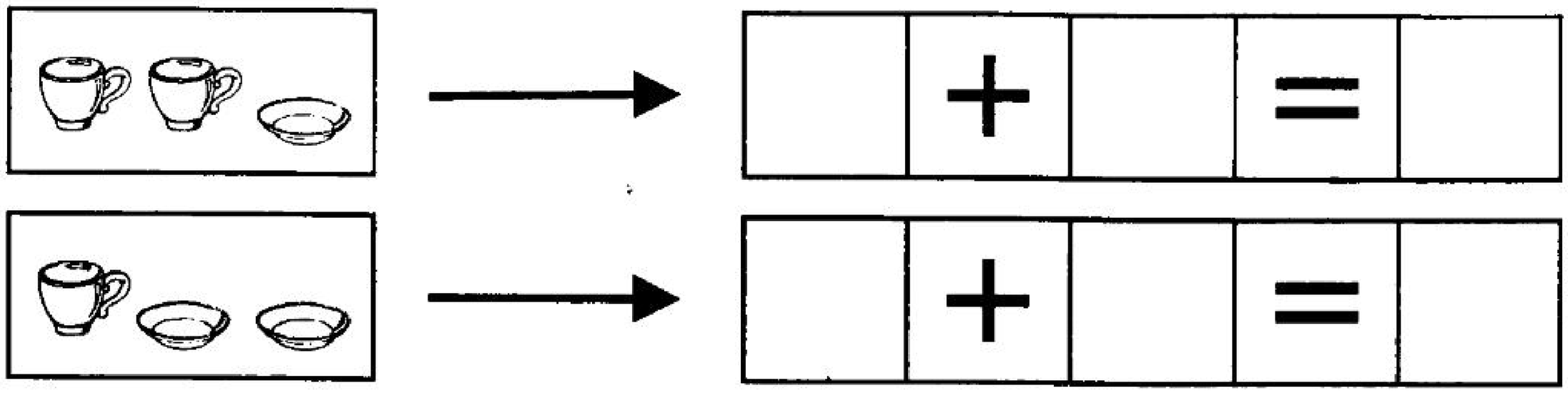

Напиши сколько кружек, блюдец в каждом прямоугольнике.
Сколько всего предметов в них?

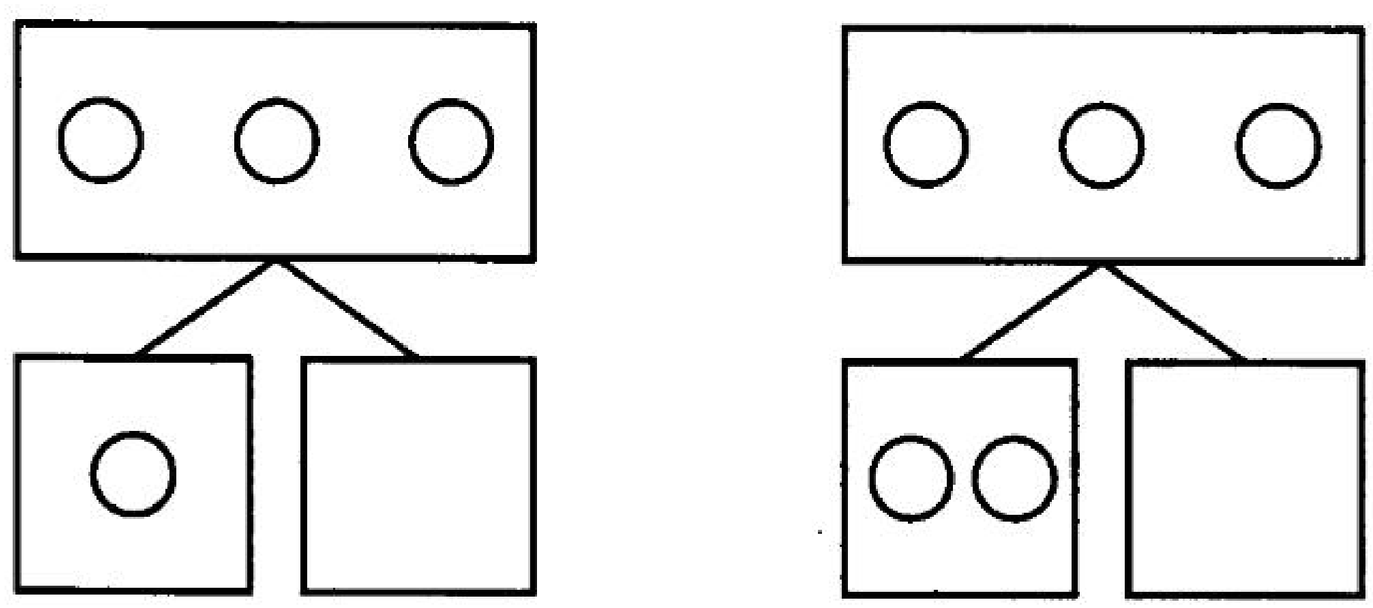

Дорисуй в квадрате внизу кружков столько, чтобы при сложении кружков в левом и правом квадрате их количество соответствовало количеству кружков в прямоугольнике.
Сколько кружков ты нарисовал в квадрате под прямоугольником справа, слева?

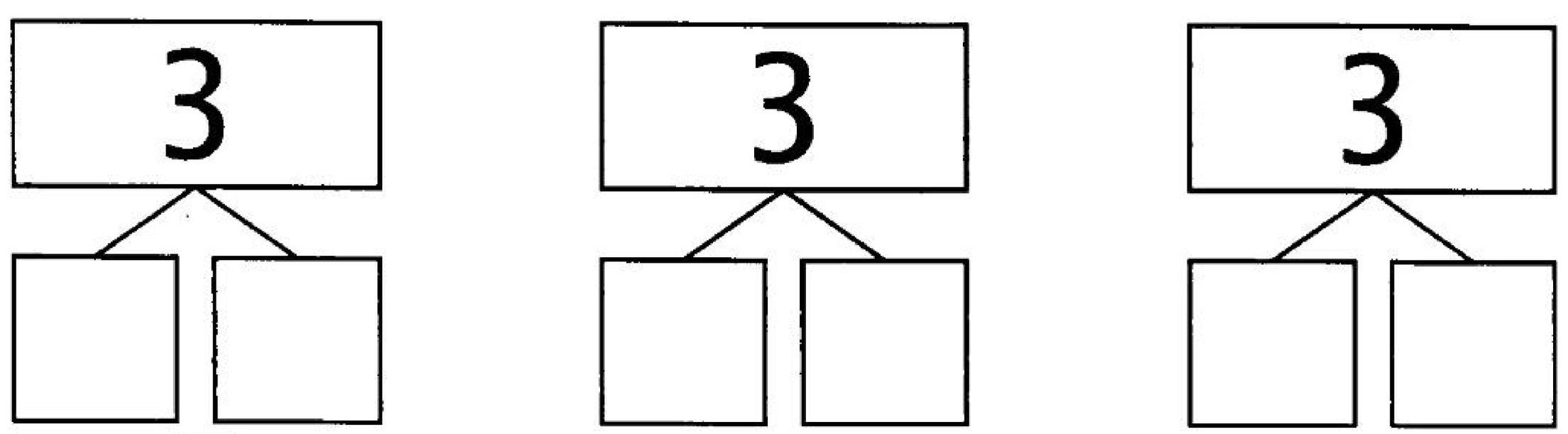

Напиши в квадратах цифры так, чтобы при их сложении получалось число три.
Какие цифры ты написал?

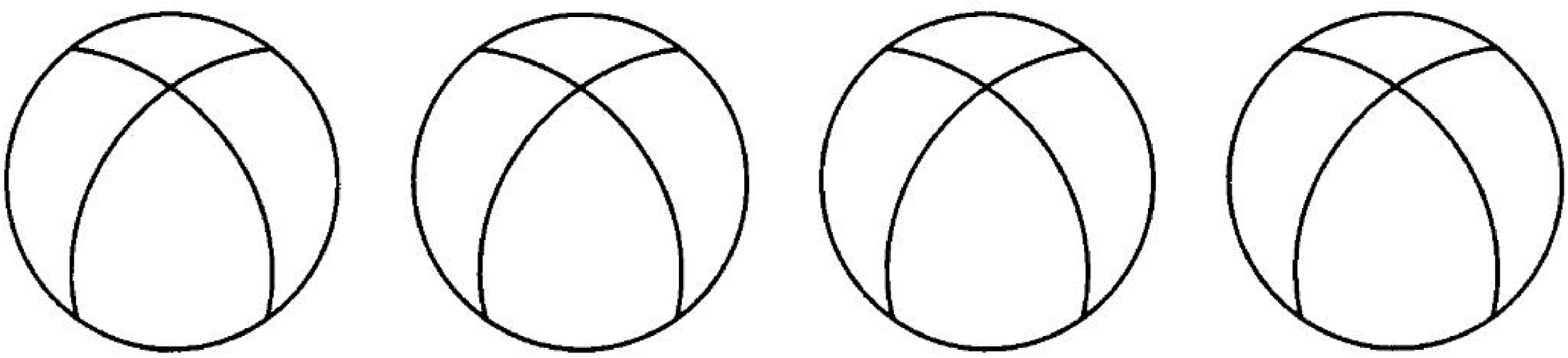

Сколько всего мячей? Раскрась один мяч зеленым карандашом, а остальные синим. Как получилось число 4?

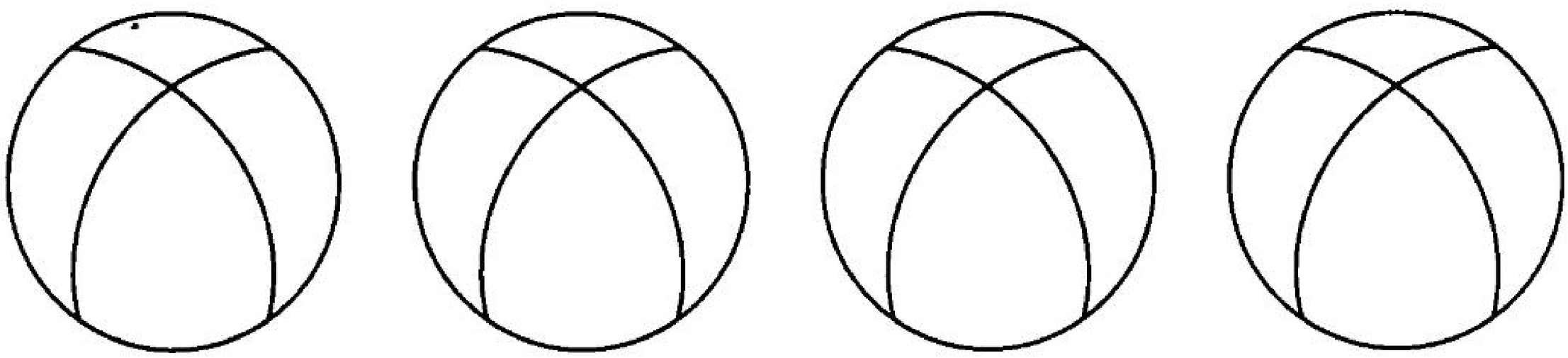

Раскрась два мяча желтым карандашом, а остальные синим. Сколько всего мячей? Как получилось число 4?

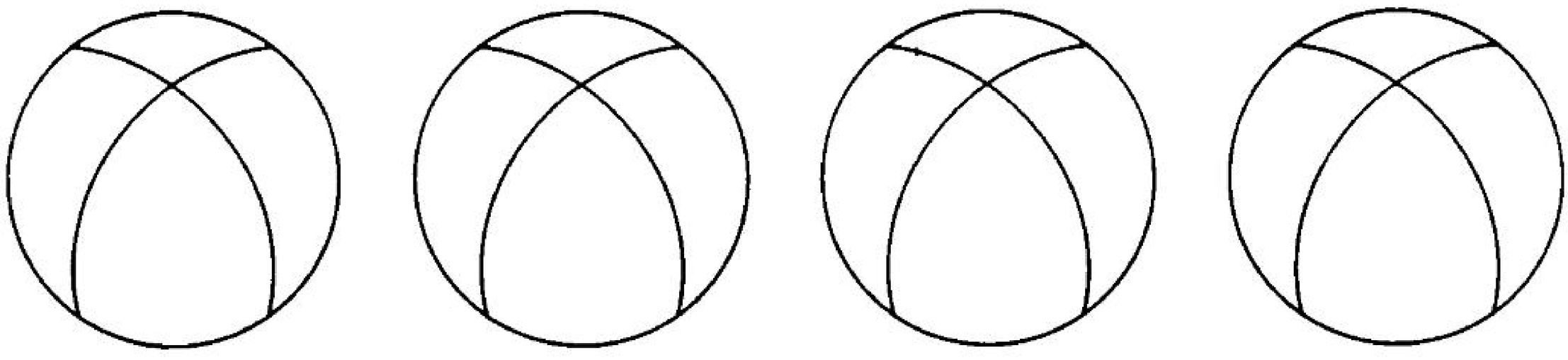

Раскрась три мяча красным карандашом, а оставшийся желтым. Как получилось число 4?

Дорисуй в тарелке справа яблок столько, чтобы их было 4 в двух тарелках.
Напиши, сколько яблок ты нарисовал и почему? *(Одно, потому что в тарелке слева три яблока.)*

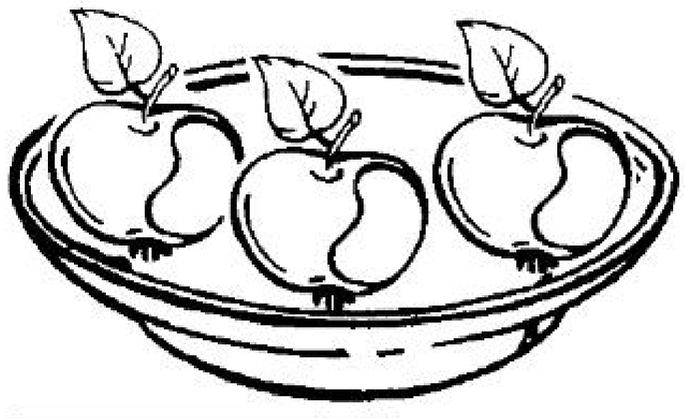

3	+		=	4

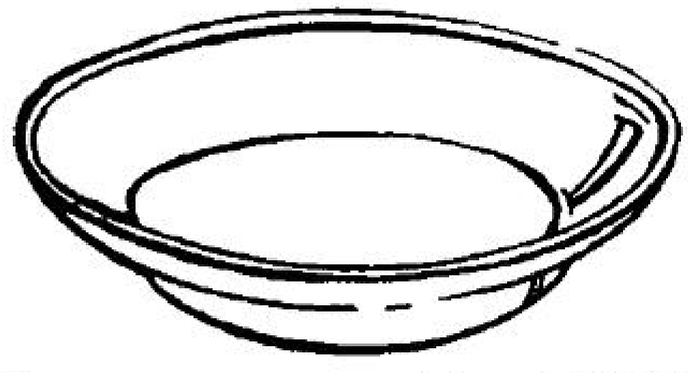

Помоги зайке дорисовать недостающие морковки. Их должно быть четыре.
Напиши, сколько морковок ты нарисовал и почему? *(Две, потому что две уже были нарисованы.)*

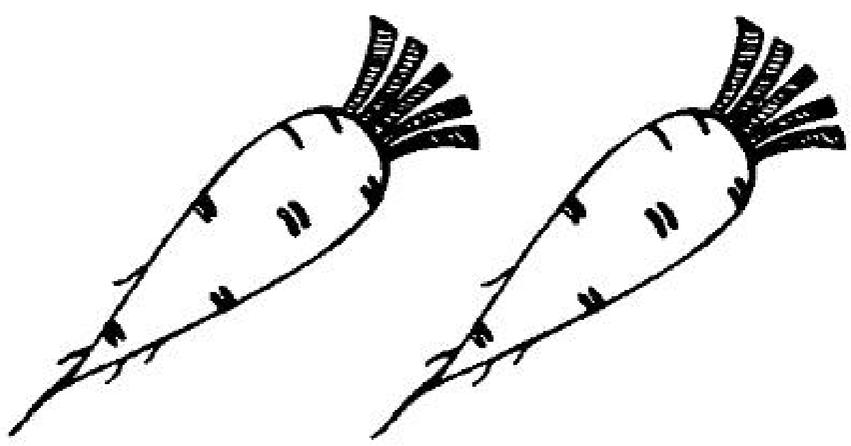

2	+		=	4

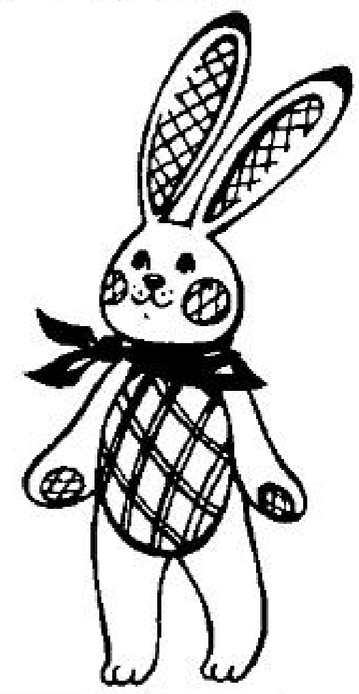

У ежа четыре ежонка, он решил каждому из них подарить гриб. Нарисуй под ёлкой столько грибов, чтобы хватило четырем ежатам. Сколько ты нарисовал грибов и почему? *(Три, потому что один под ёлкой уже есть, а у ежа четыре ежонка.)*

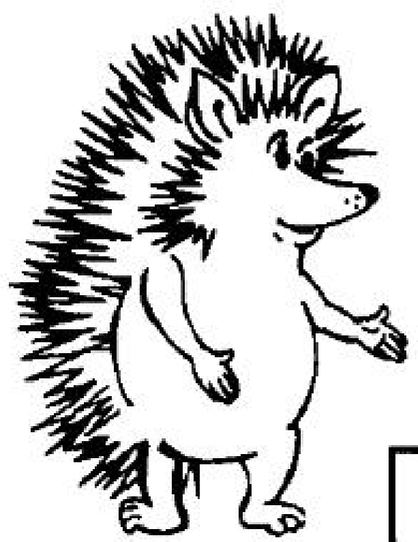

1	+		=	4

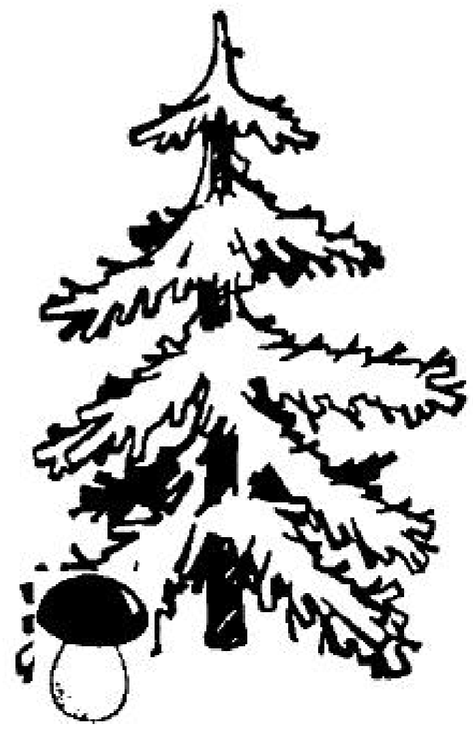

Отгадай загадки. Напиши решение каждой загадки в прямоугольнике с клетками.

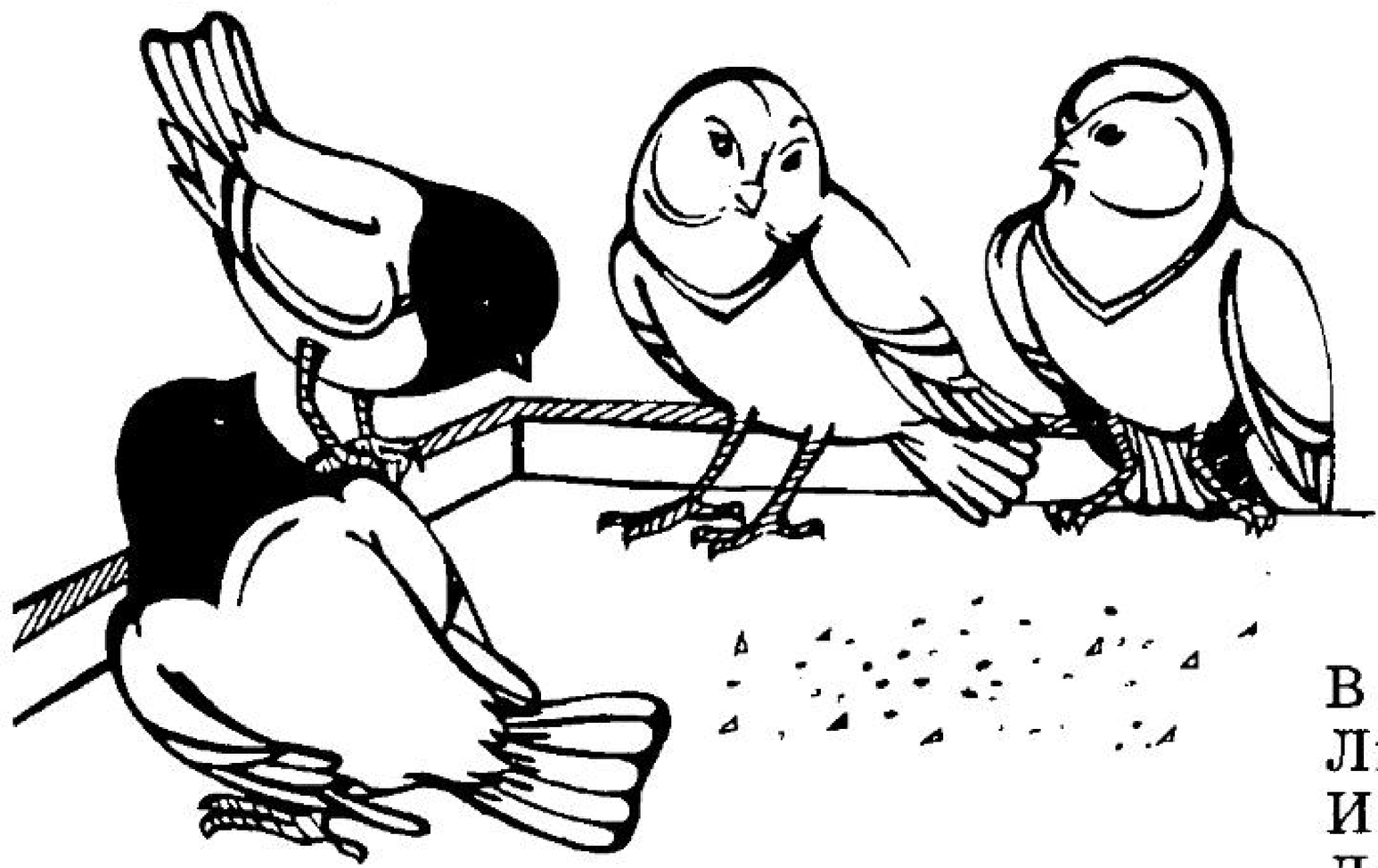

В кормушке сидели
Лишь два воробья.
И к ним прилетели
Два снегиря.
Так сколько же птиц
В кормушке сейчас?
Пусть сосчитает
Каждый из вас.

В. Волина

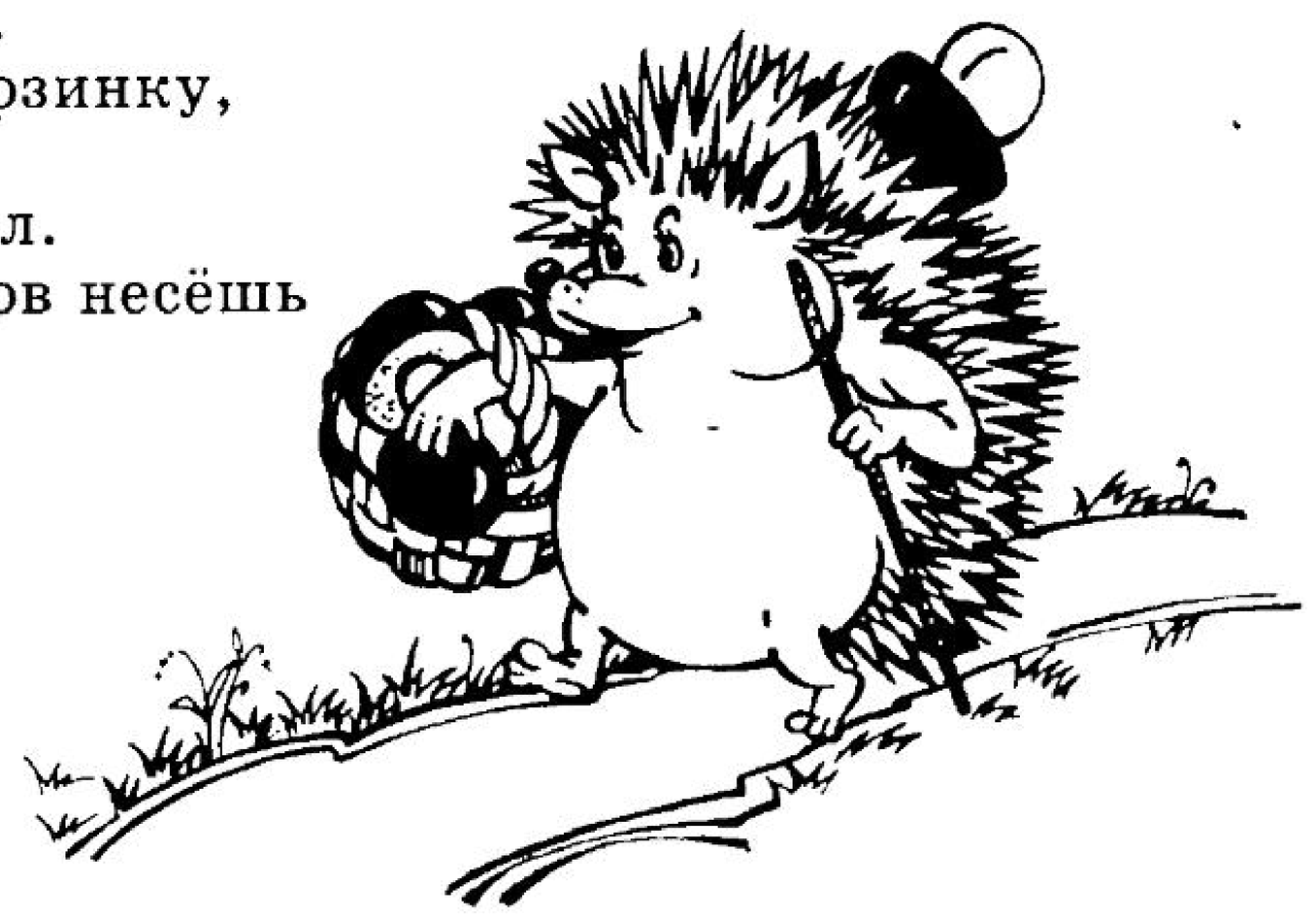

Ёжик по грибы пошёл,
Три боровика нашёл.
Положил он их в корзинку,
А потом нашёл один
И на спинку положил.
Сколько же боровиков несёшь
Ты домой ёж?

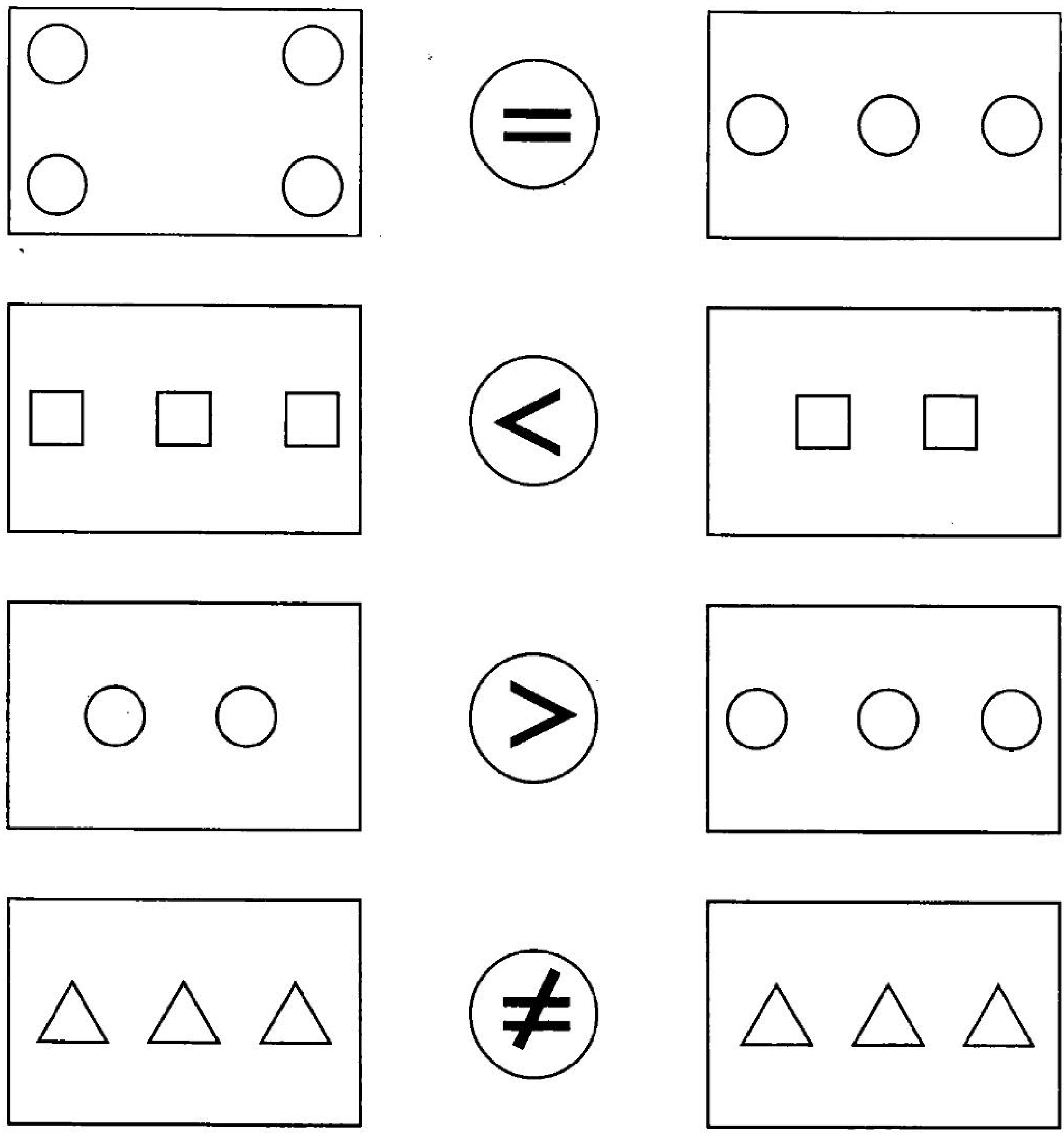

Дорисуй геометрические фигуры в прямоугольниках так, чтобы их количество соответствовало знаку между ними. Прочитай записи.

Напиши справа в прямоугольниках с клетками, сколько птичек на верхней ветке, сколько на нижней. Напиши, сколько всего птичек. Прочитай записи.

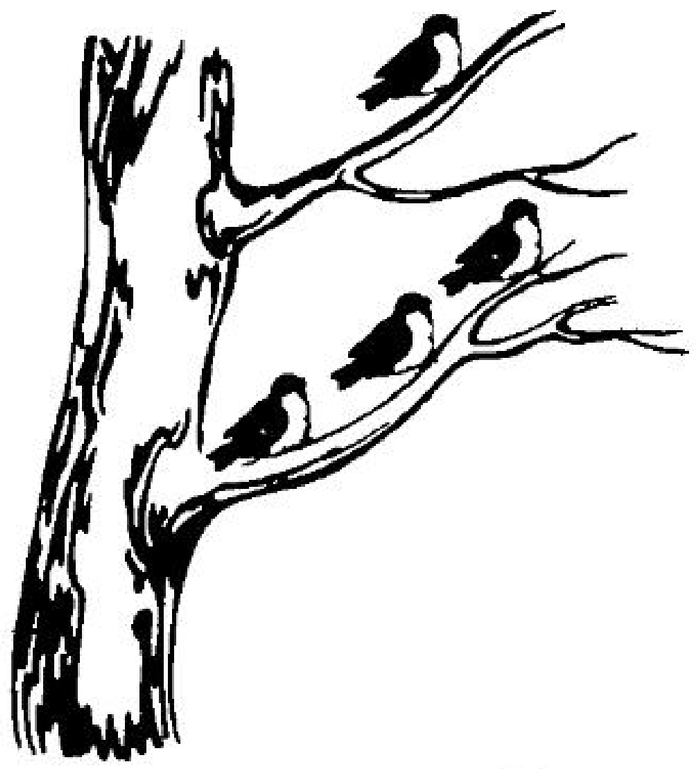

	+		=	

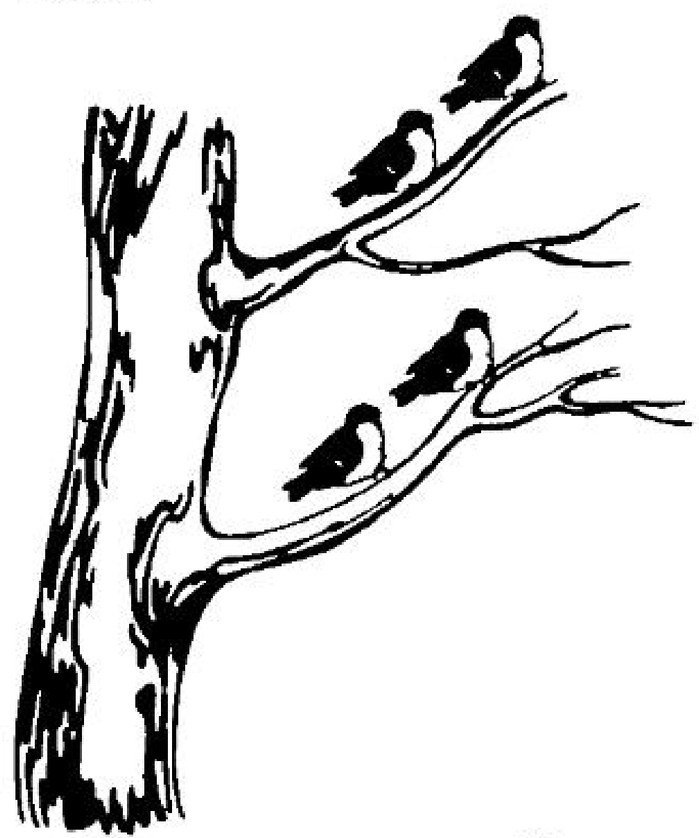

	+		=	

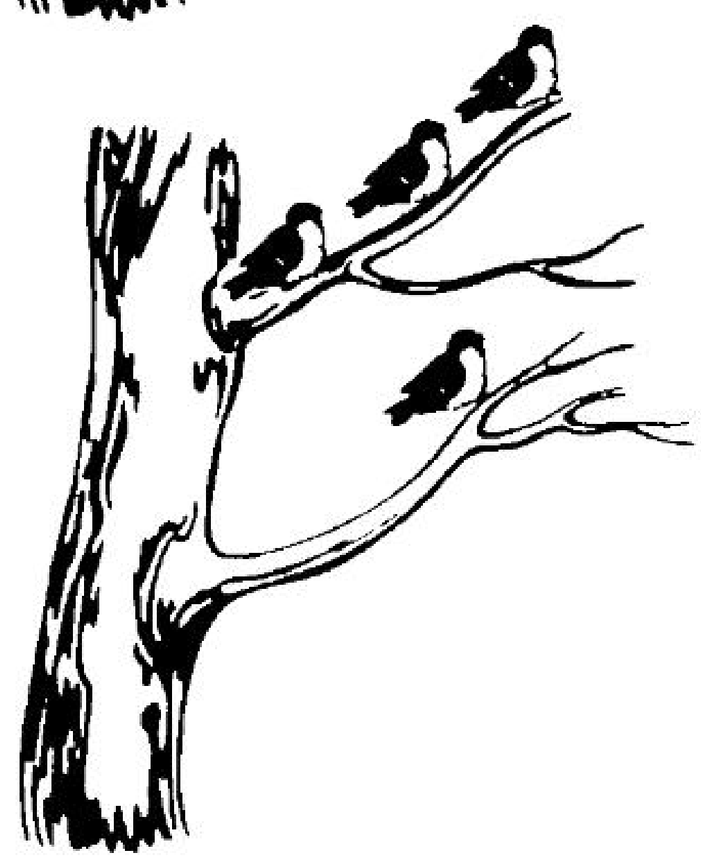

	+		=	

Закрась в каждом ряду желтым карандашом цыплят столько, сколько обозначает цифра в квадрате слева. Напиши после знака плюс, сколько белых цыплят, после знака равенства напиши, сколько всего цыплят.
Прочитай записи. Что общего в этих записях?

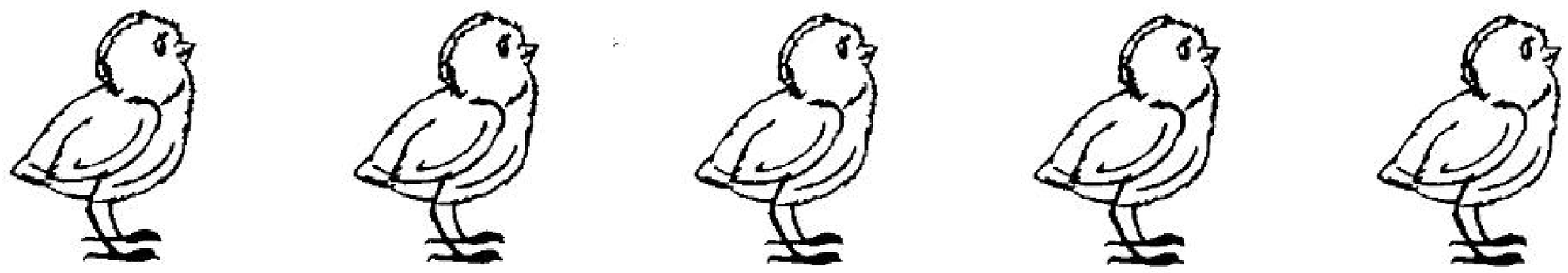

4	+		=	

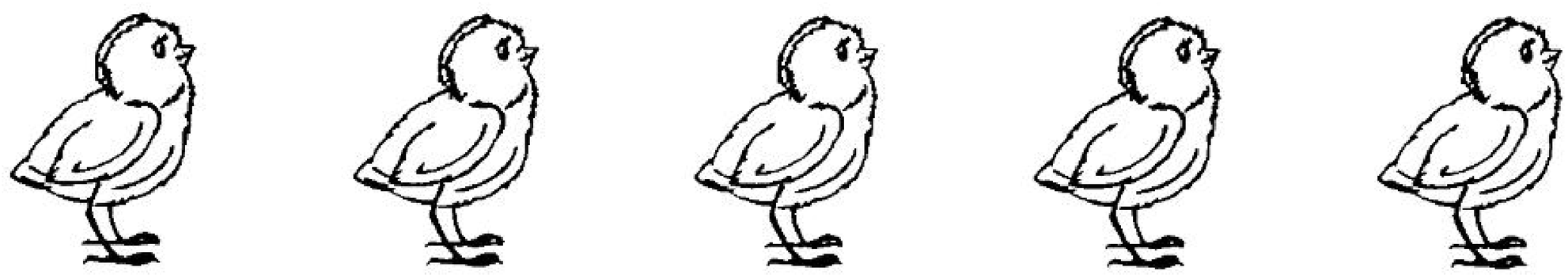

3	+		=	

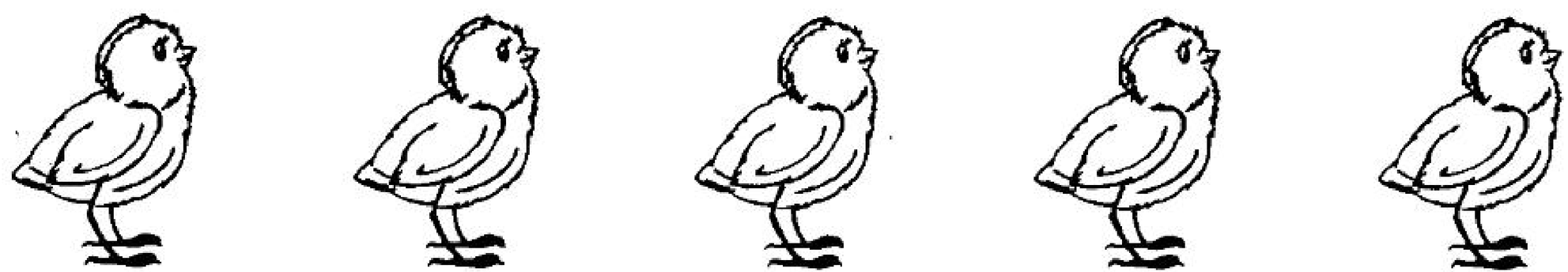

2	+		=	

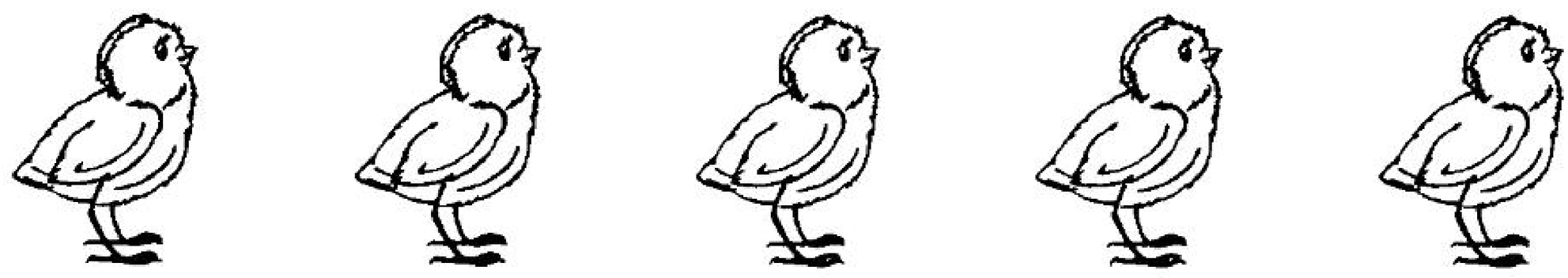

1	+		=	

Состав числа 5 из двух меньших

Дорисуй на каждой чашке столько кружков, чтобы их было по 5. Напиши, сколько ты дорисовал кружков на каждой чашке. Как получилось число 5?

3	+		=	5

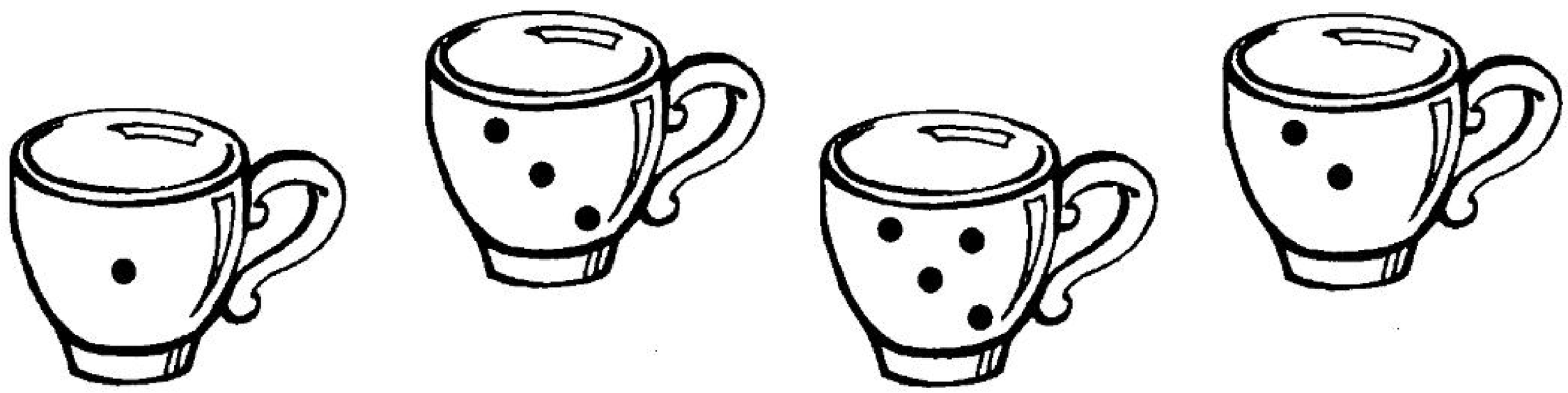

2	+		=	5

1	+		=	5

4	+		=	5

Логическая задача

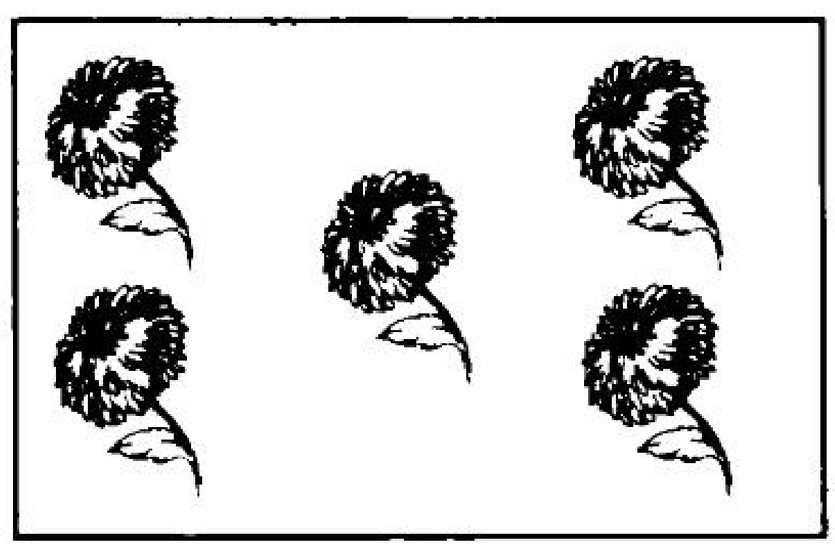

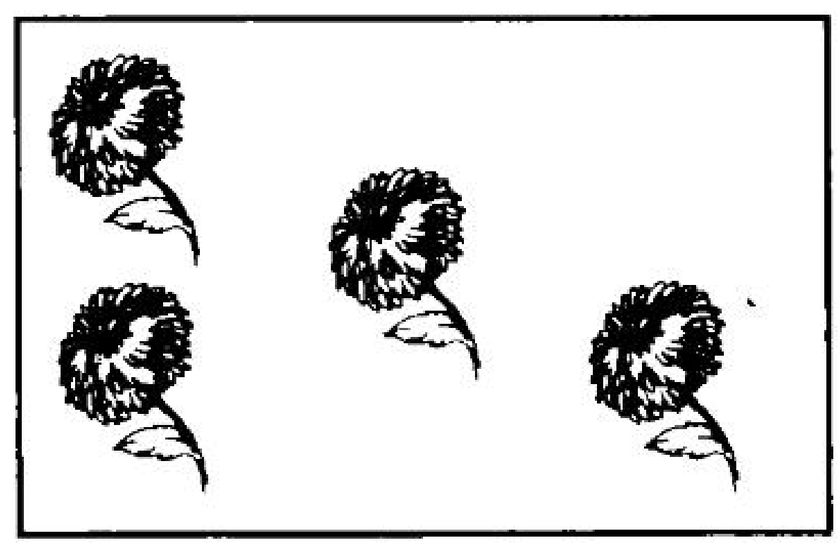

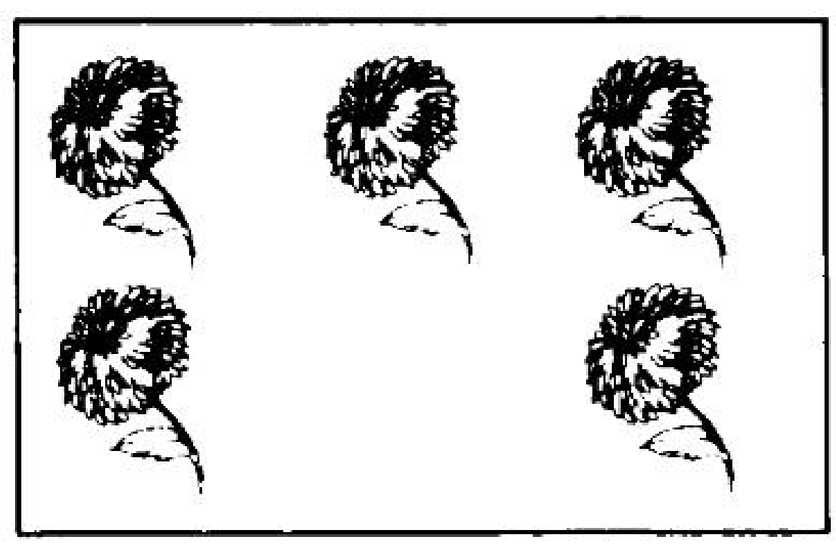

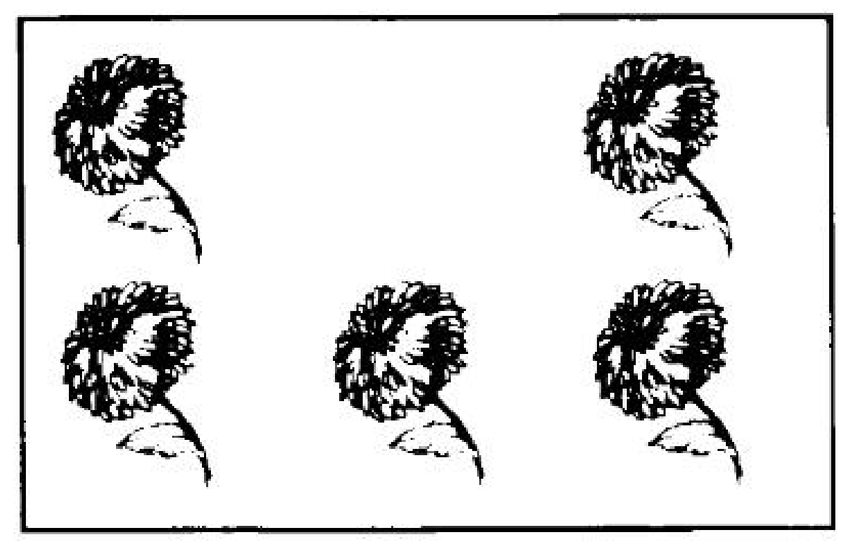

Обведи лишнюю карточку. Почему ты обвел эту карточку?
(Потому что на ней четыре цветка, а на остальных пять.)

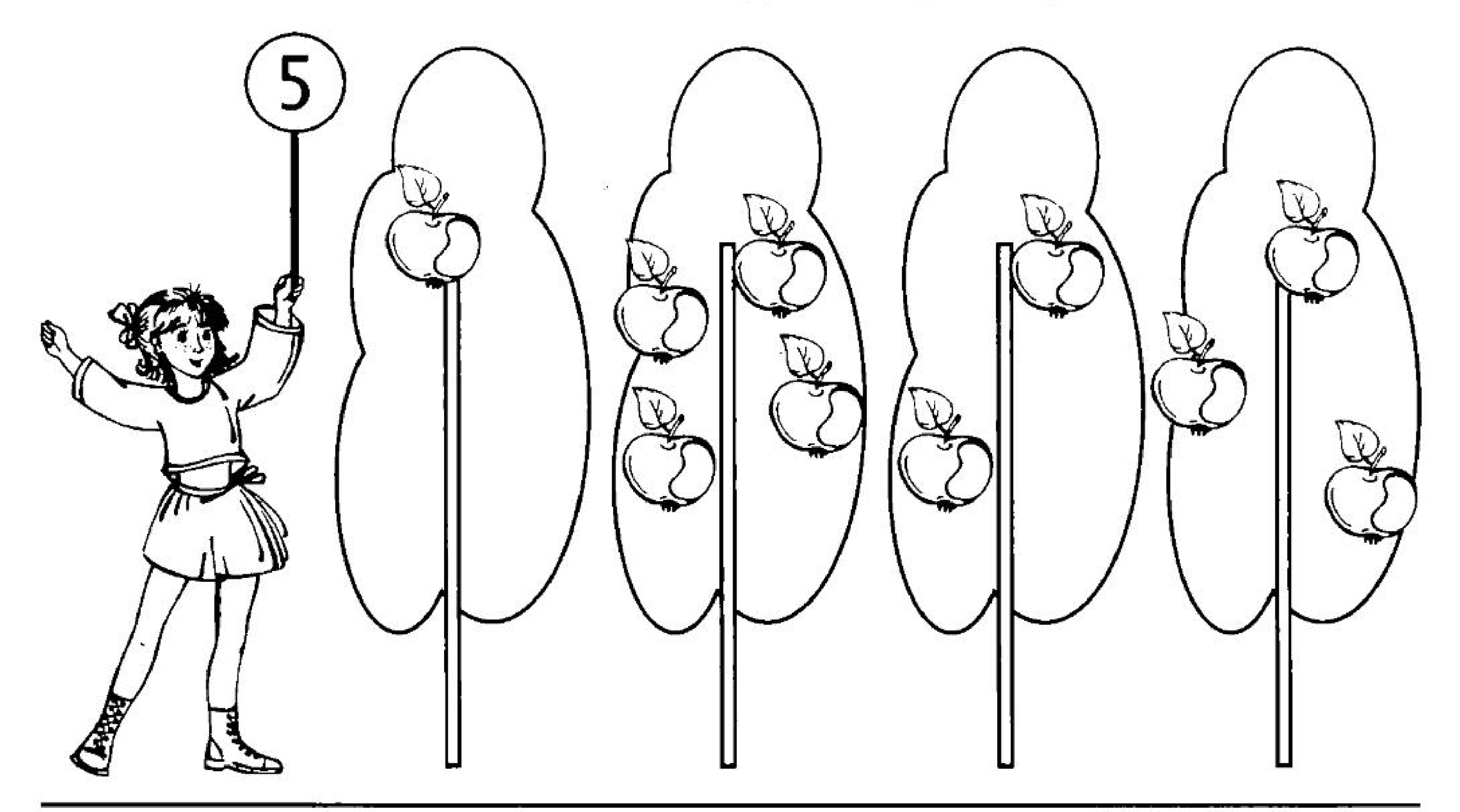

Дорисуй на каждой яблоне столько яблок, чтобы их количество соответствовало цифре, которую держит девочка.

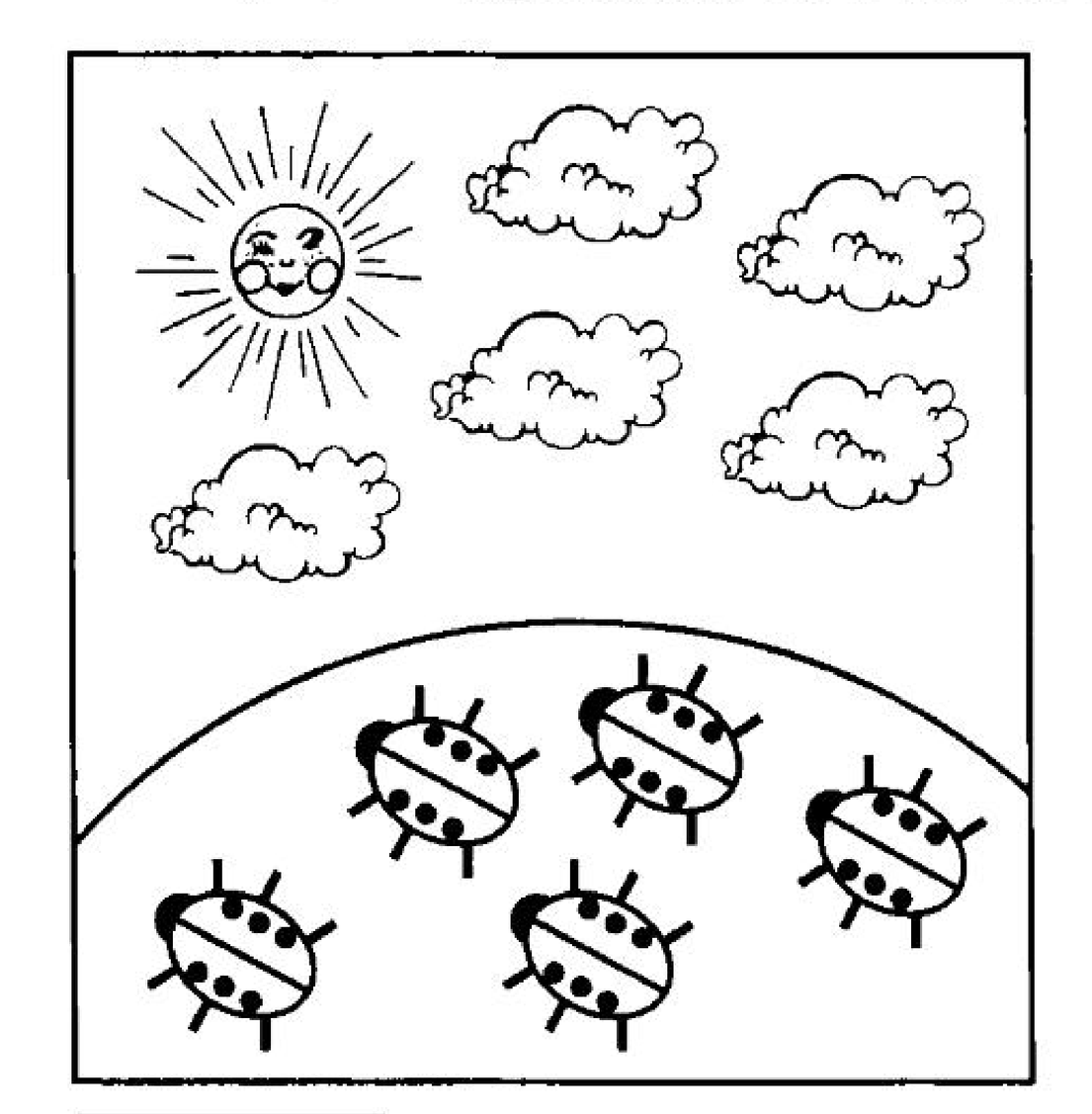

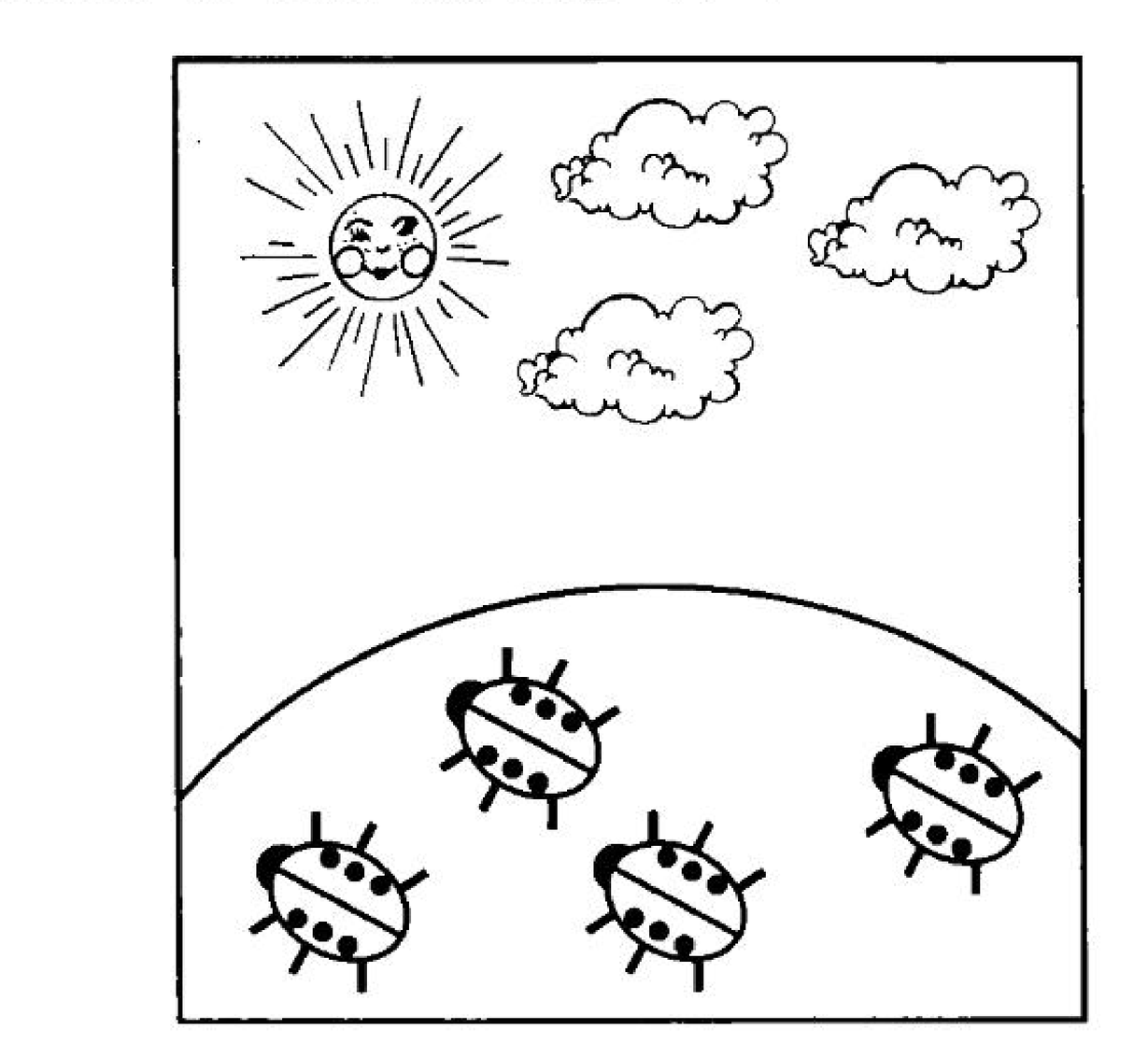

Дорисуй картинку справа так, чтобы она стала такой же, как и картинка слева. Сколько и чего ты дорисовал?

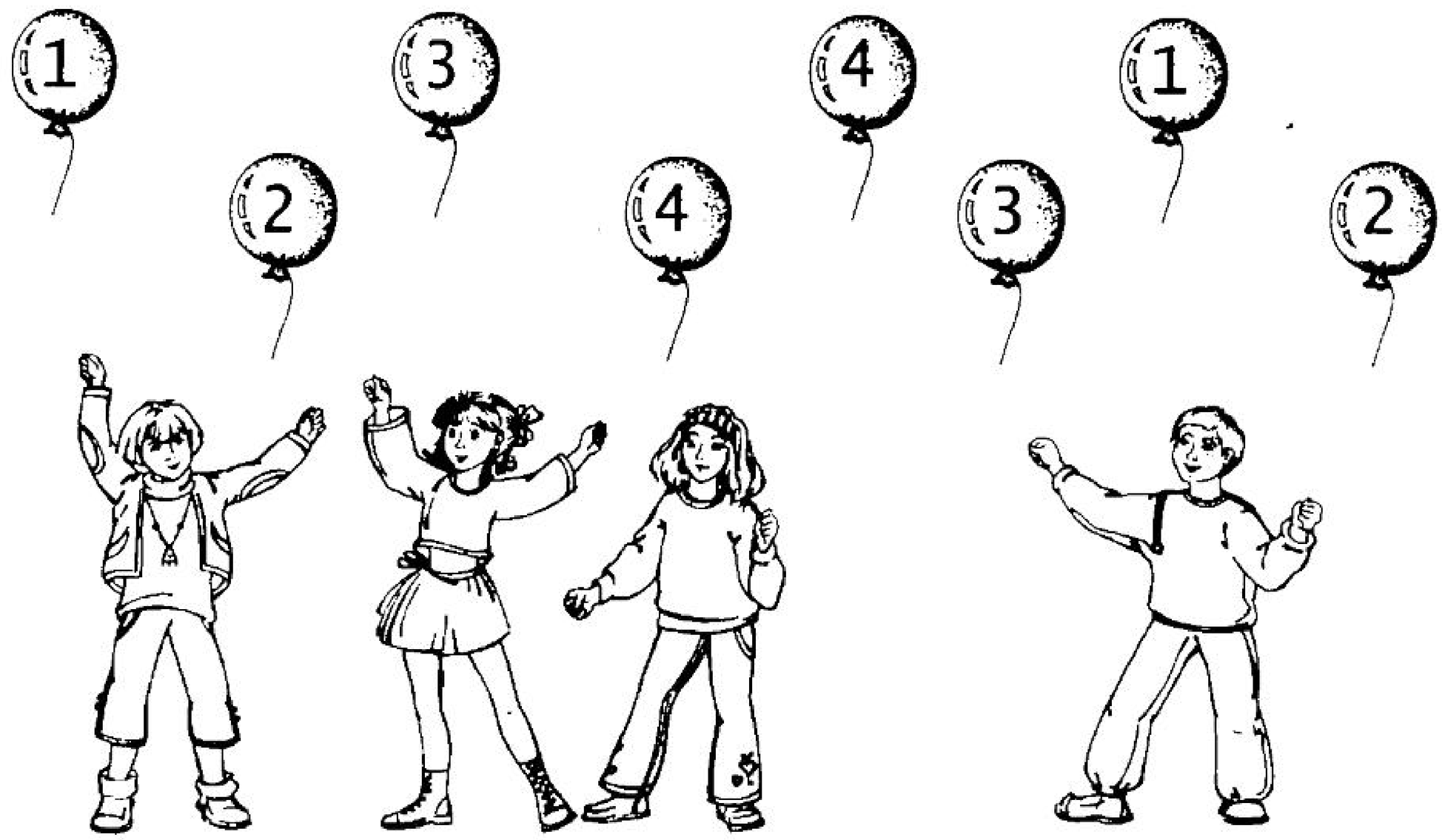

Соедини с каждым мальчиком и каждой девочкой два шарика так, чтобы при сложении цифр, которые написаны на них, получилось число 5. Назови цифры в шариках, которые ты соединил с каждым человеком.

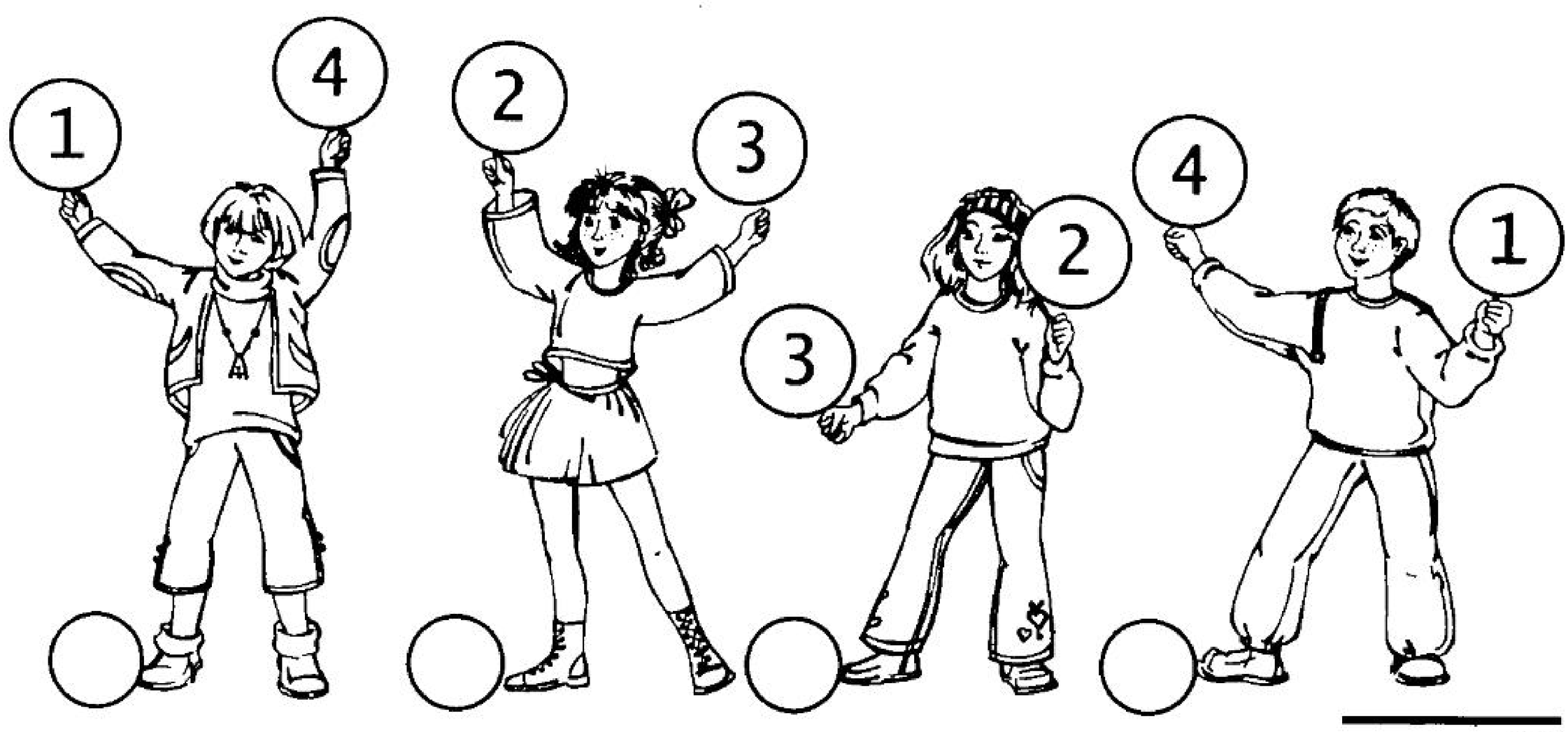

Сложи цифры в руках каждого ребенка и напиши ответ в пустом кружке. Назови цифры, которые ты написал.

Закрась в каждом ряду матрешек столько, сколько обозначает цифра слева. После знака плюс напиши, сколько матрешек ты не закрасил. После знака равенства напиши, сколько всего матрешек. Как получилось число 6?

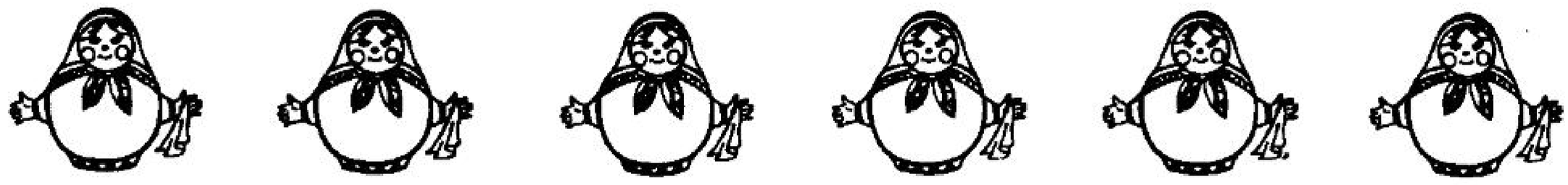

5	+		=	

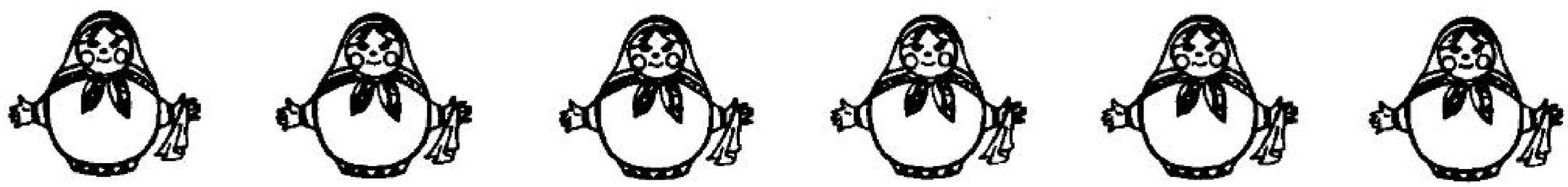

4	+		=	

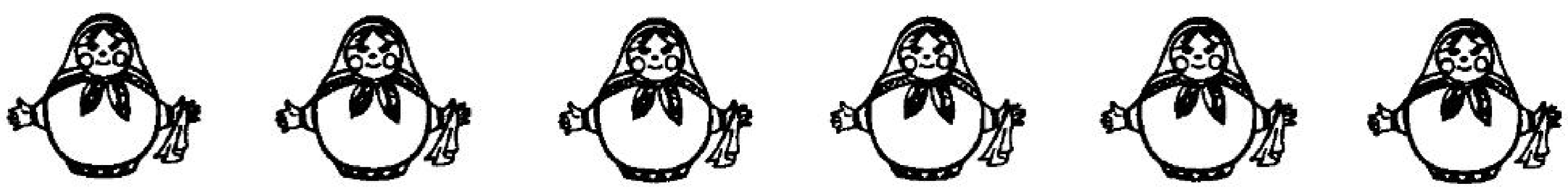

3	+		=	

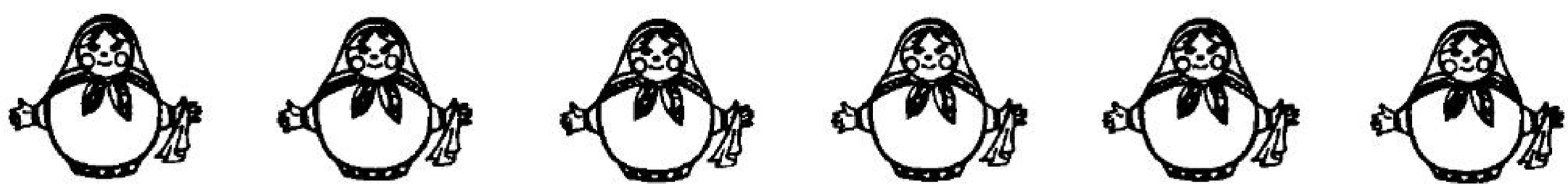

2	+		=	

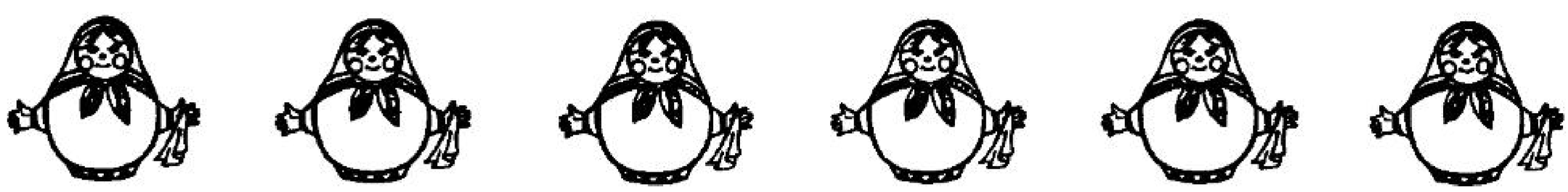

1	+		=	

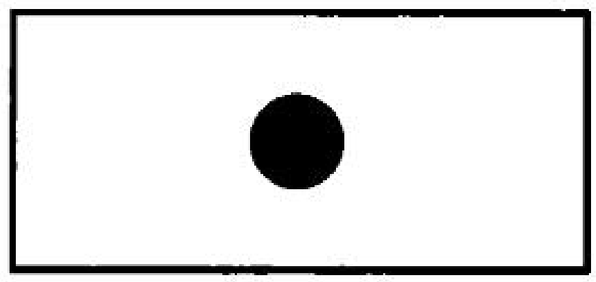

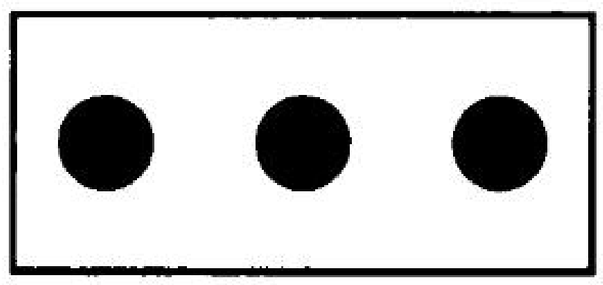

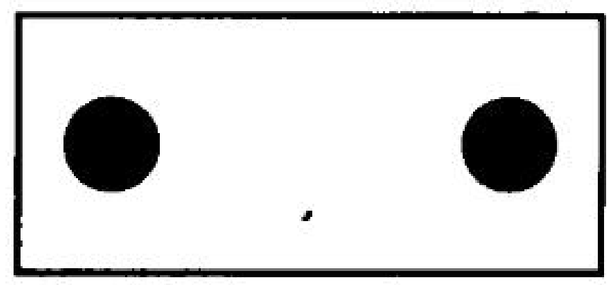

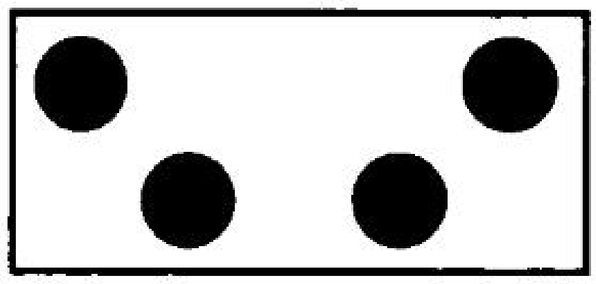

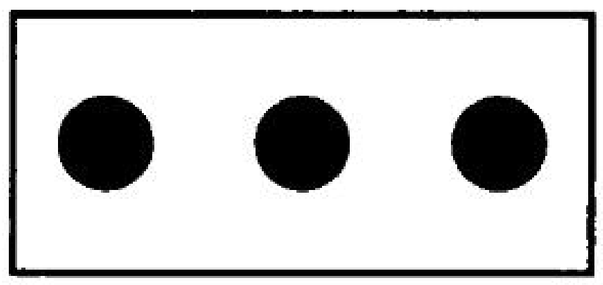

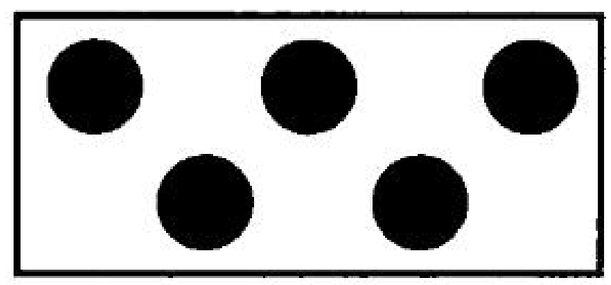

Соедини две карточки так, чтобы при сложении кружков получилось число 6. Скажи, какую карточку с какой ты соединил?

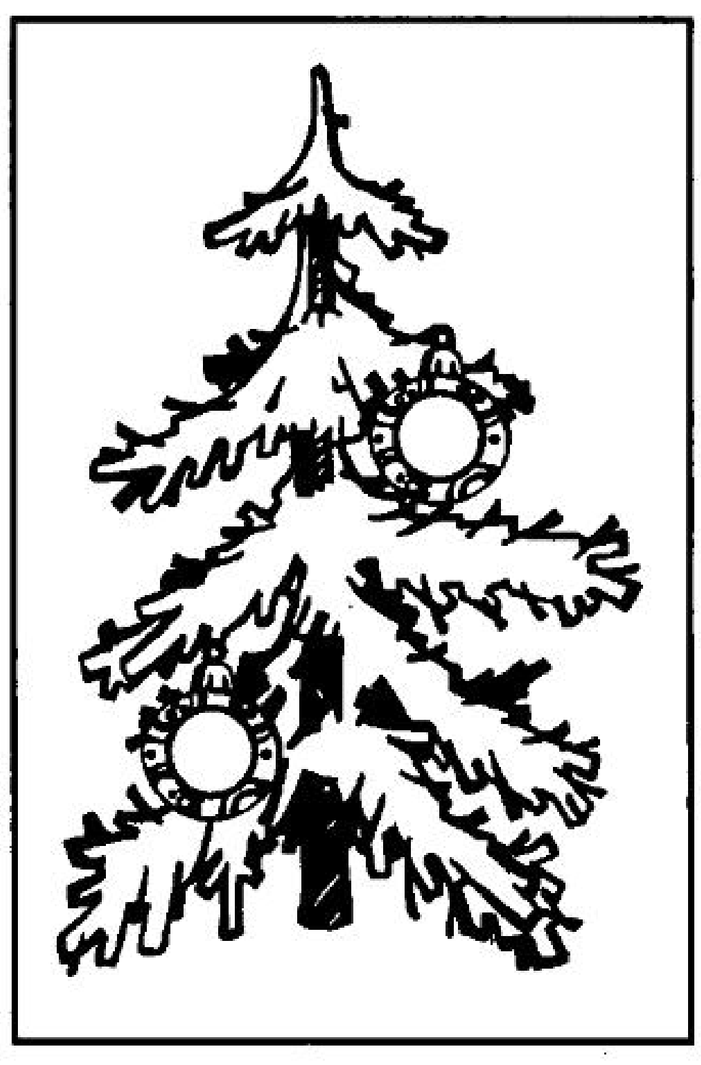

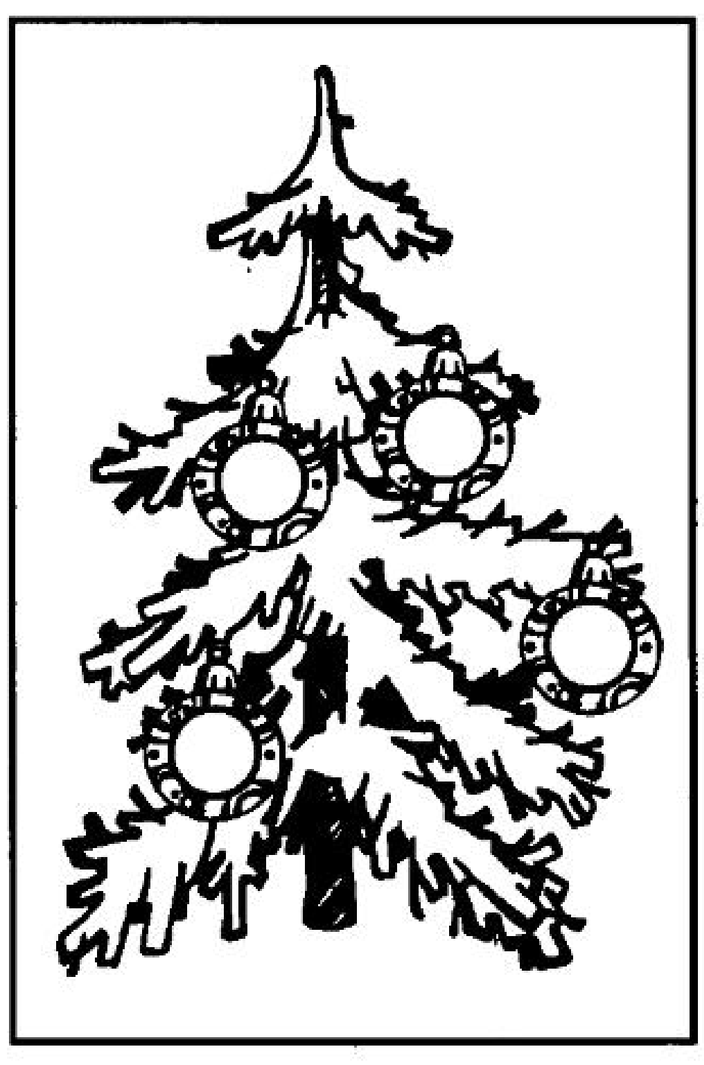

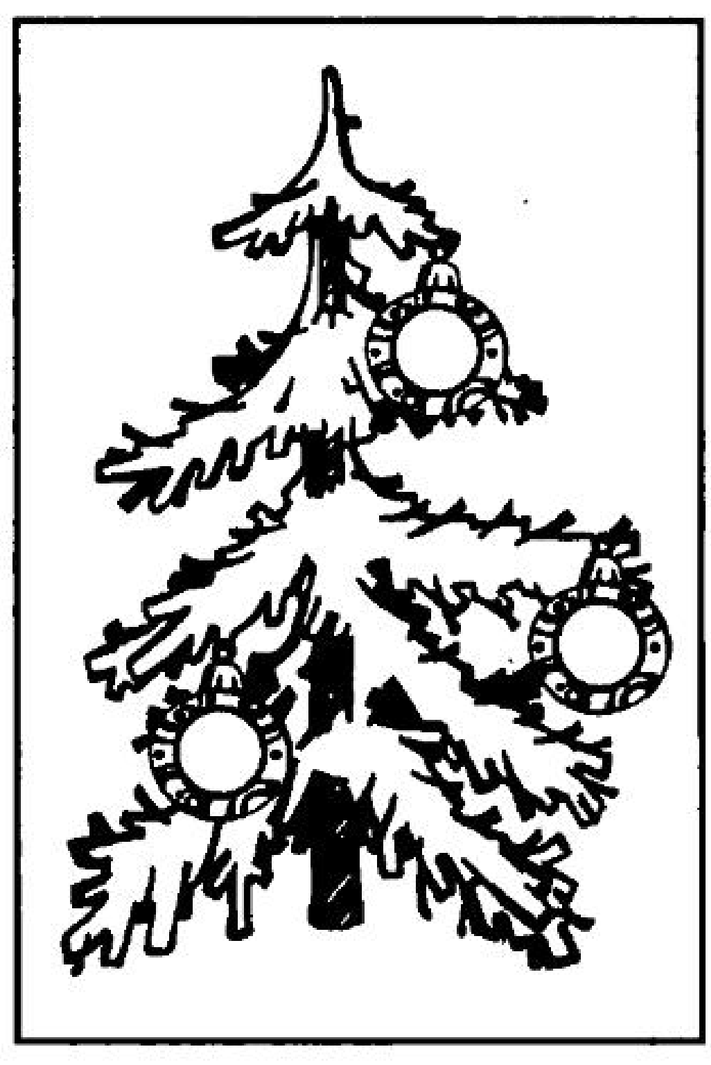

Дорисуй шарики на ёлочке так, чтобы на каждой их стало по шесть. Напиши, сколько шариков ты нарисовал. Прочитай запись.

2	+		=	6

4	+		=	6

3	+		=	6

Отгадай загадки. Напиши решение каждой загадки в прямоугольнике с клетками.

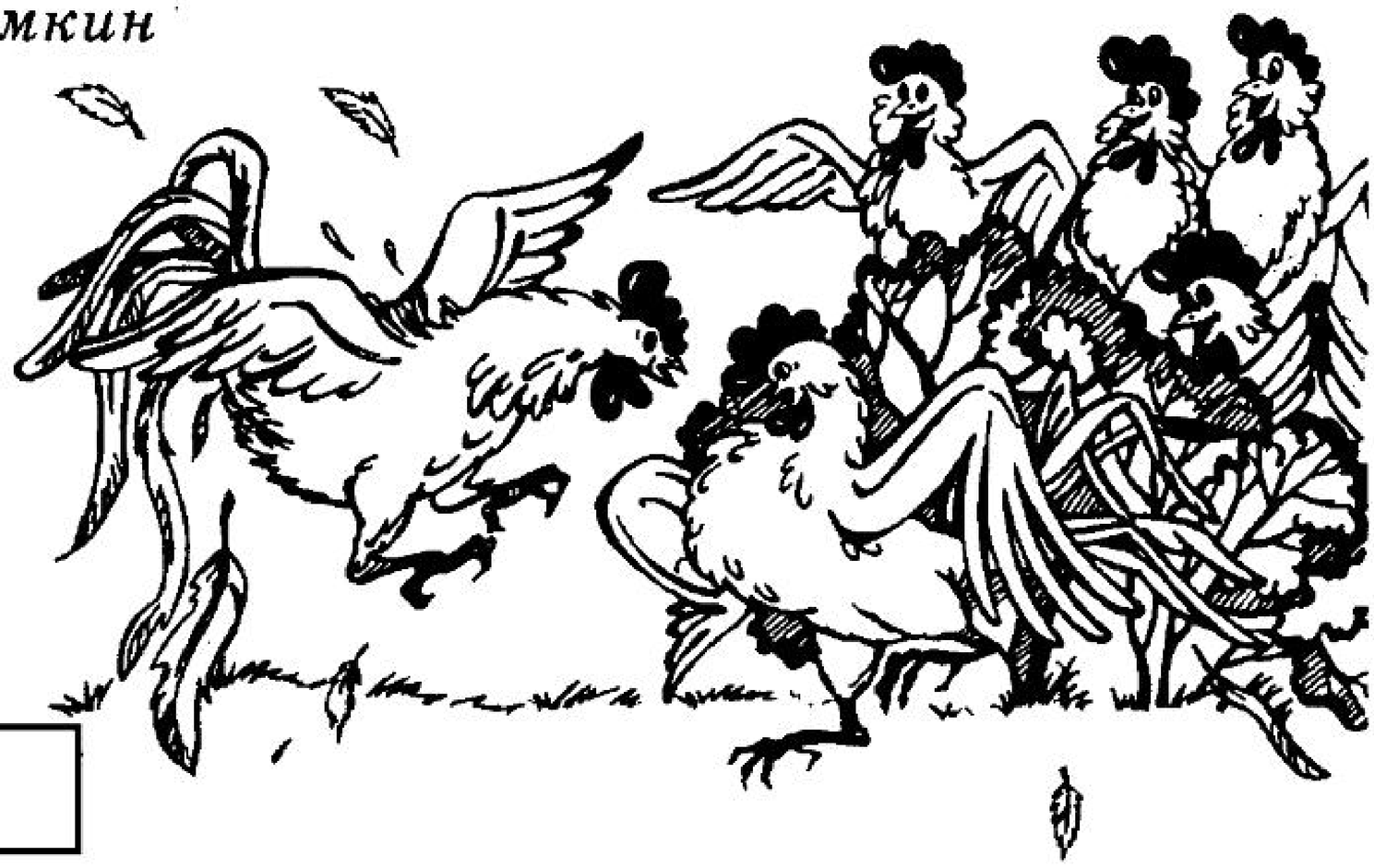

На улице два петуха
Между собой дерутся,
А ещё четыре
За кустом смеются.
У кого ответ готов,
Сколько было петухов?
И. Блюмкин

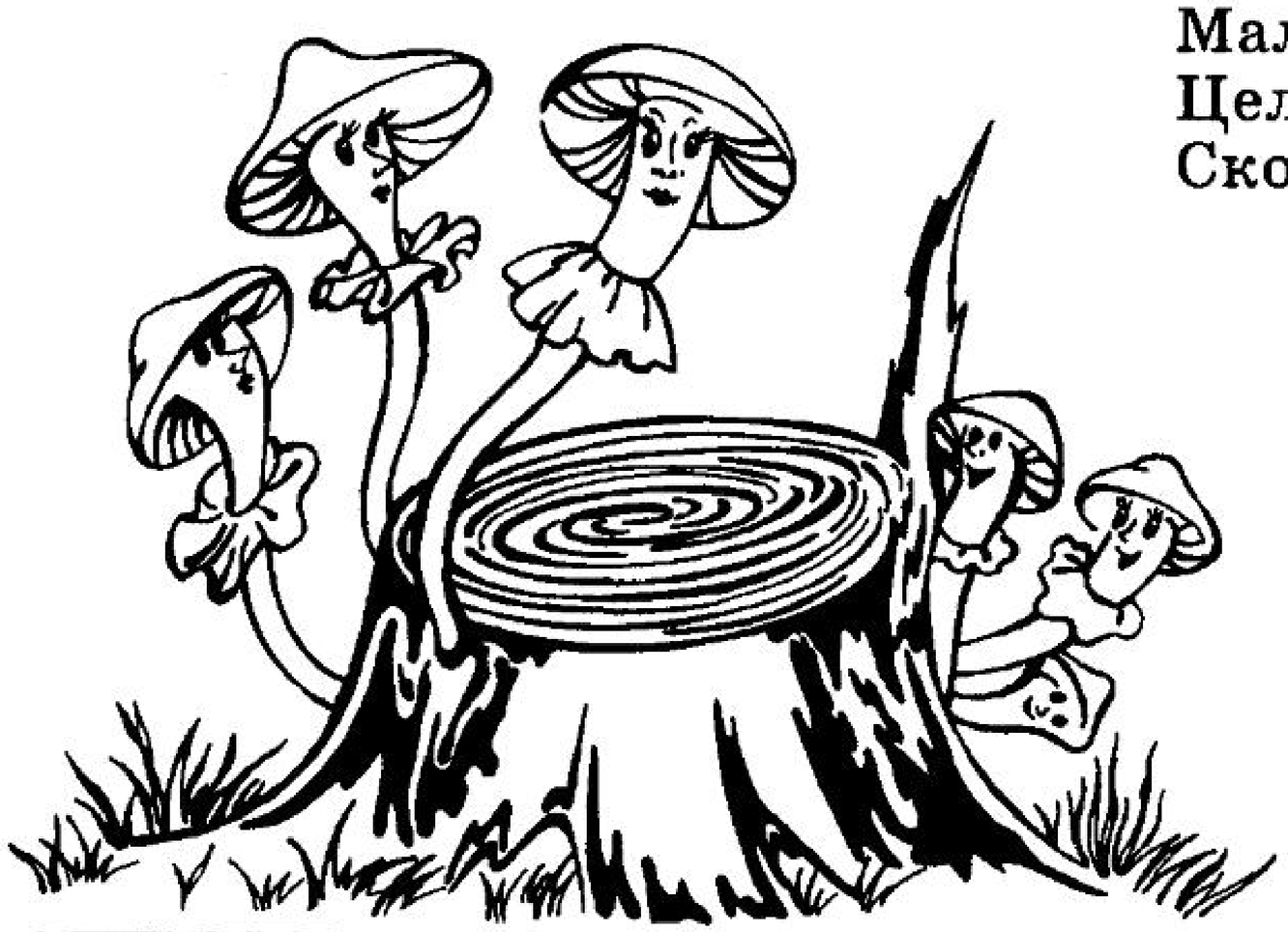

Три больших, три маленьких,
Маленьких удаленьких —
Целая семья опят.
Сколько их на пне сидят?
В. Волина

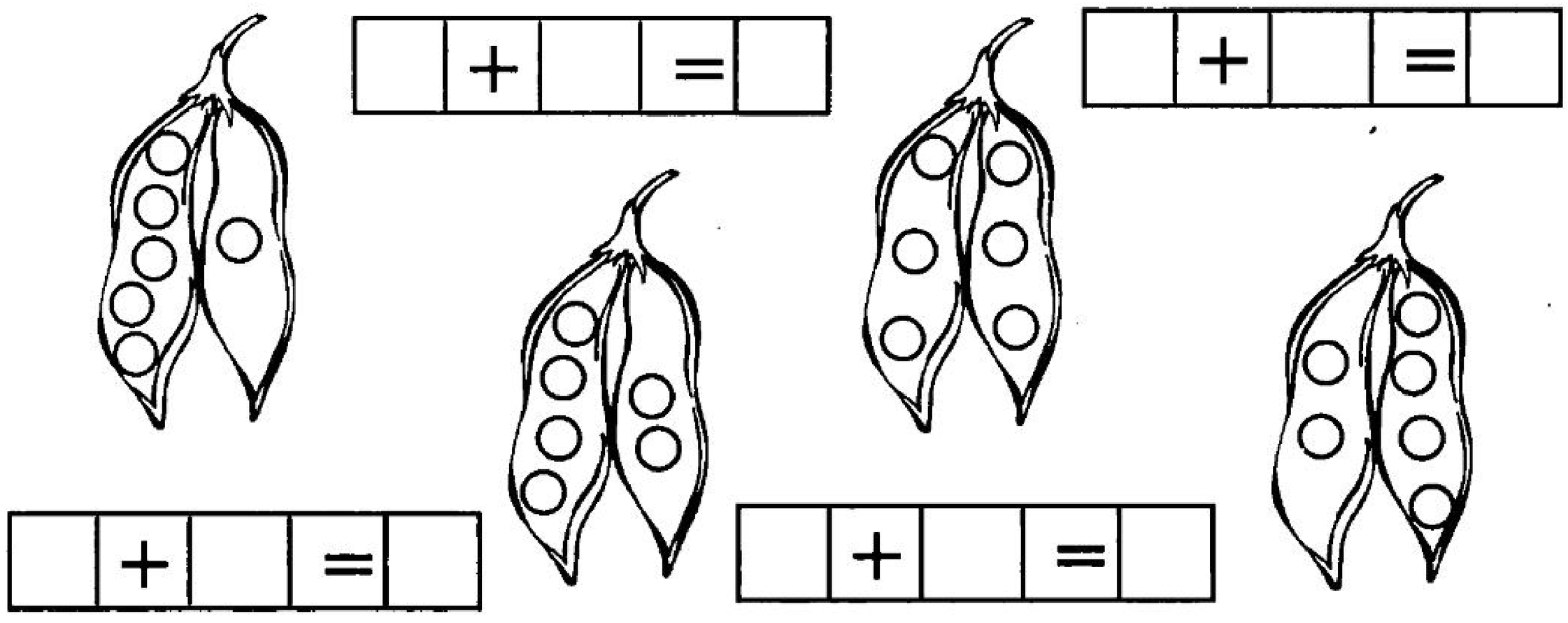

Напиши, сколько горошин в каждой половинке, сколько всего горошин. Прочитай записи. Что общего между всеми стручками?

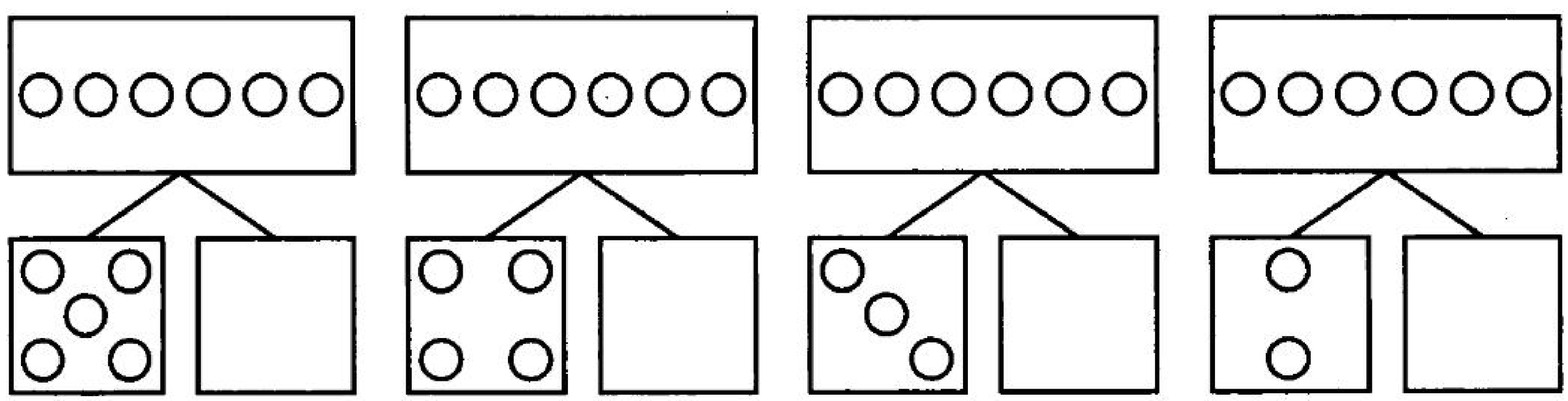

В квадрате справа нарисуй кружков столько, чтобы количество их в левом и правом квадрате соответствовало количеству кружков в прямоугольнике. Как получилось число 6?

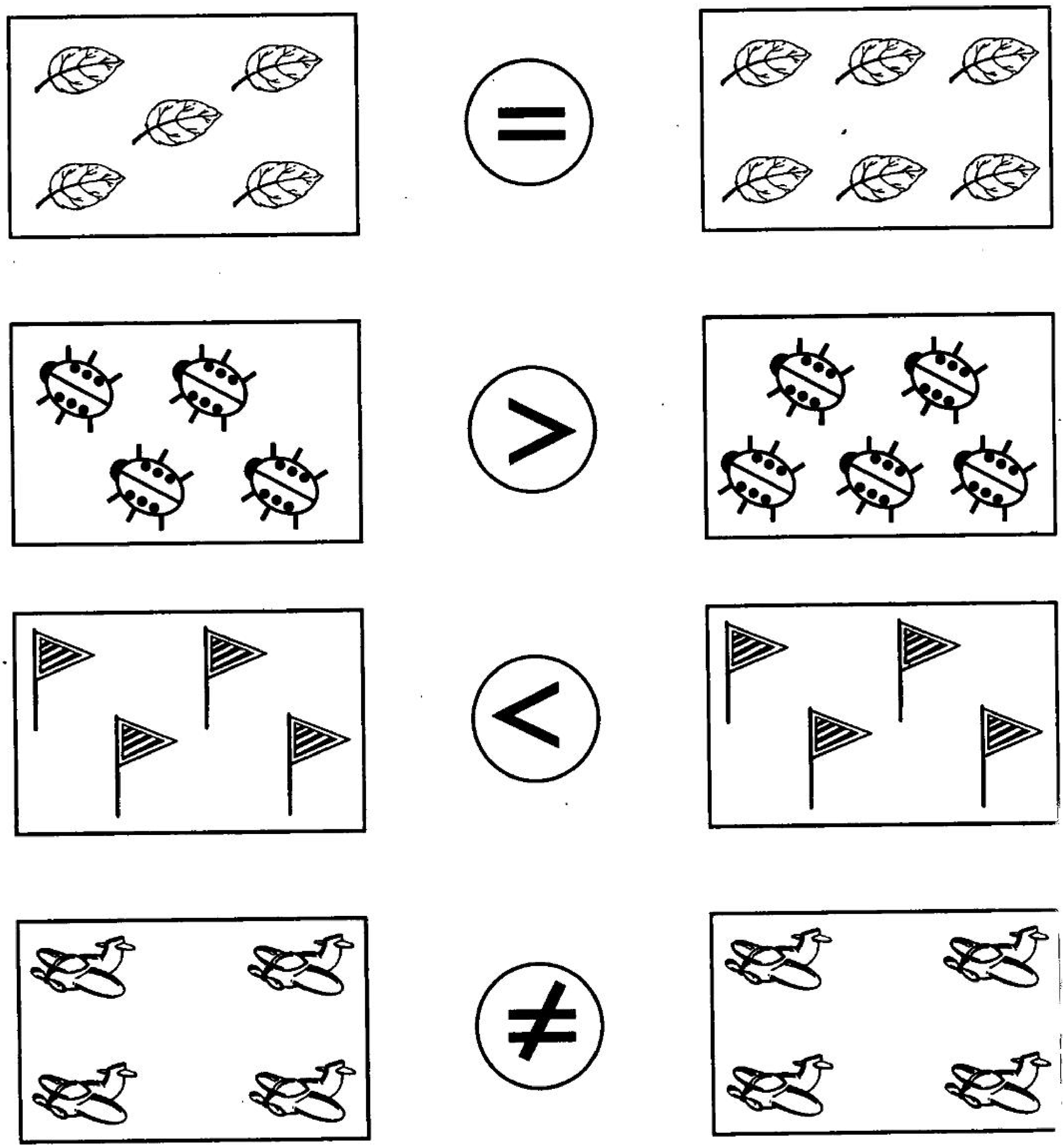

В прямоугольниках дорисуй предметы так, чтобы это соответствовало знаку между ними. Прочитай записи.

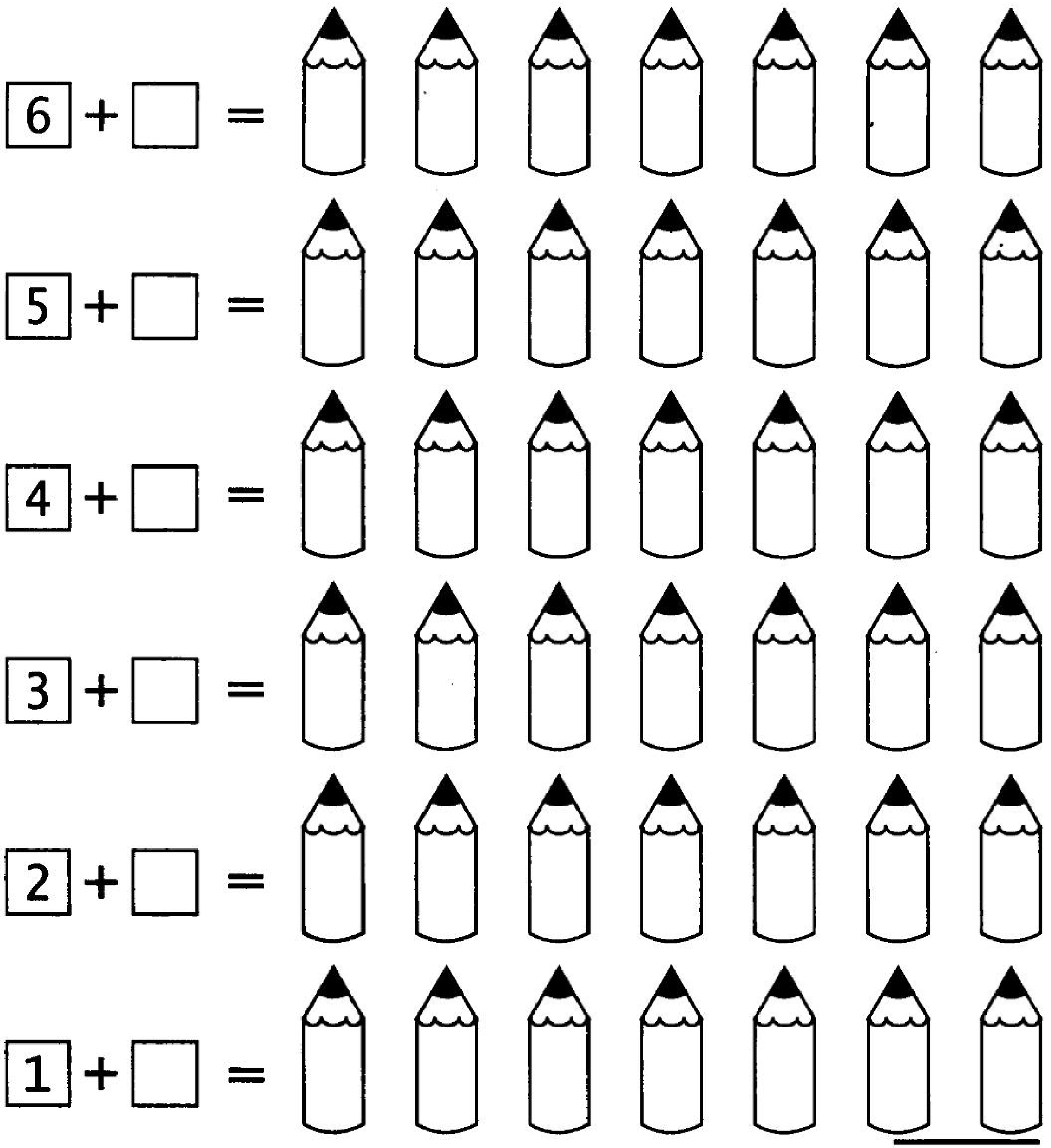

Закрась карандашей столько, сколько обозначает цифра слева. Напиши, сколько карандашей ты не закрасил. Сколько их в каждом ряду. Как получилось число 7?

Состав числа 7 из двух меньших

В каждом домике живут зайчики и кошки. Нарисуй их в каждом домике так, чтобы их вместе было 7, но в каждом разное количество кошек и зайчиков. Под каждым домиком напиши, сколько в нем кошек, сколько зайчиков. Прочитай записи.

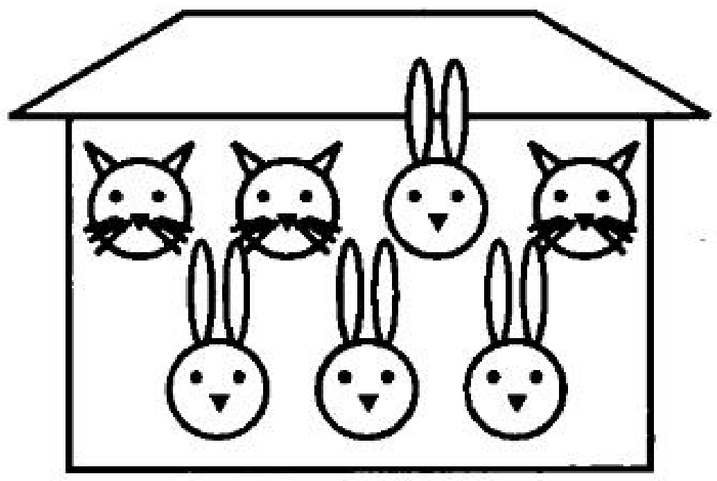

3	+	4	=	7

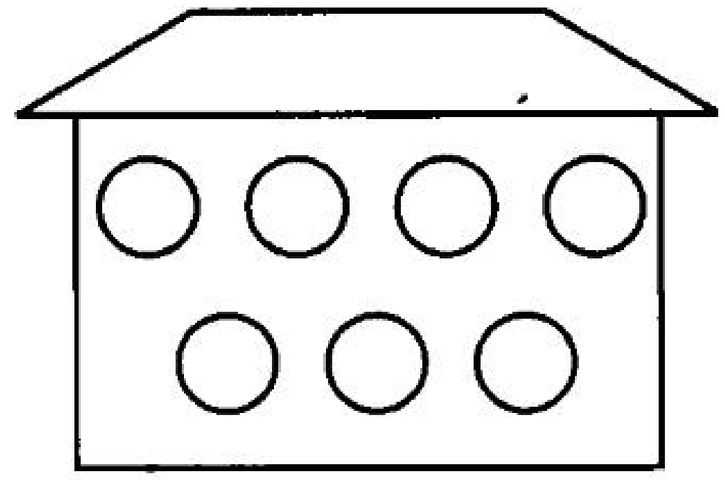

	+		=	

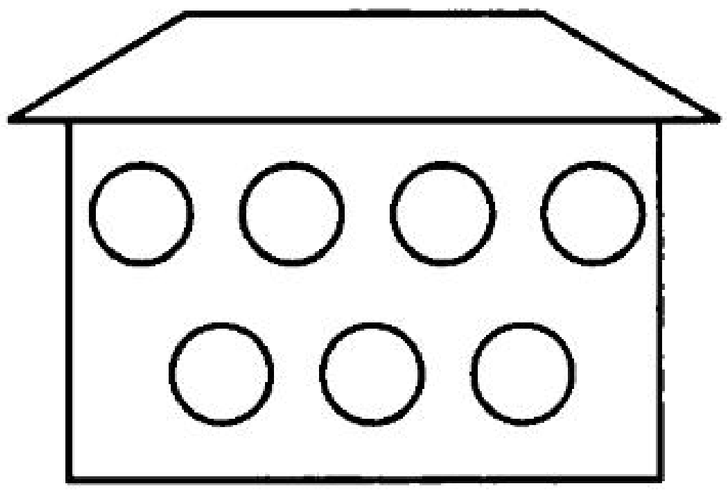

	+		=	

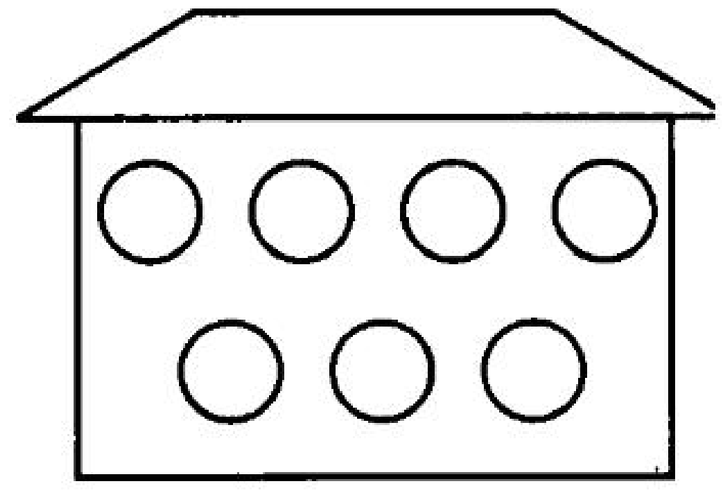

	+		=	

Логическая задача

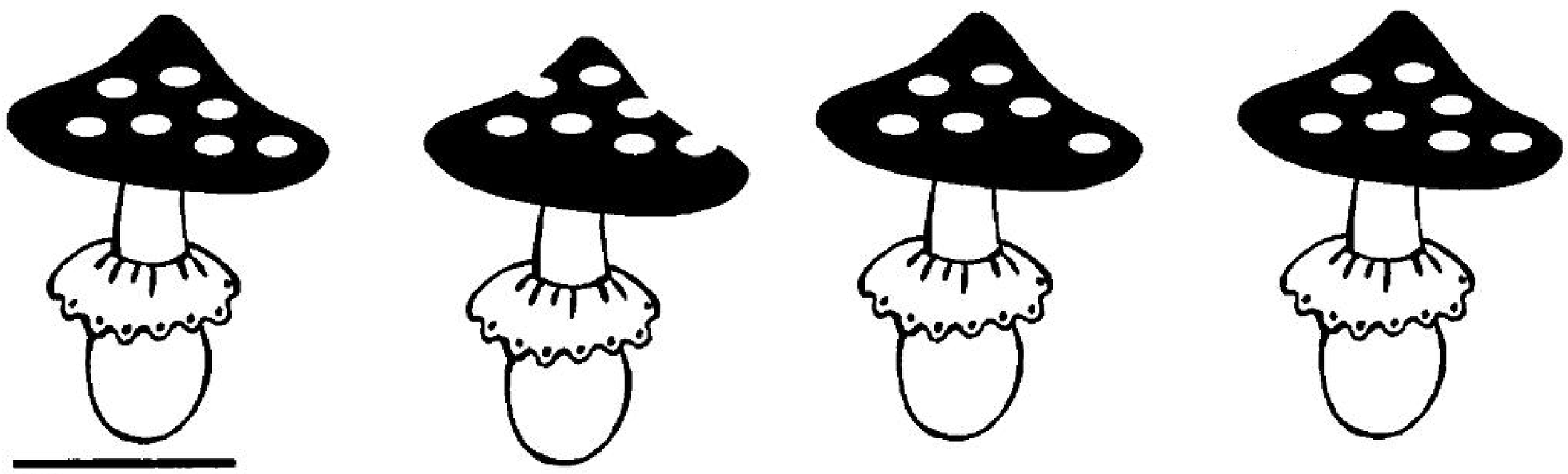

Обведи лишний мухомор. Объясни, почему он лишний.

Отгадай загадки. Напиши решение каждой загадки в прямоугольнике с клетками. Прочитай запись.

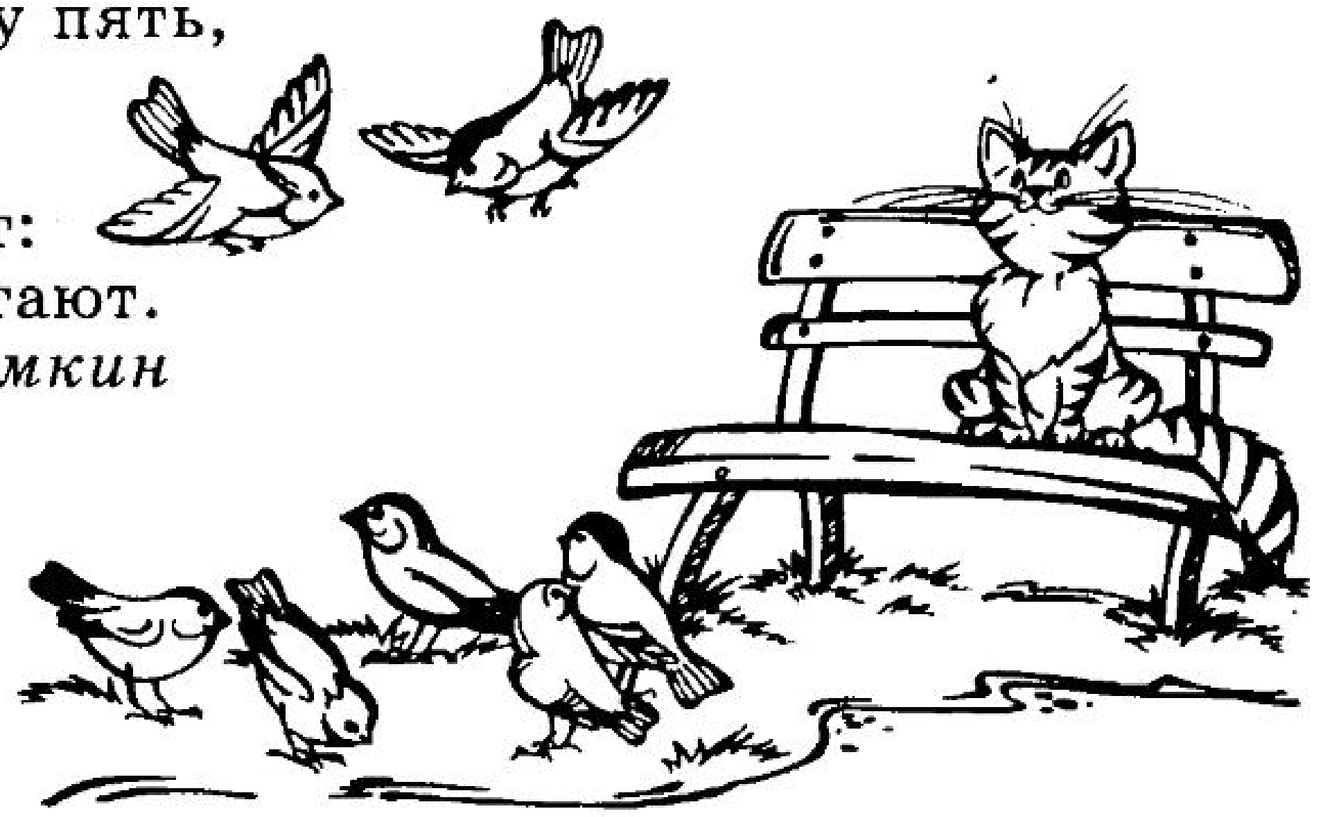

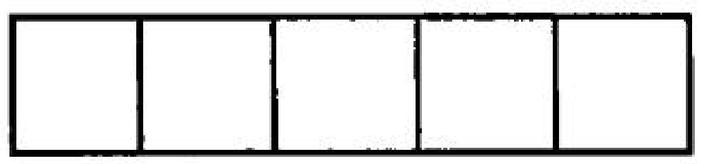

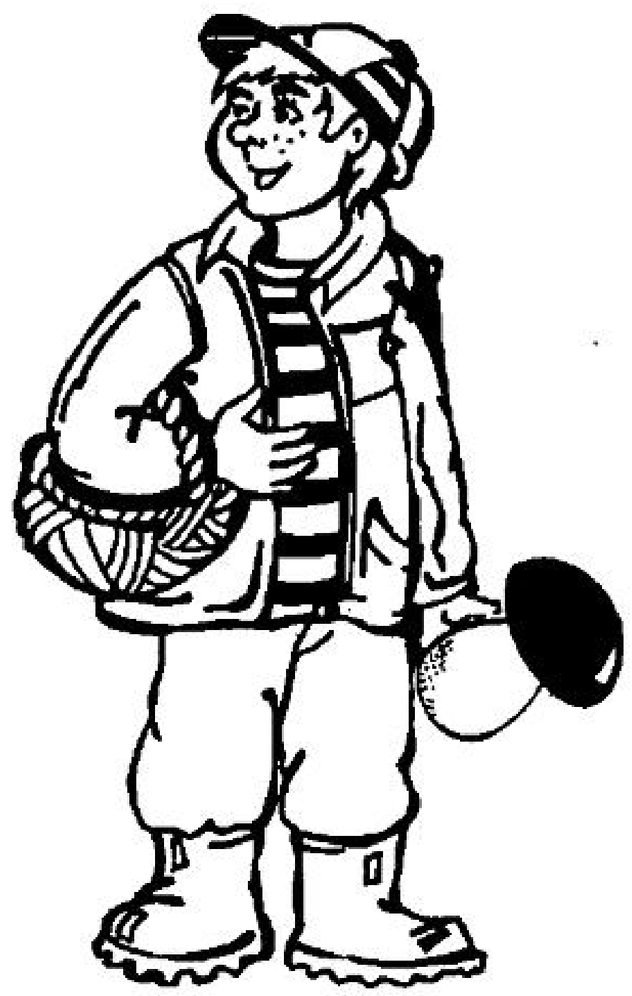

На скамейке я сижу
И на воробьёв смотрю,
Я хочу их сосчитать.
Вот собрались в стайку пять,
И ещё два прилетели,
Зачирикали, запели.
Надо же — не улетают:
Ждут, когда их сосчитают.

И. Блюмкин

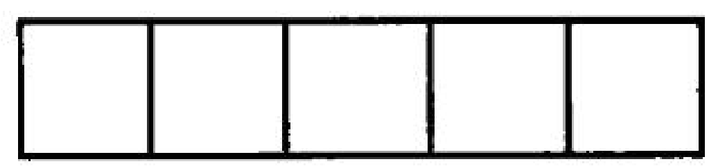

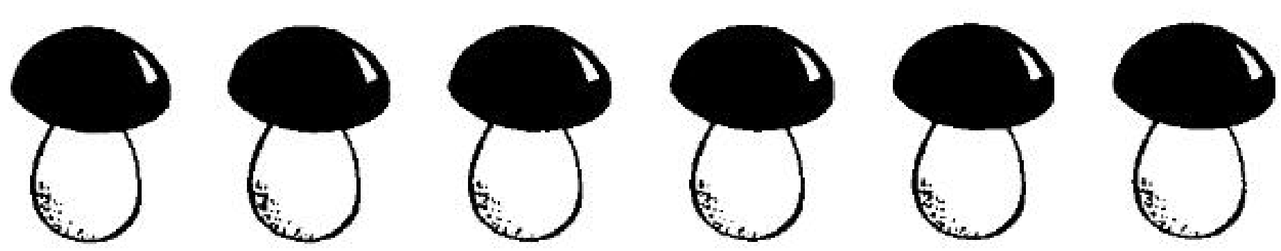

Шесть грибов нашёл Вадим,
А потом ещё один.
Вы ответьте на вопрос:
Сколько он грибов принёс?

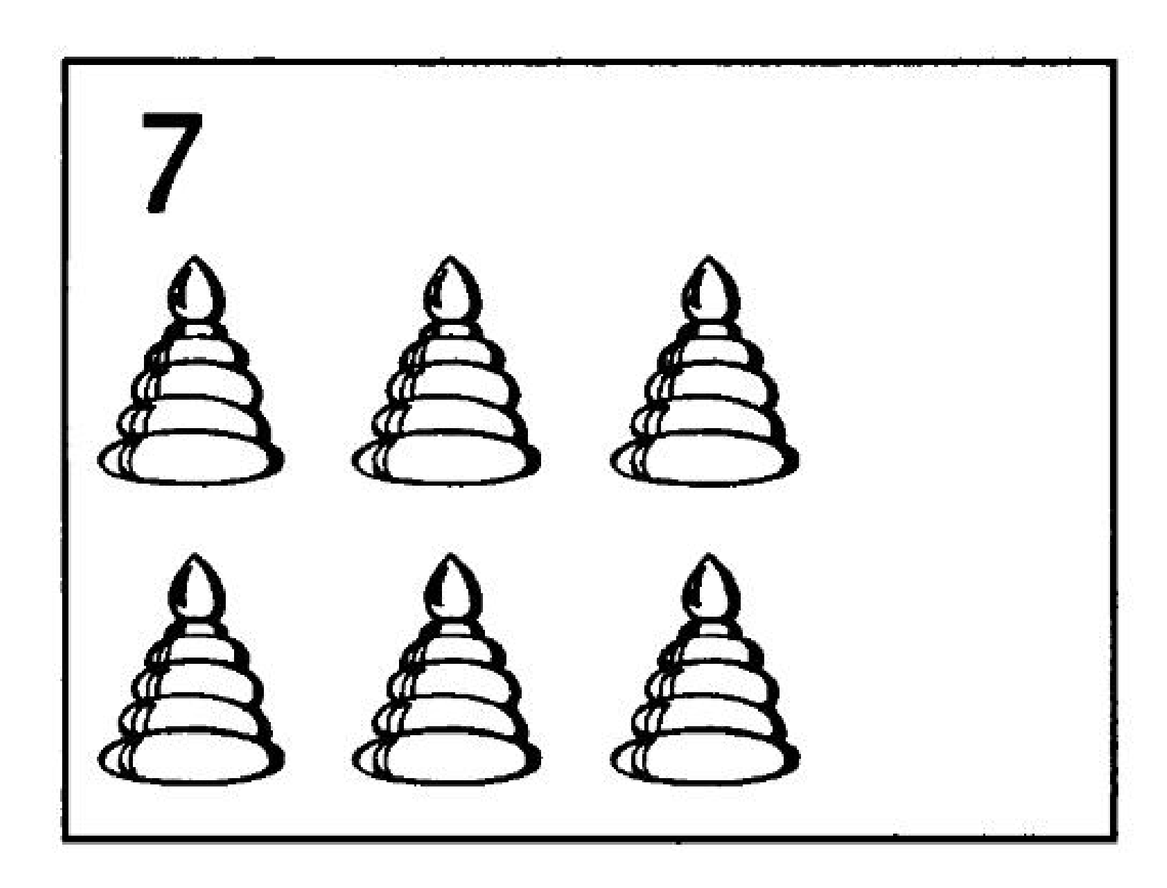

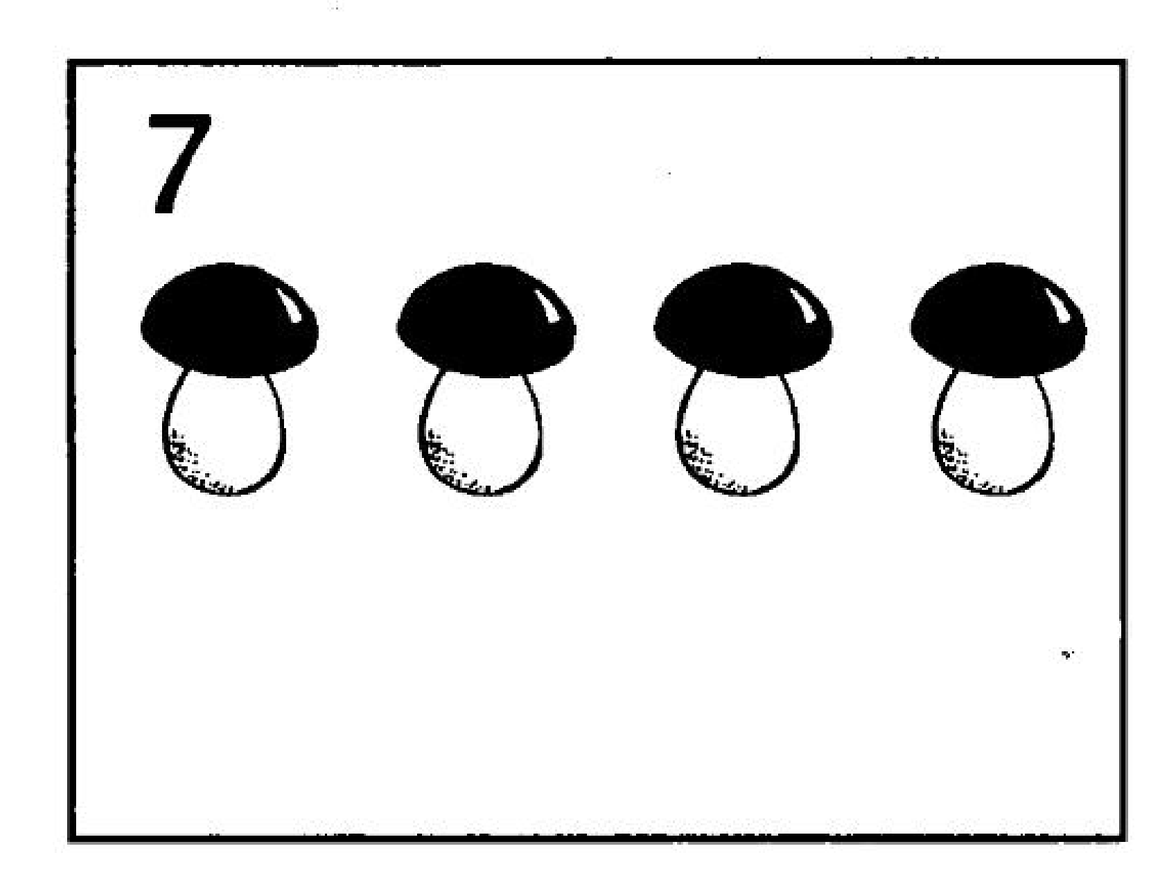

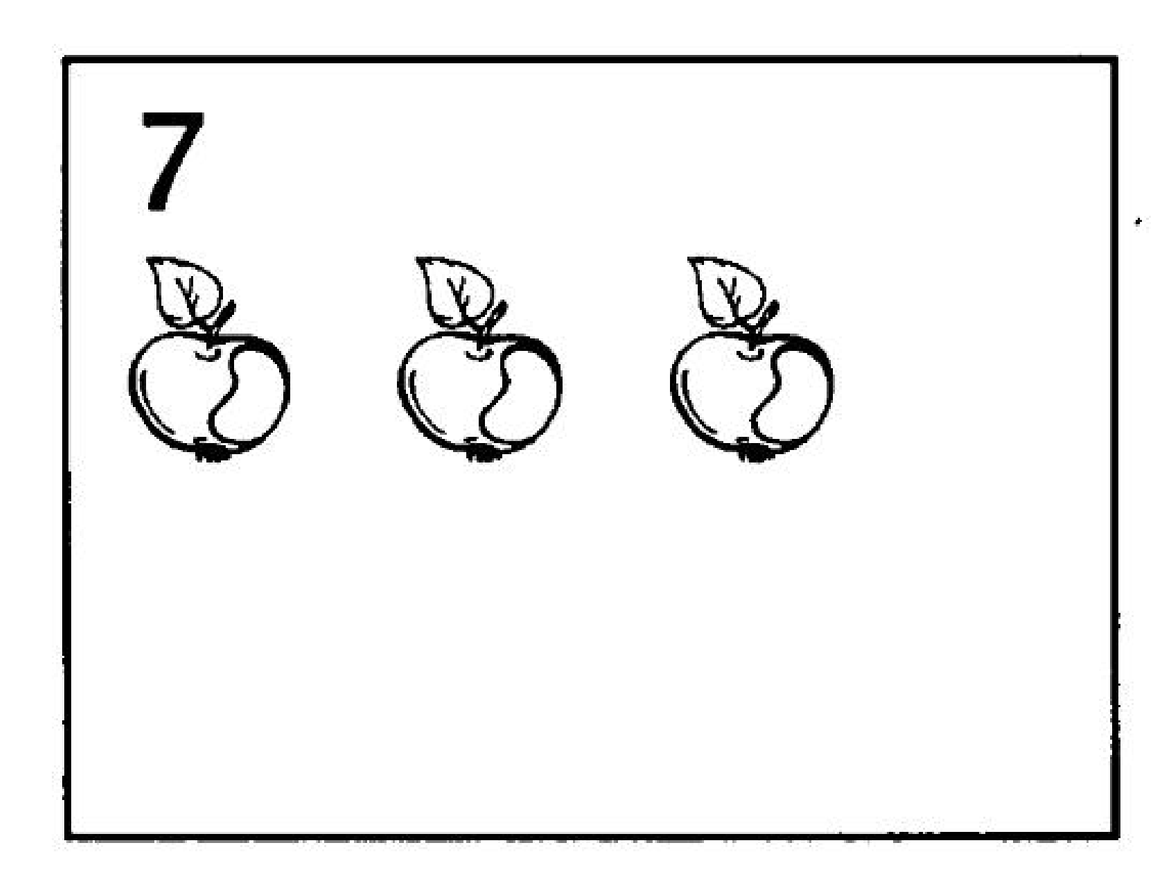

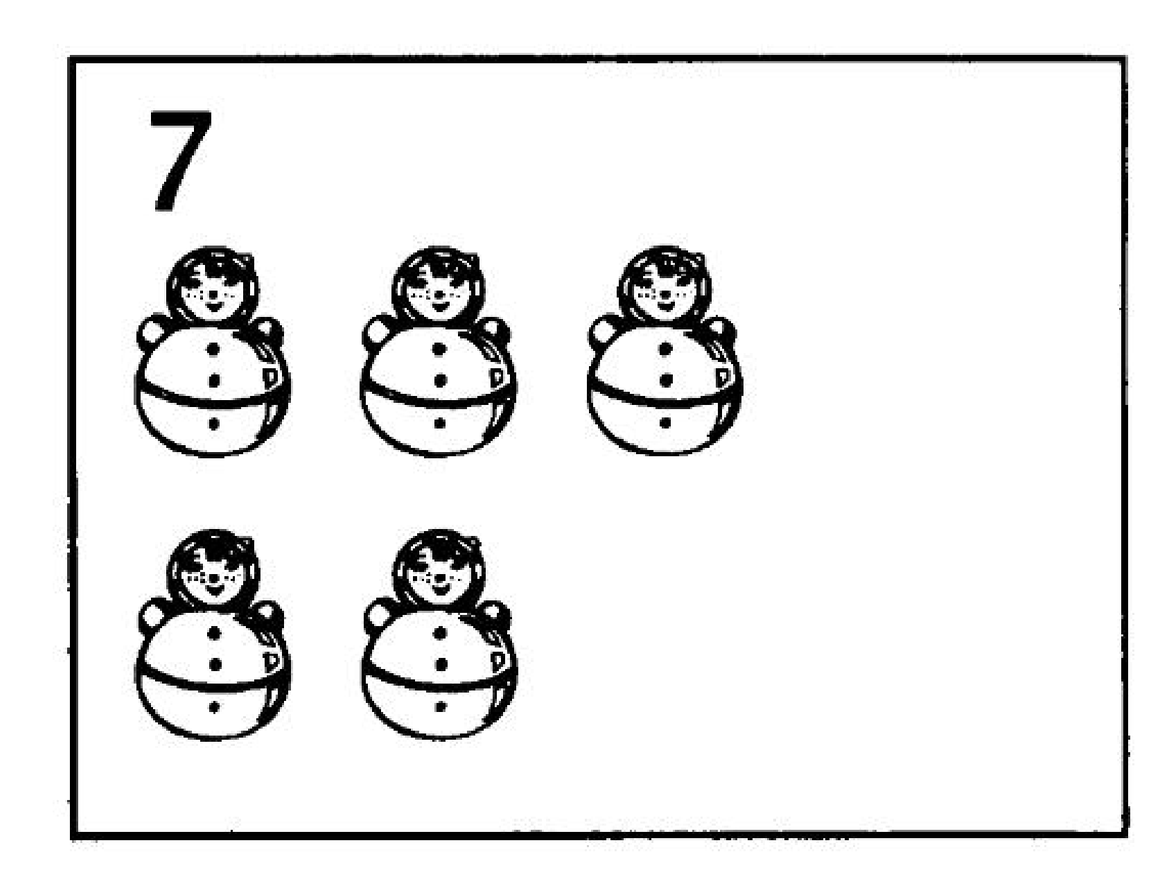

Послушай стихотворение и исправь ошибки художника.
Скажи, что художник сделал не так.

На улице Бассейной
Один художник жил.
И иногда рассеянный
Неделями он был.
Что-то, наверное, было не так.
Что же напутал художник-чудак?

А теперь ты сам считай,
Отнимай и прибавляй.
В клетках, где предметов нет
Сам записывай ответ.

М. Мышковская

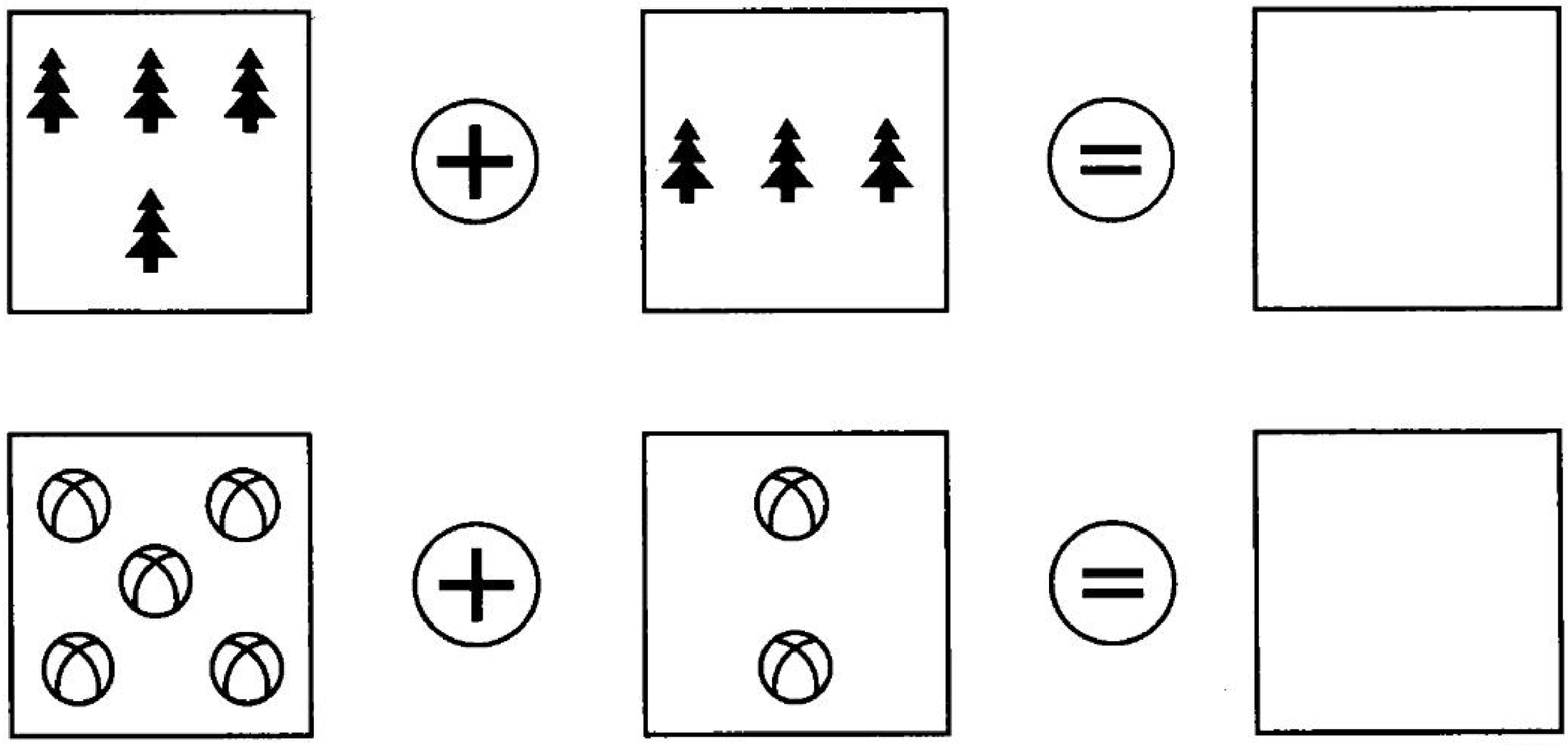

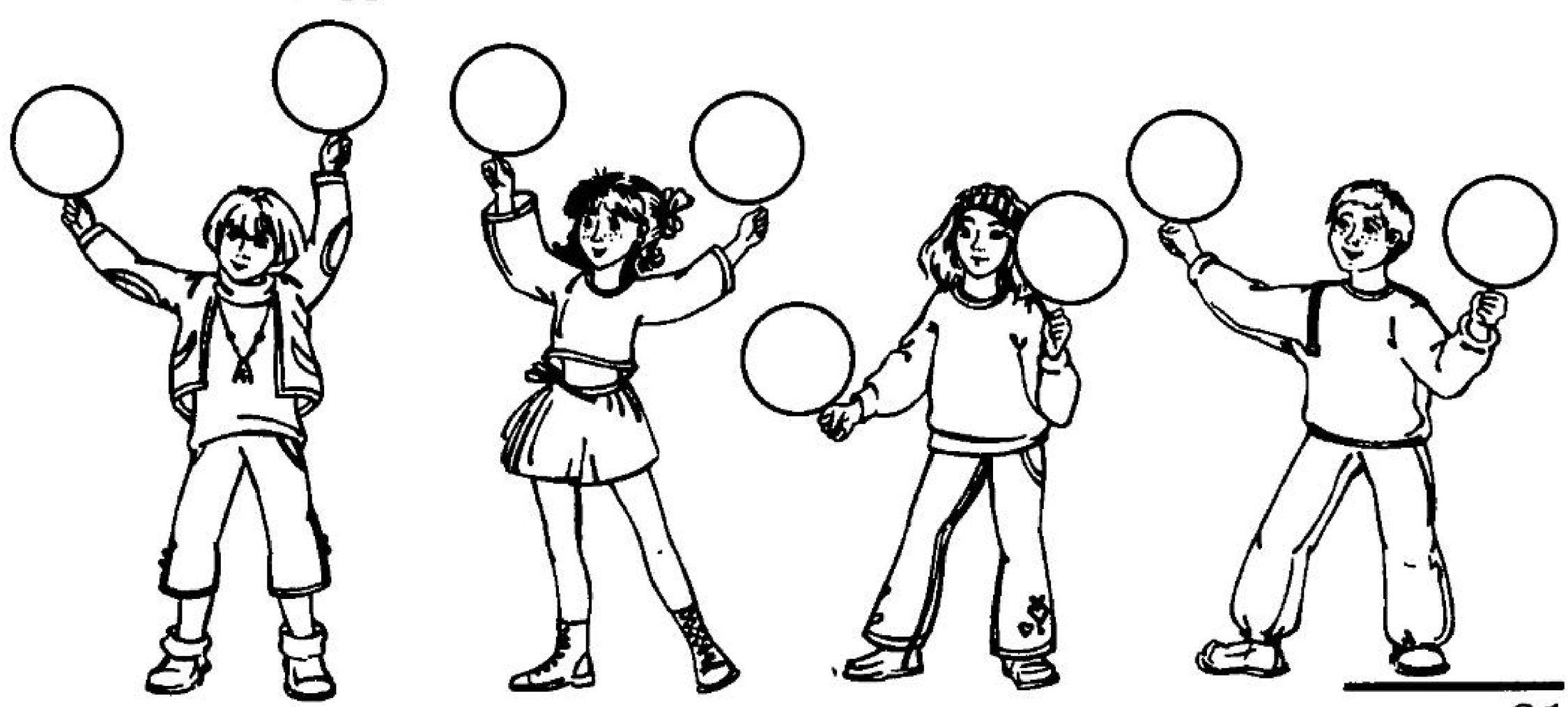

Напиши каждому мальчику и каждой девочке цифры так, чтобы при их сложении получилось число 7. Скажи, какие цифры ты написал.

В каждом букете закрась цветов столько, сколько обозначает цифра слева. После знака плюс напиши, сколько цветов ты не закрасил. Напиши, сколько цветов в каждом букете, как получилось число 8?

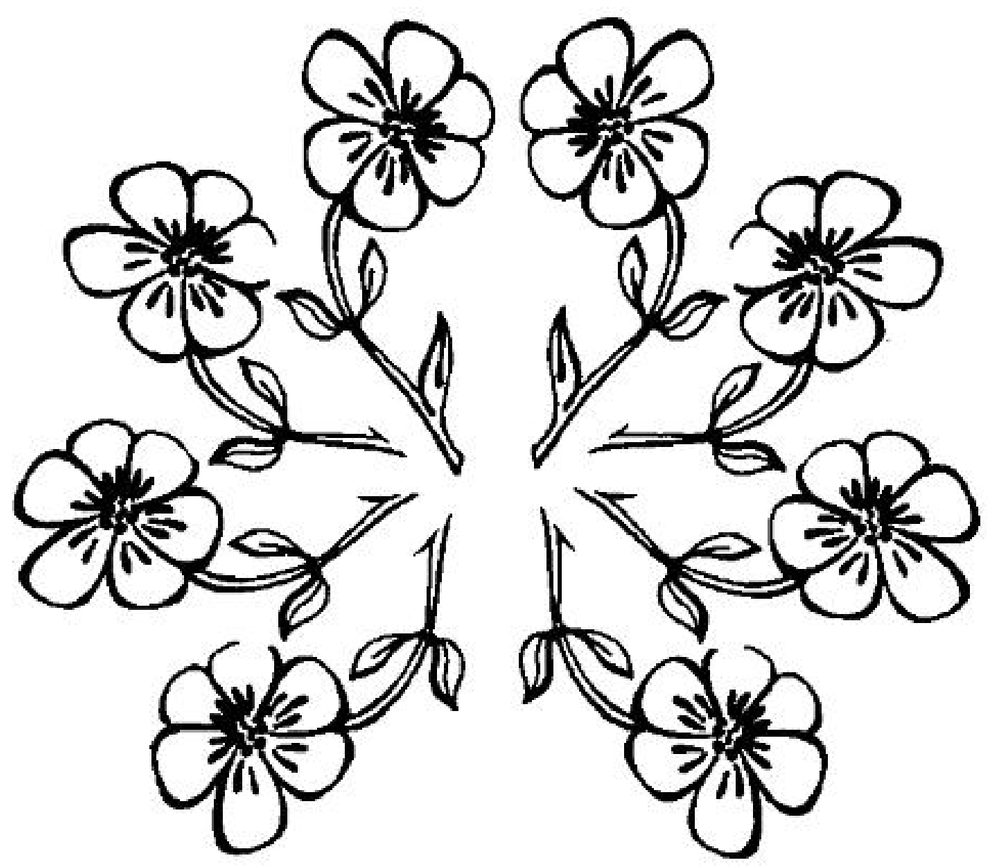

7	+		=	

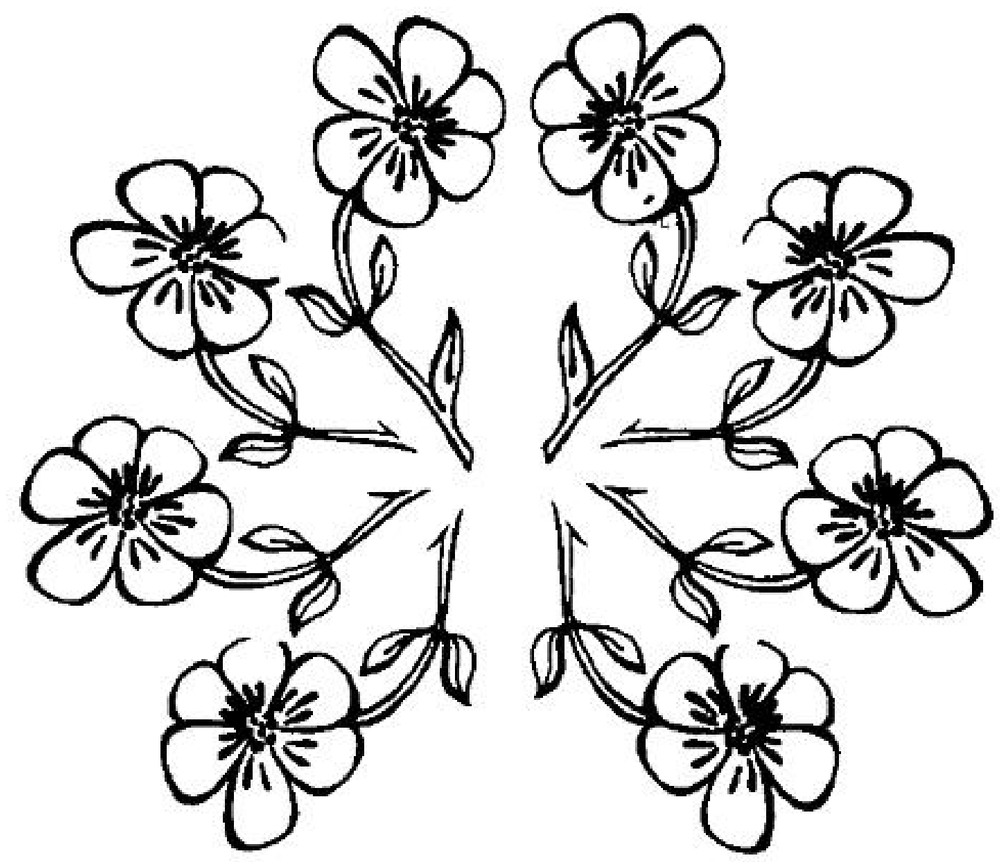

6	+		=	

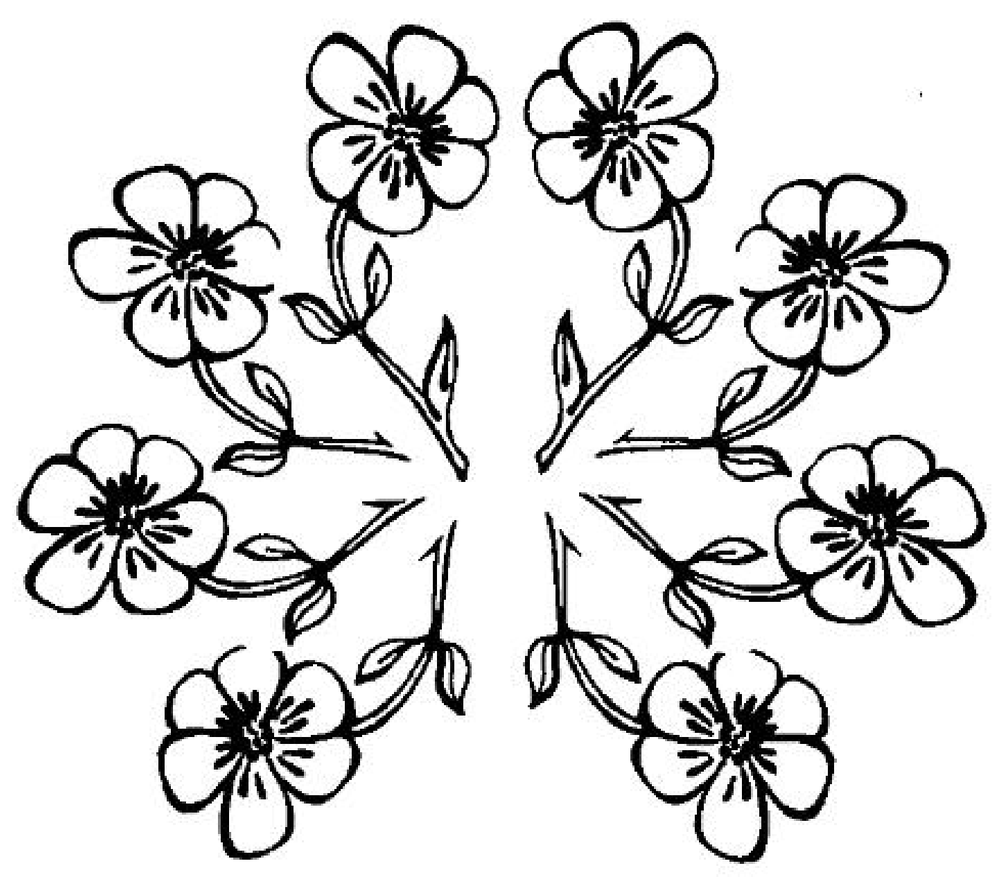

5	+		=	

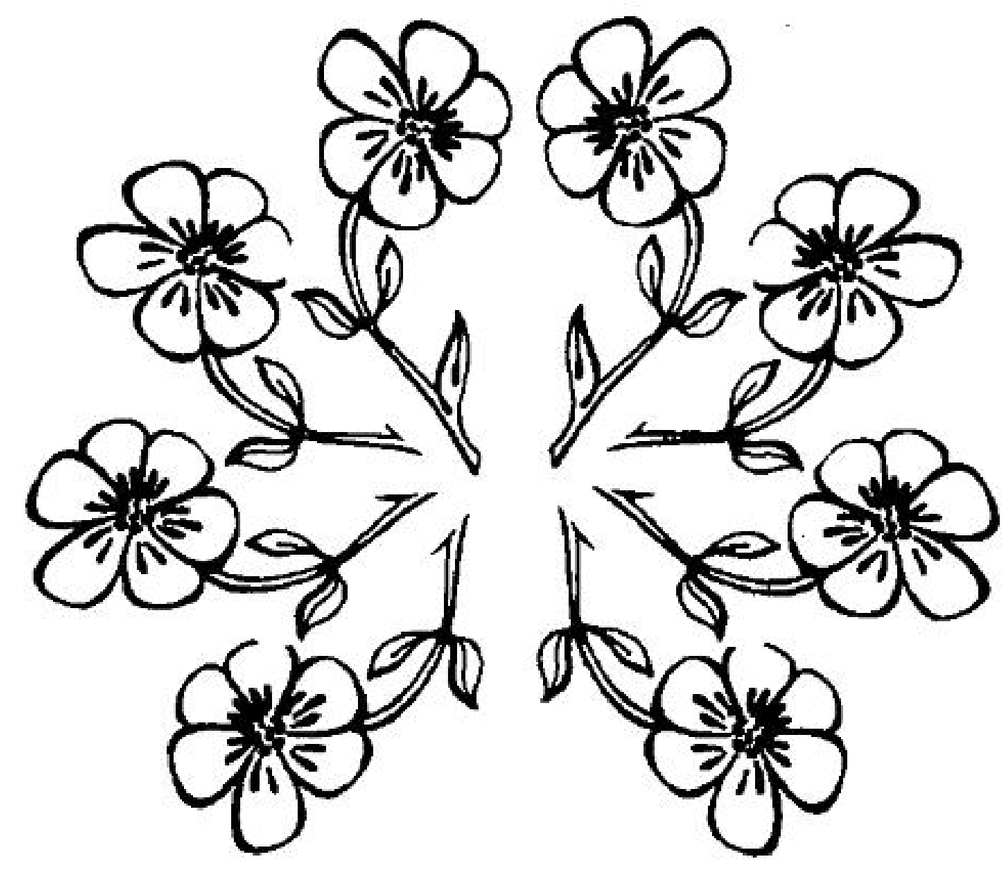

4	+		=	

Дорисуй рыбок в каждом аквариуме столько, чтобы их стало ровно по восемь. Напиши, сколько ты нарисовал рыбок. Как получилось число 8?

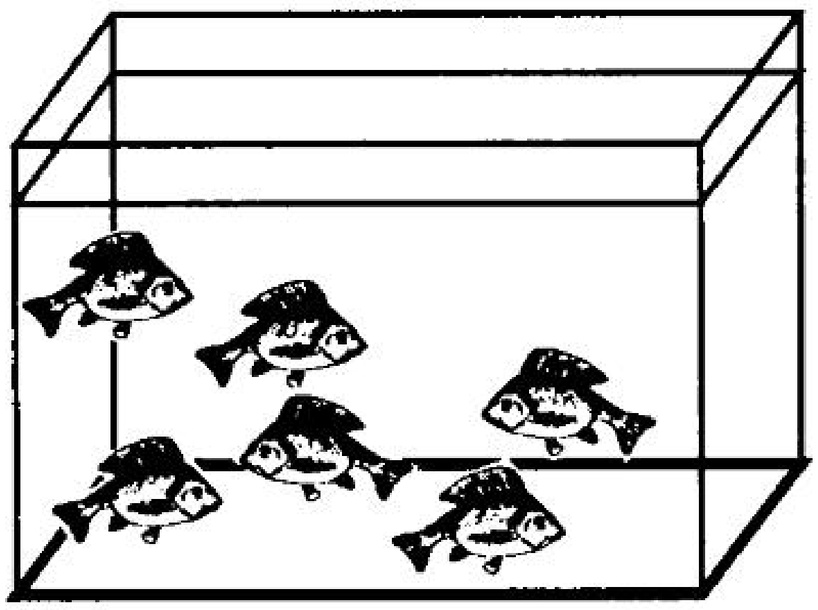

6	+		=	8

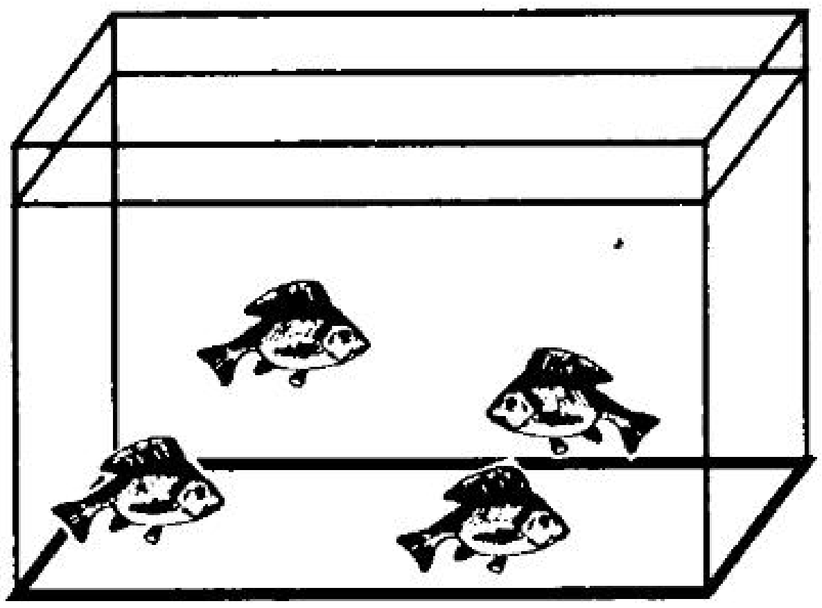

4	+		=	8

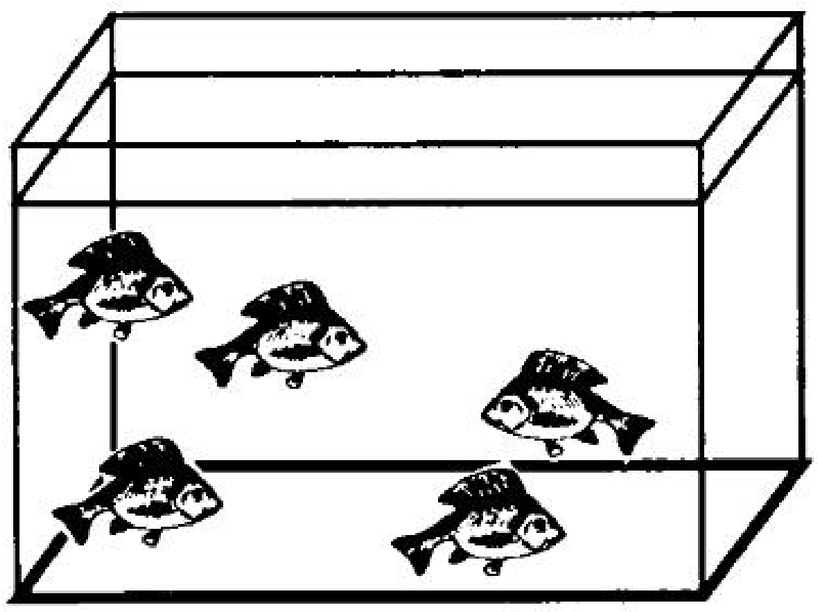

5	+		=	8

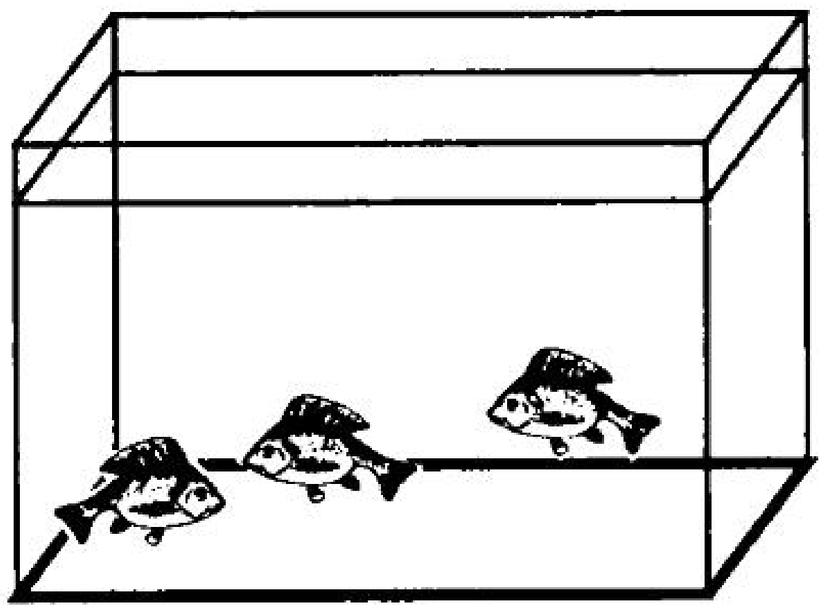

3	+		=	8

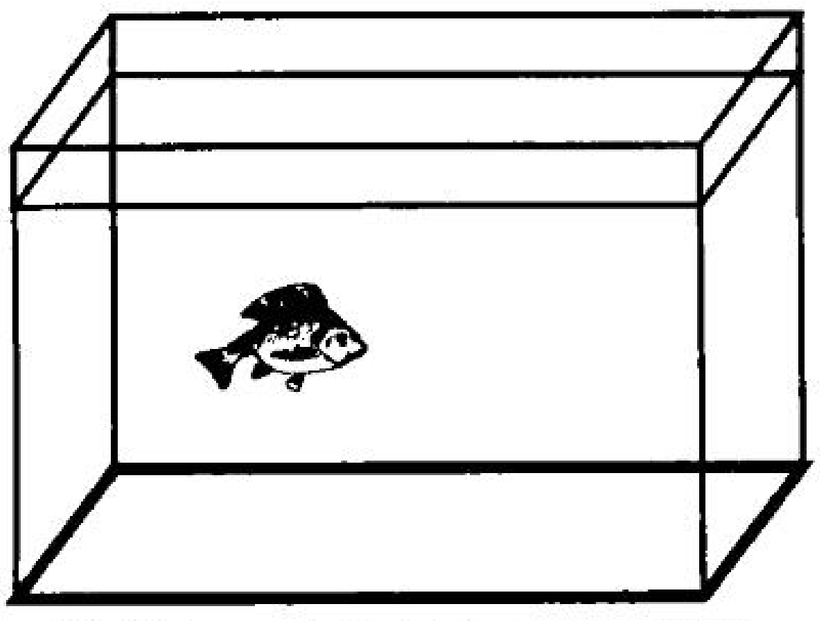

1	+		=	8

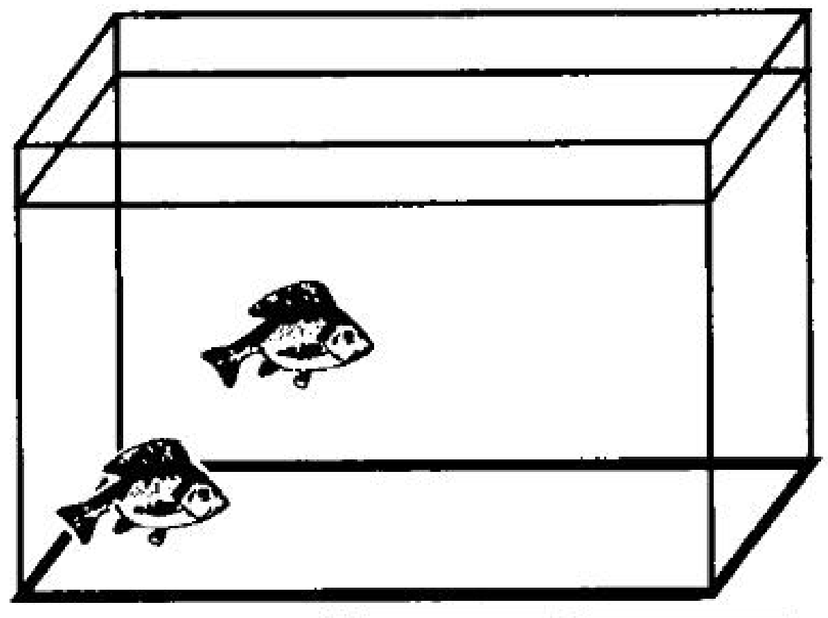

2	+		=	8

Отгадай загадки. Напиши решение каждой загадки в прямоугольнике с клетками.

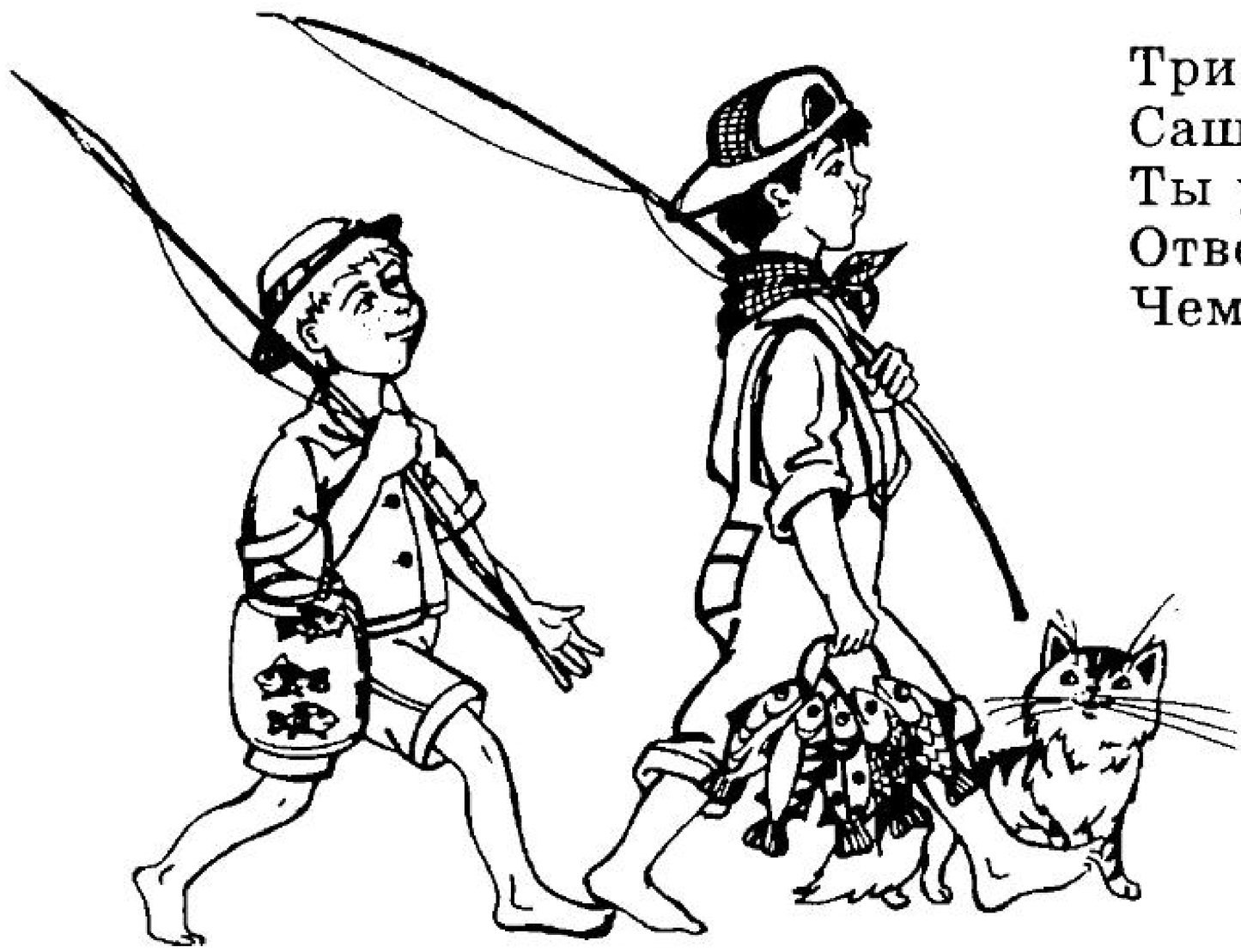

Прочитай записи.

Три рыбки поймал Петя,
Саша поймал пять.
Ты успел их посчитать?
Отвечай, если готов,
Чему равен их улов?

И. Блюмкин

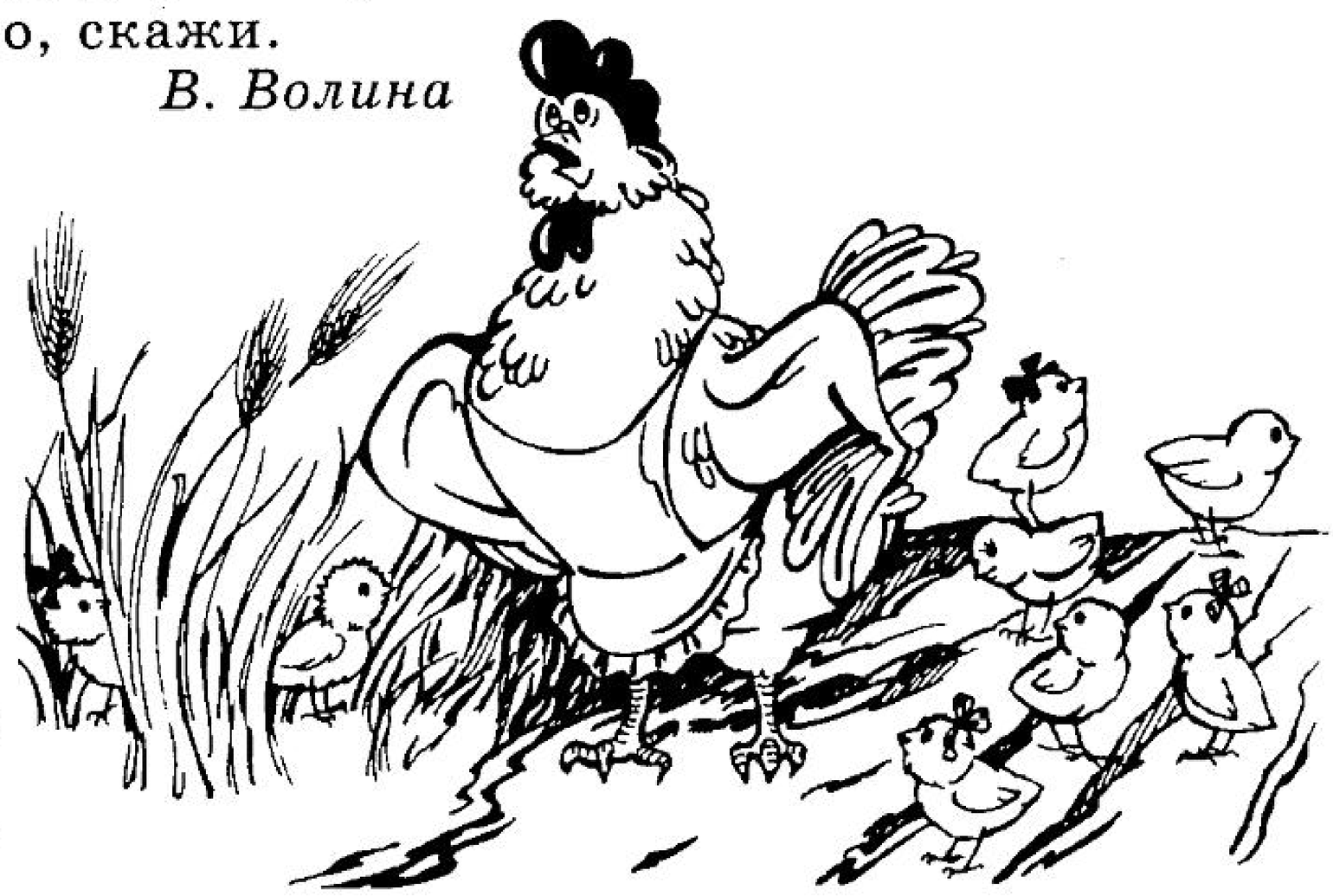

Все ли здесь цыплятки-детки,
Надо сосчитать наседке:
Шесть на грядках, два — во ржи.
Сколько их всего, скажи.

В. Волина

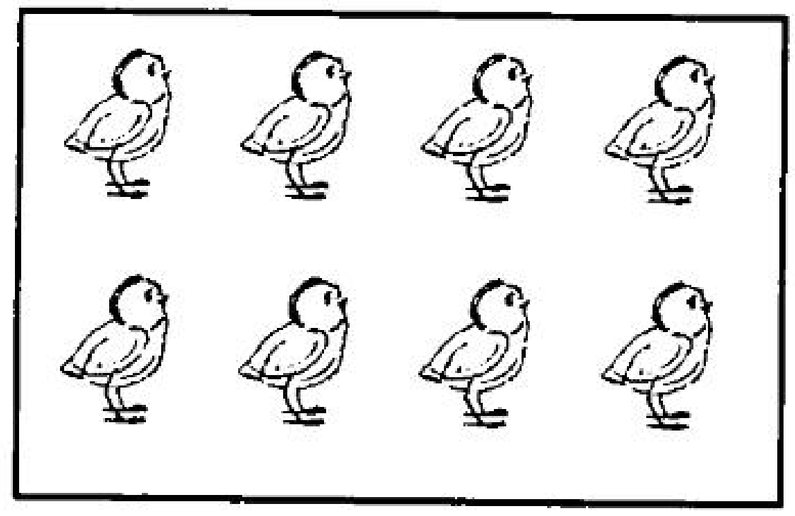

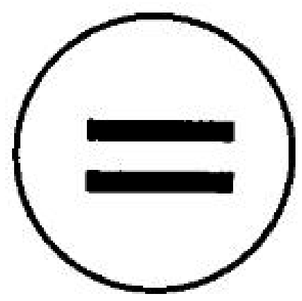

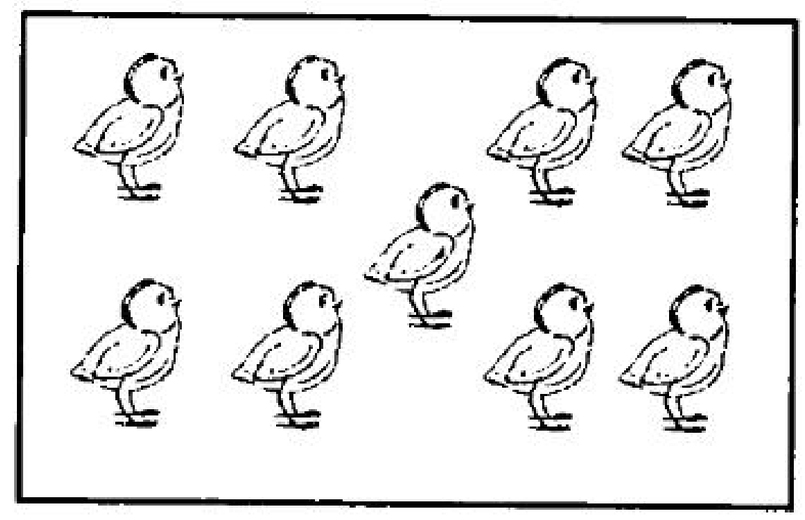

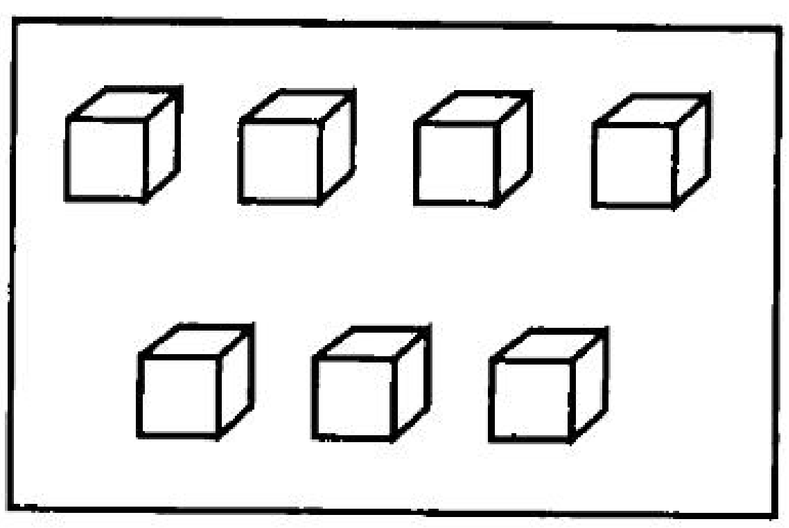

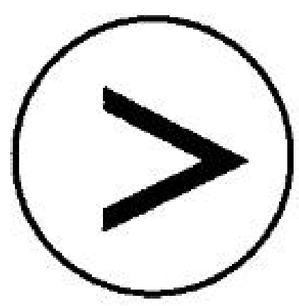

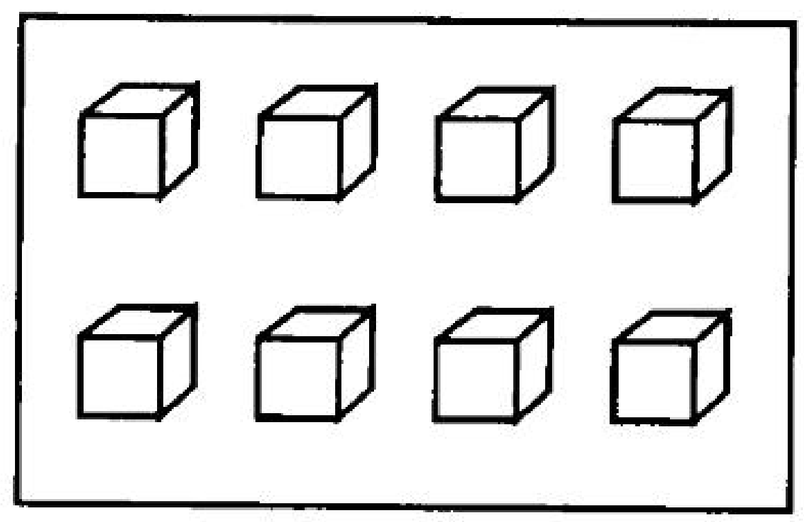

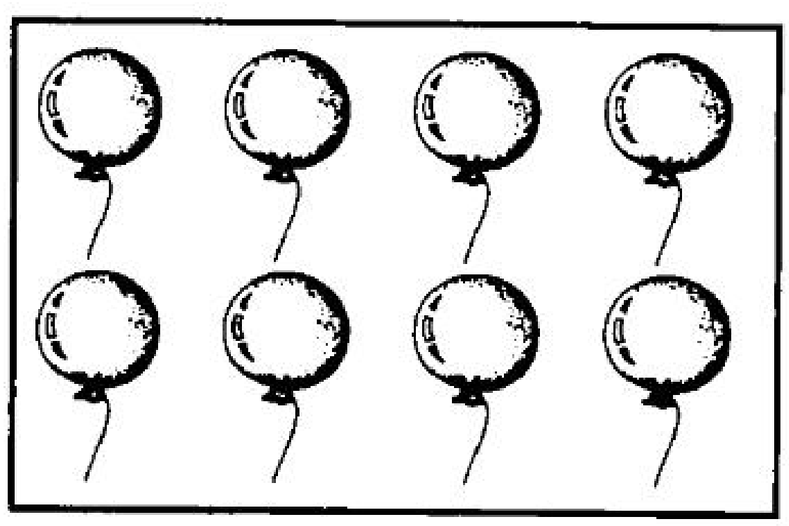

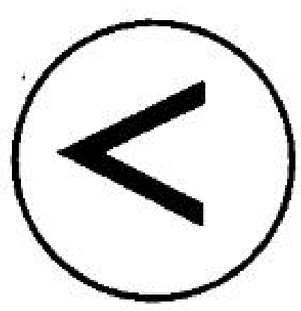

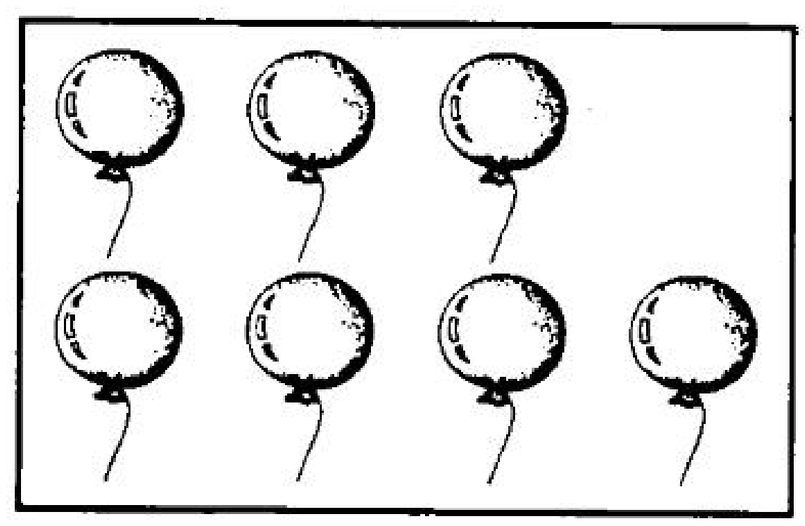

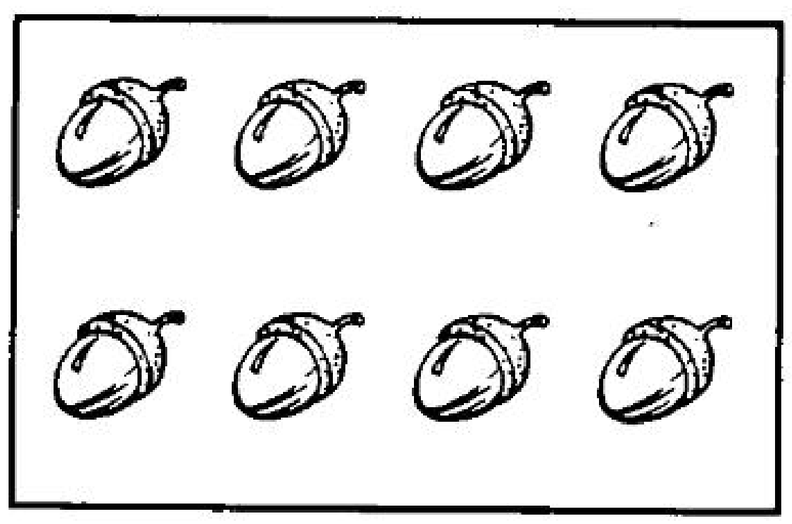

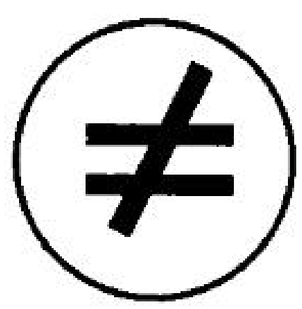

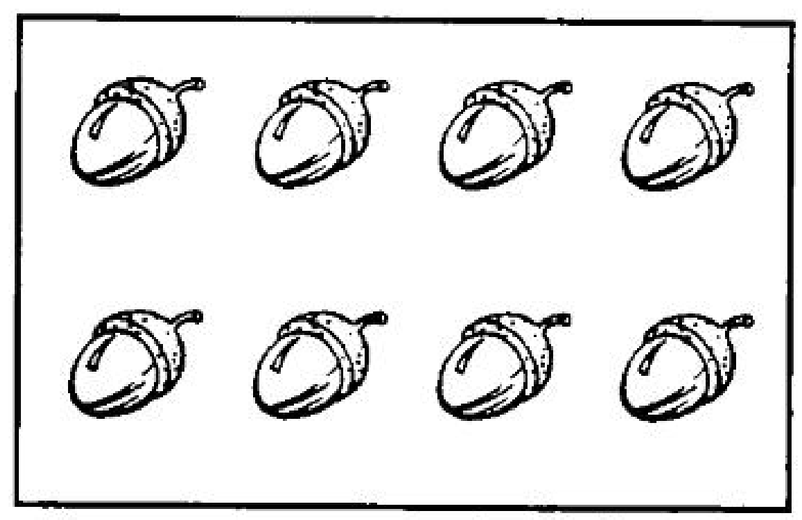

Нарисуй в прямоугольниках предметов столько, чтобы их количество соответствовало знаку между ними. Прочитай записи.

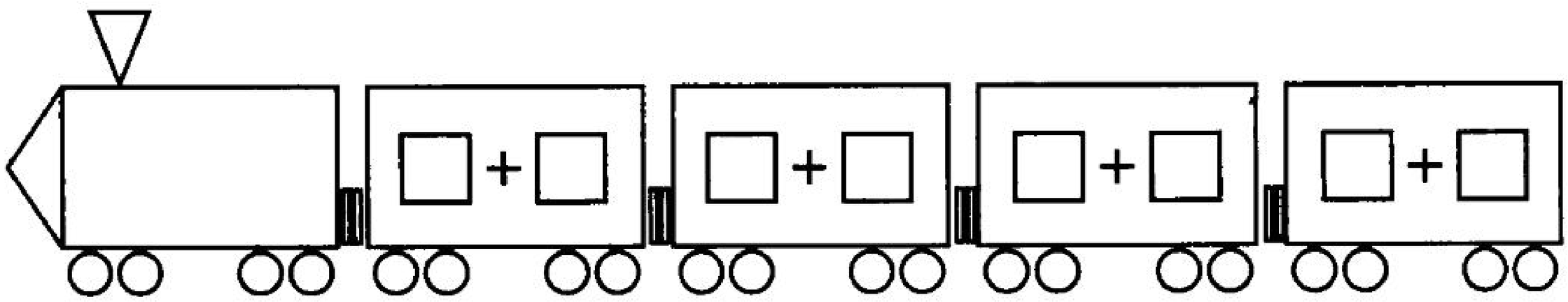

Напиши в каждом окошке вагончика цифры так, чтобы при их сложении получилось число 8. Прочитай запись.

Дорисуй каждой ромашке лепестков столько, чтобы у нее стало 8 лепестков. После знака плюс напиши, сколько лепестков ты нарисовал. Прочитай записи.

4	+		=	8

5	+		=	8

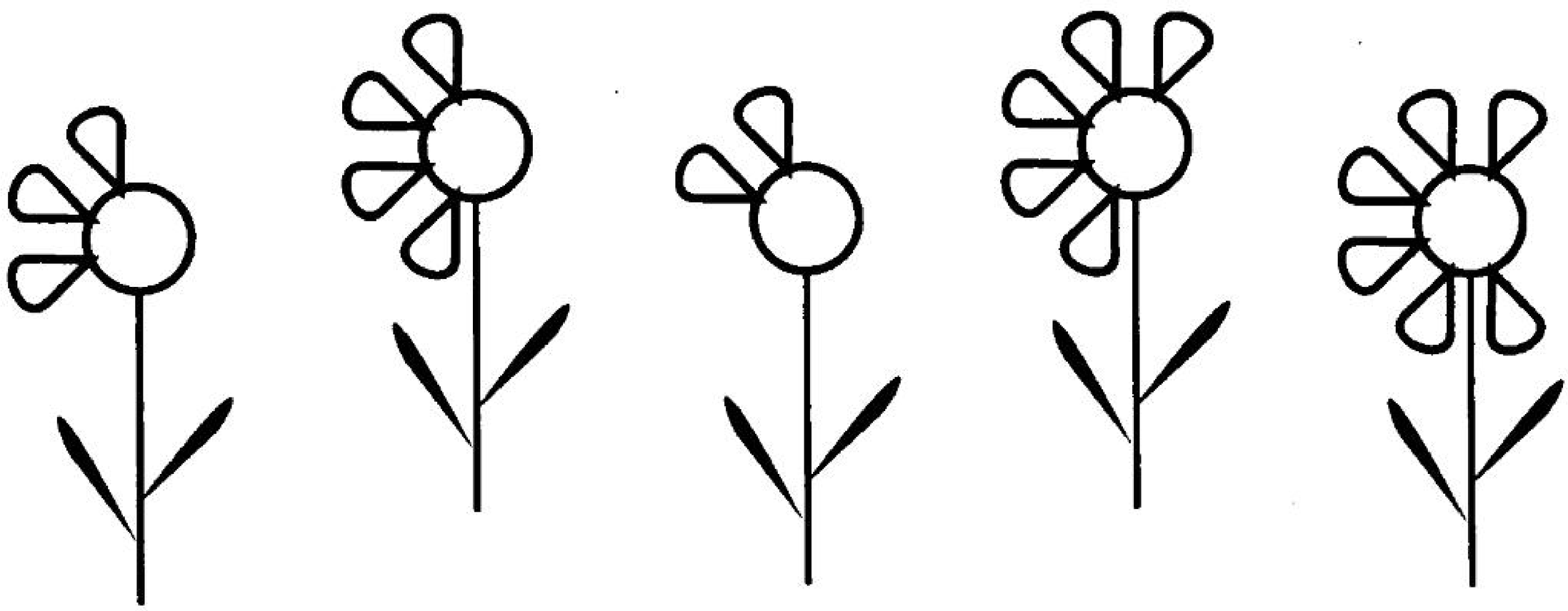

3	+		=	8

2	+		=	8

6	+		=	8

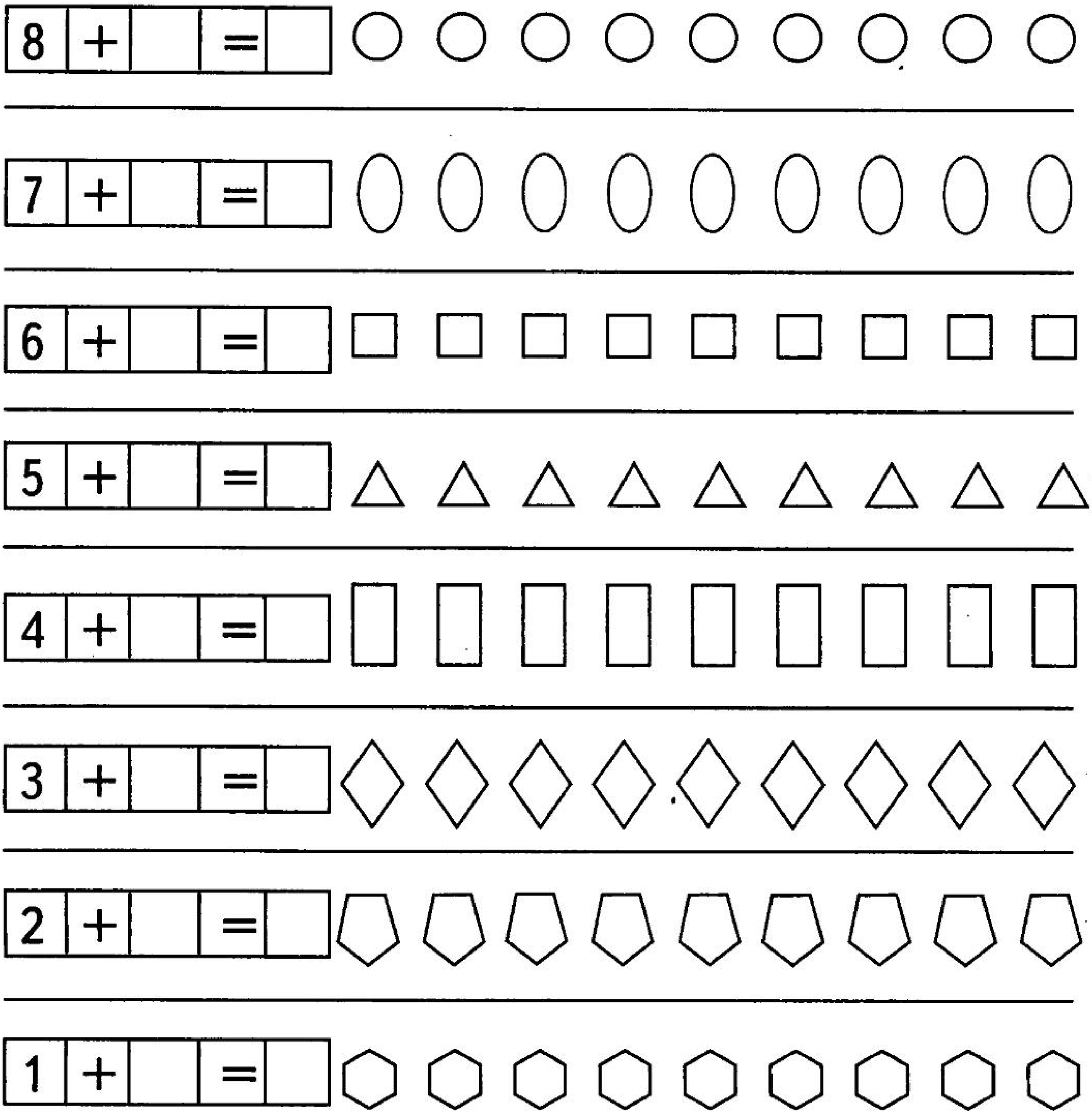

В каждом ряду закрась геометрических фигур столько, сколько обозначает цифра слева.
После знака плюс напиши, сколько фигур ты не закрасил.
Напиши, сколько геометрических фигур в каждом ряду после знака равенства. Прочитай записи.

В каждом круге дорисуй предметов столько, чтобы их стало по 9. Напиши, сколько предметов ты нарисовал в квадрате после знака плюс. Прочитай записи.

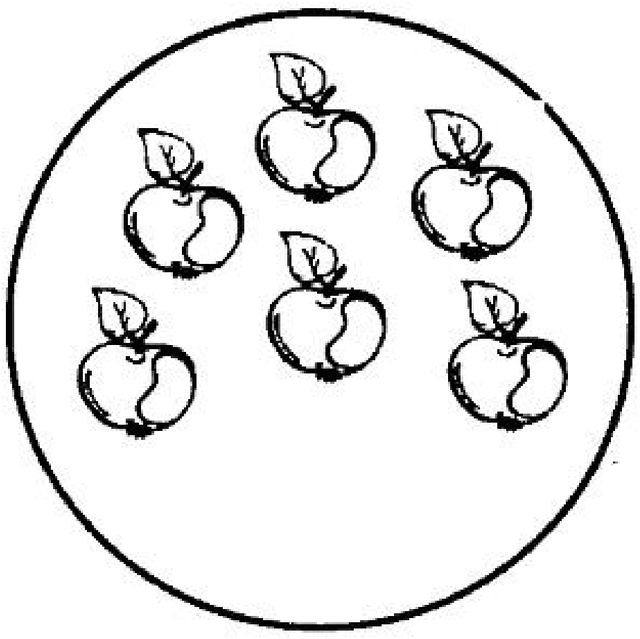

6	+		=	9

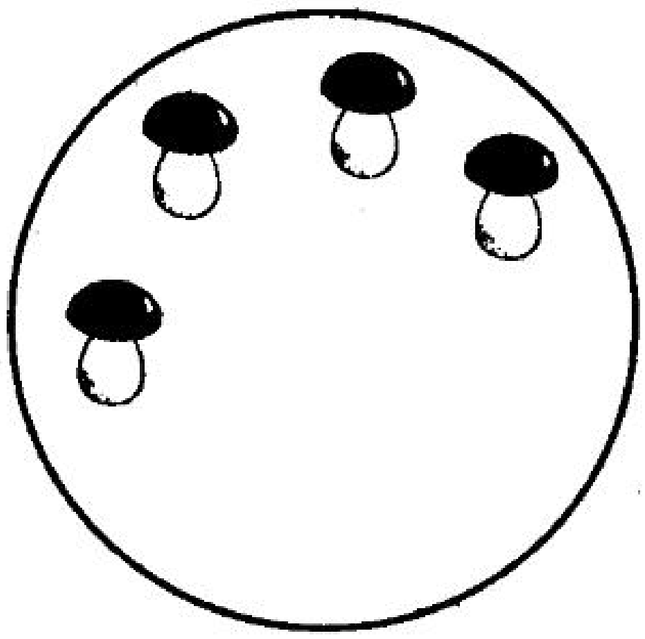

4	+		=	9

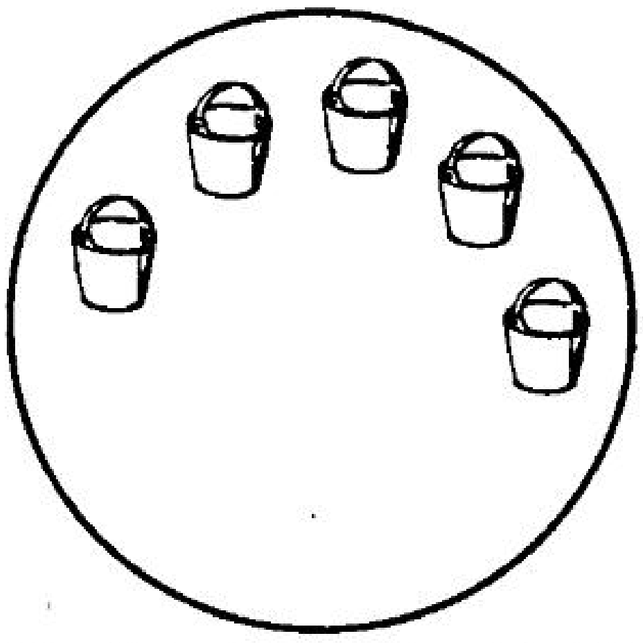

5	+		=	9

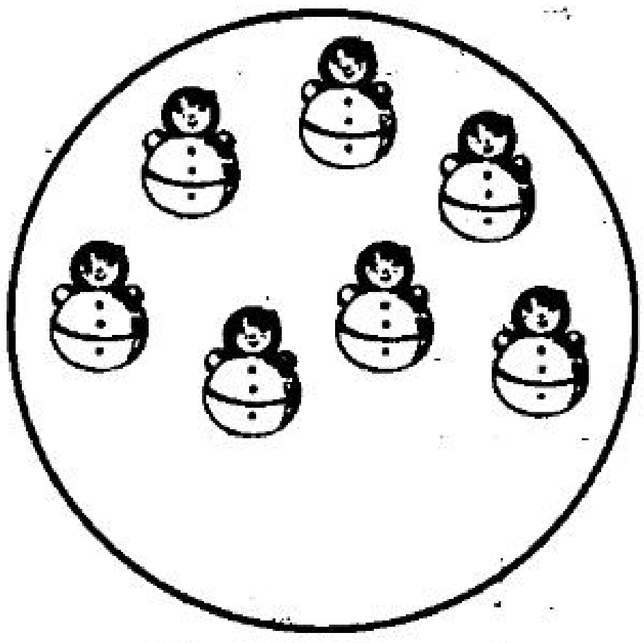

7	+		=	9

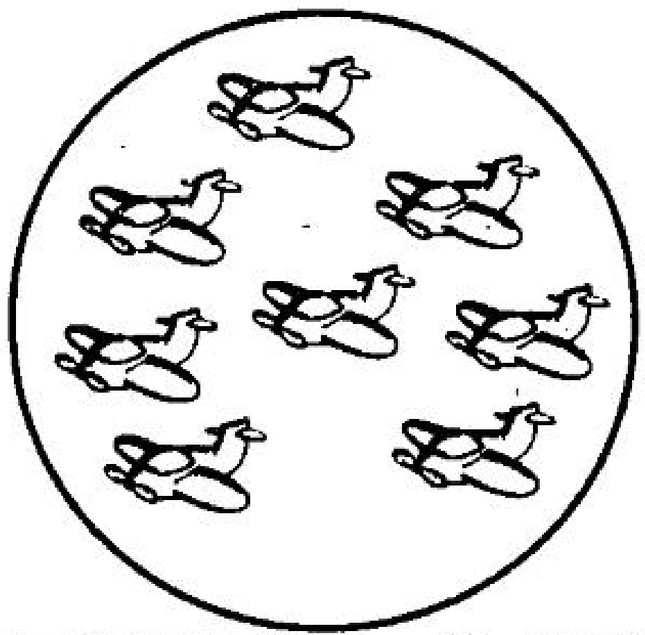

8	+		=	9

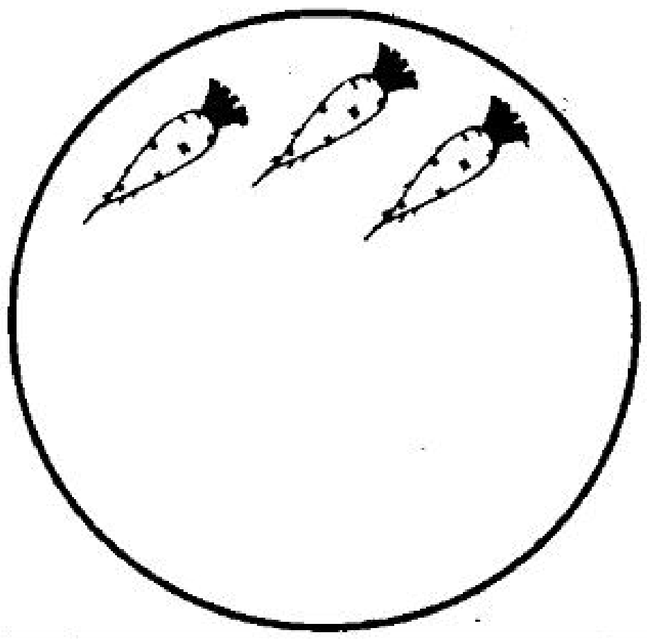

3	+		=	9

Отгадай загадки. Напиши решение каждой загадки в прямоугольнике с клетками. Прочитай записи.

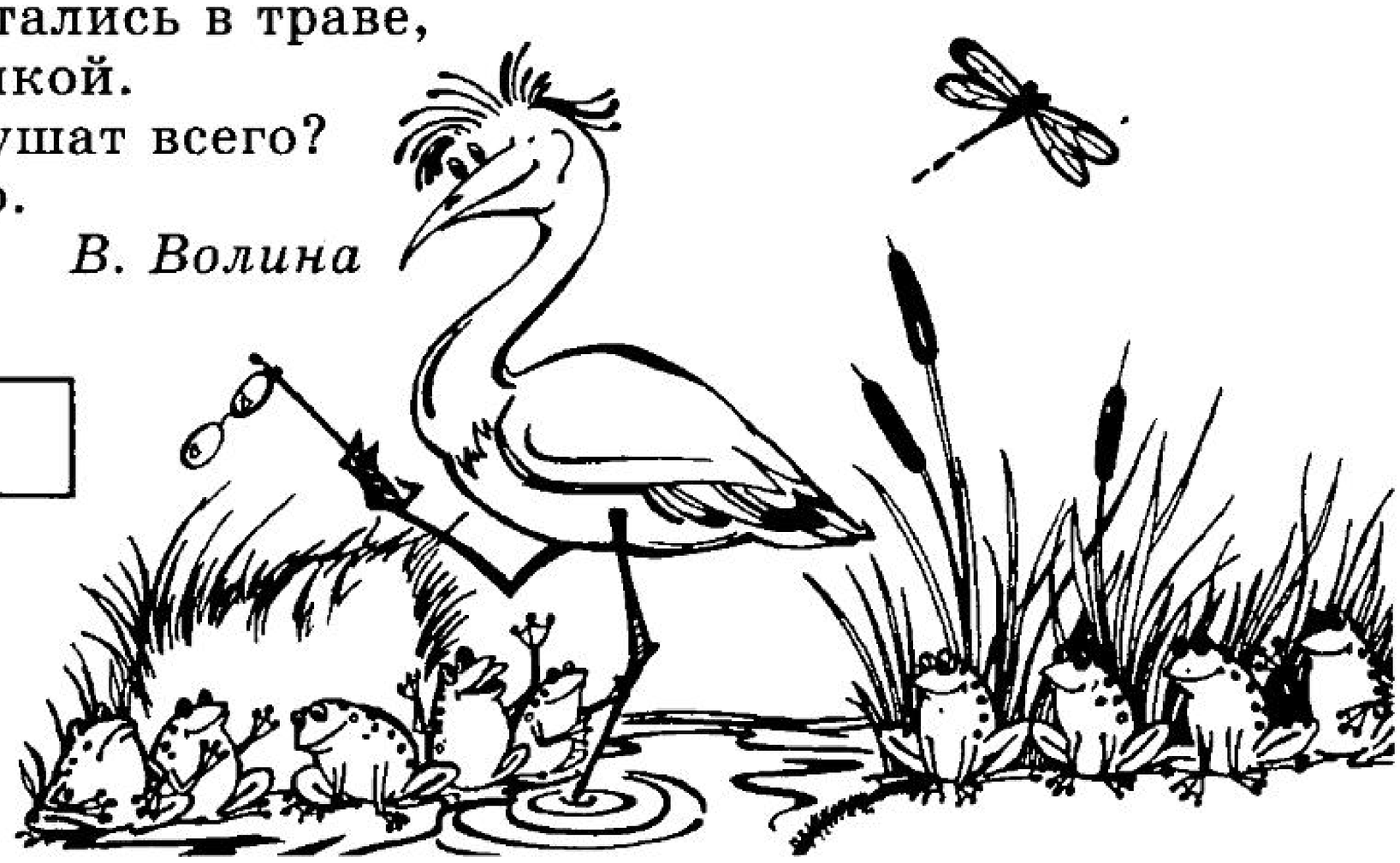

Цапля по болоту шагала,
Лягушат себе искала.
Четыре спрятались в траве,
Пять под кочкой.
Сколько лягушат всего?
Только точно.

В. Волина

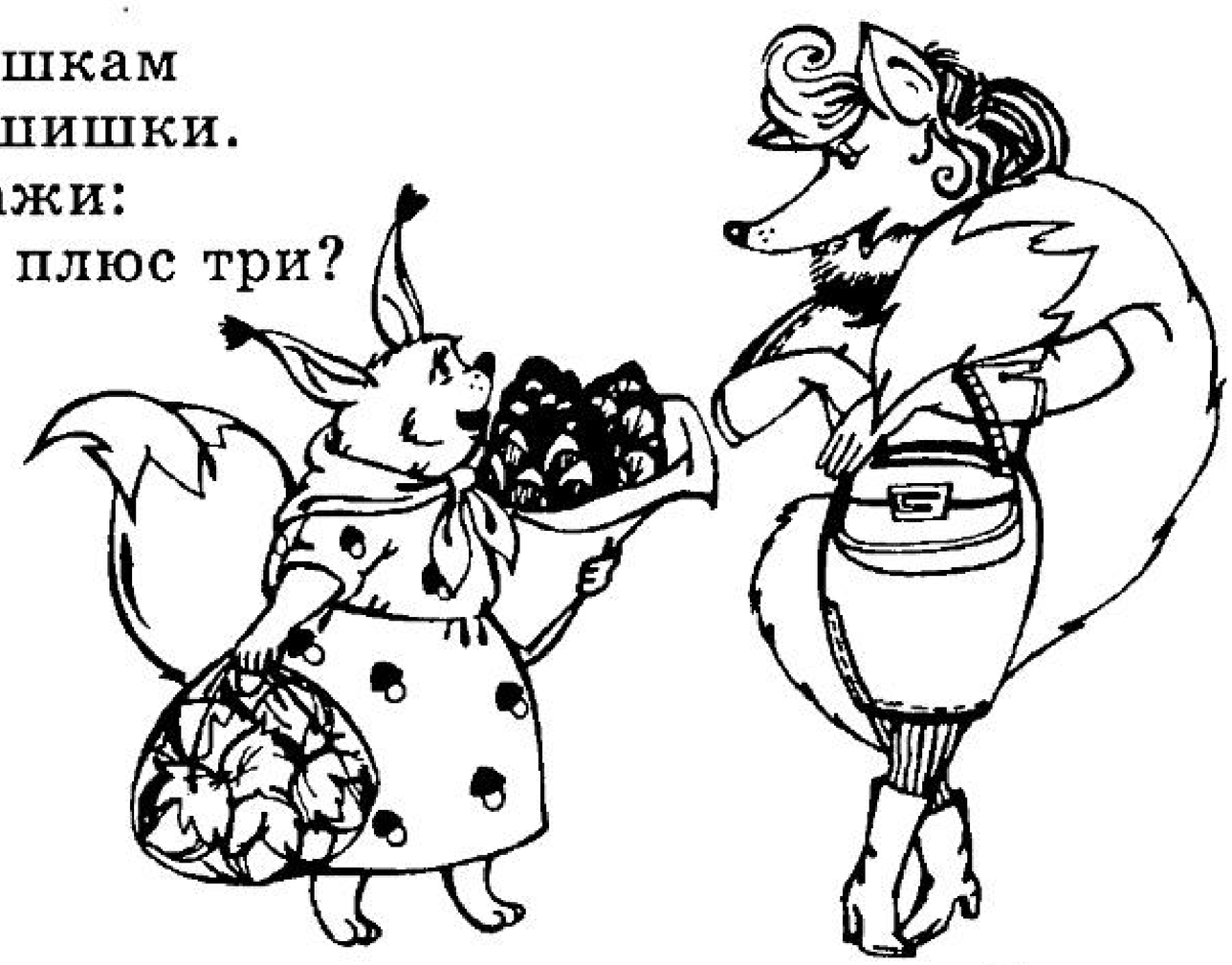

Белка с рынка возвращалась
И с лисою повстречалась.
— Что ты, белочка, несёшь? —
Задала лиса вопрос.
— Я несу своим детишкам
Шесть орехов и три шишки.
Ты, лиса, мне подскажи:
Сколько будет шесть плюс три?

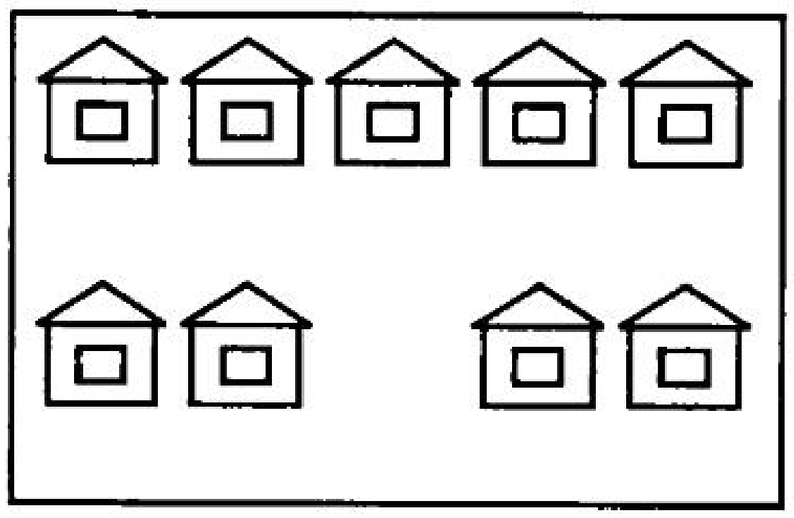

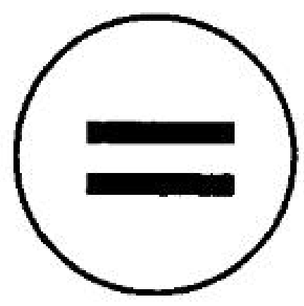

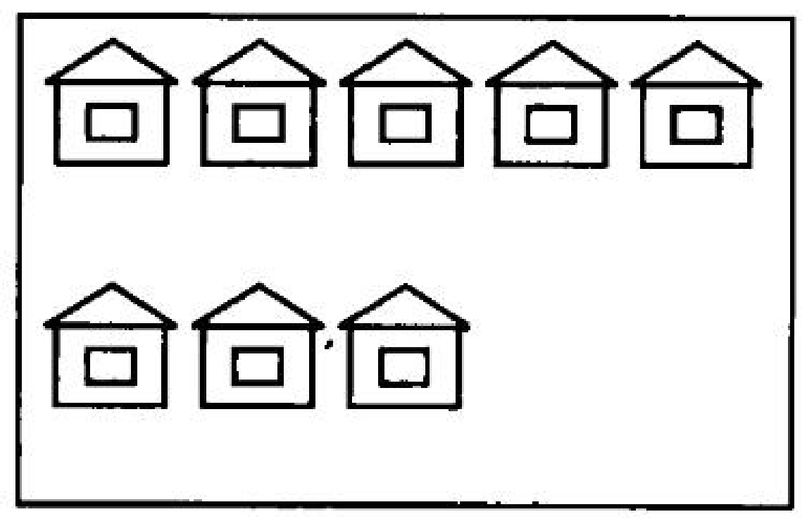

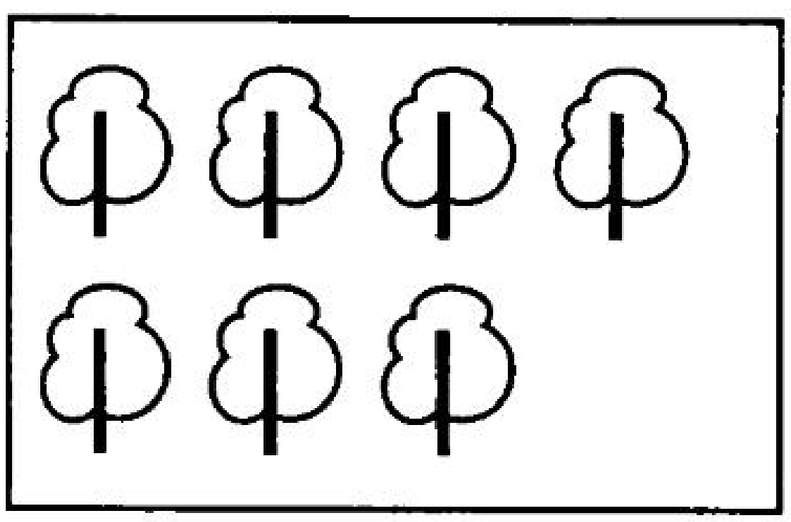

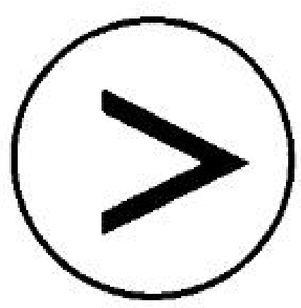

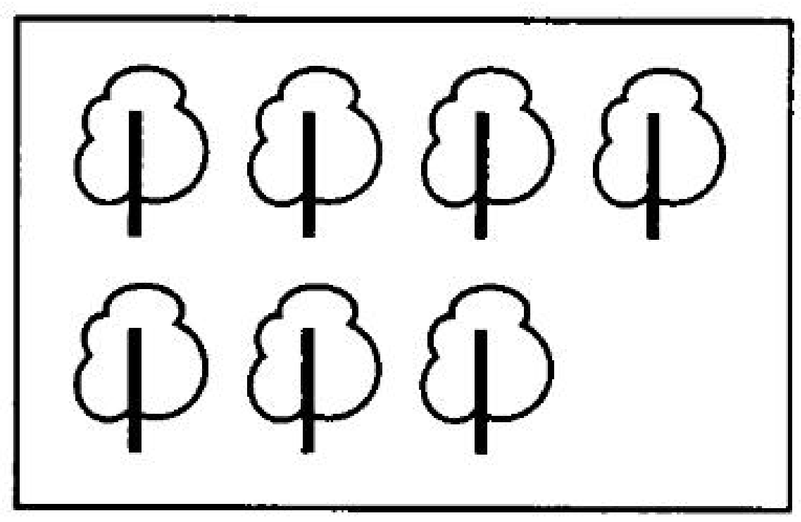

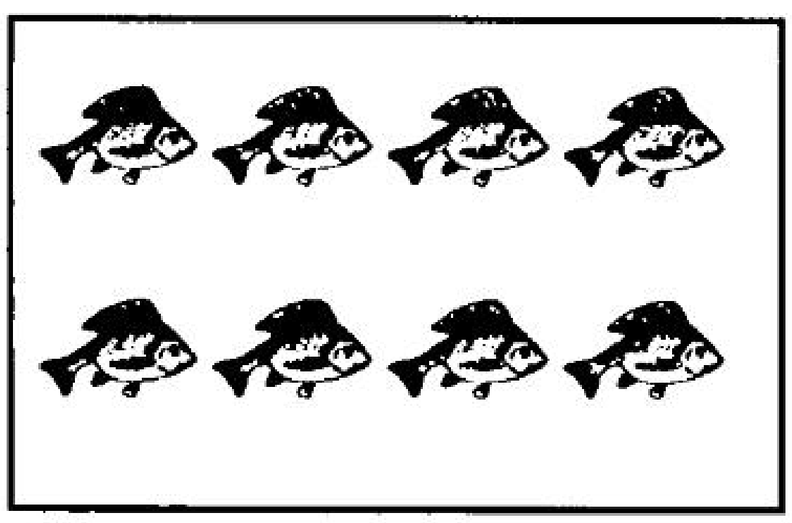

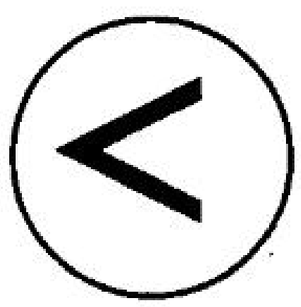

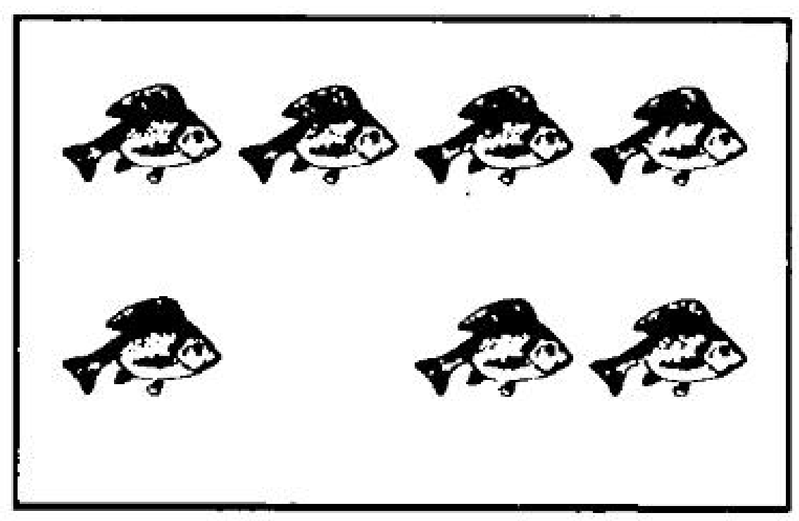

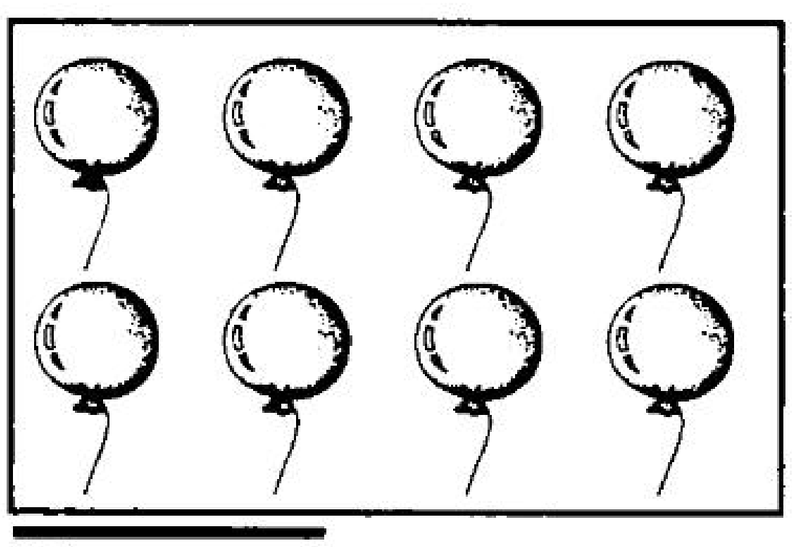

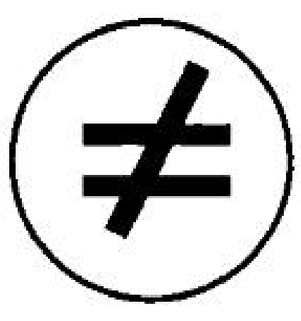

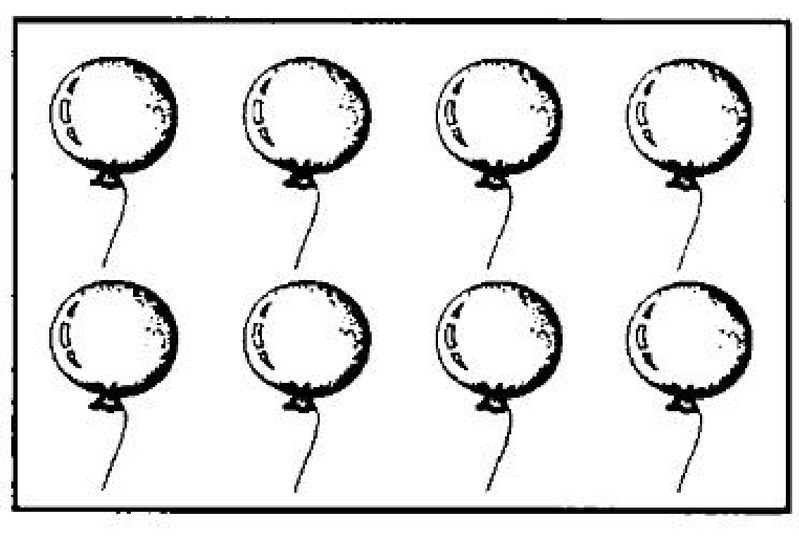

Дорисуй в прямоугольниках предметов столько, чтобы их количество соответствовало знаку между ними. Прочитай записи.

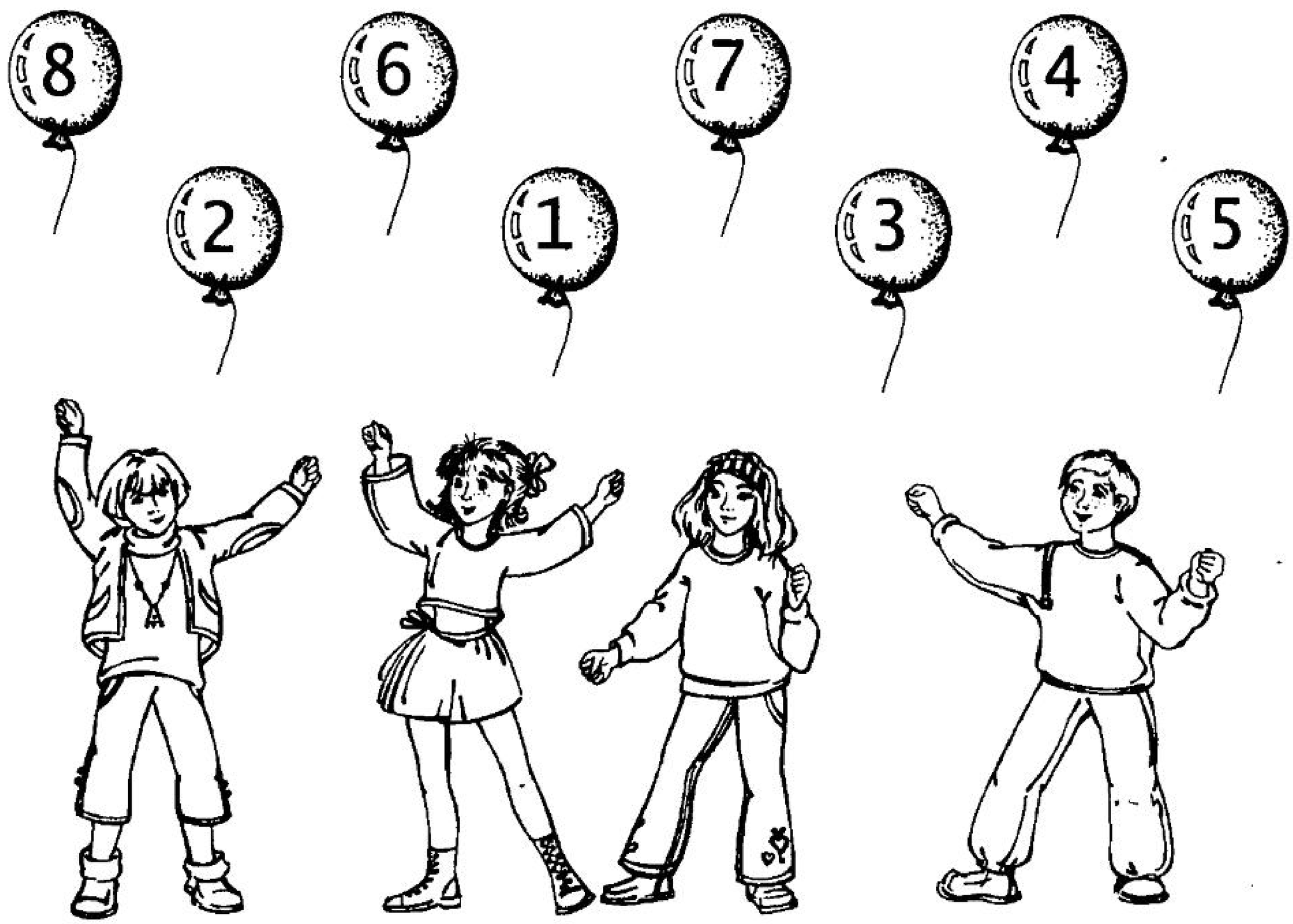

Соедини два шарика с каждым мальчиком и каждой девочкой так, чтобы при сложении цифр, которые изображены на шариках, получилось число 9.

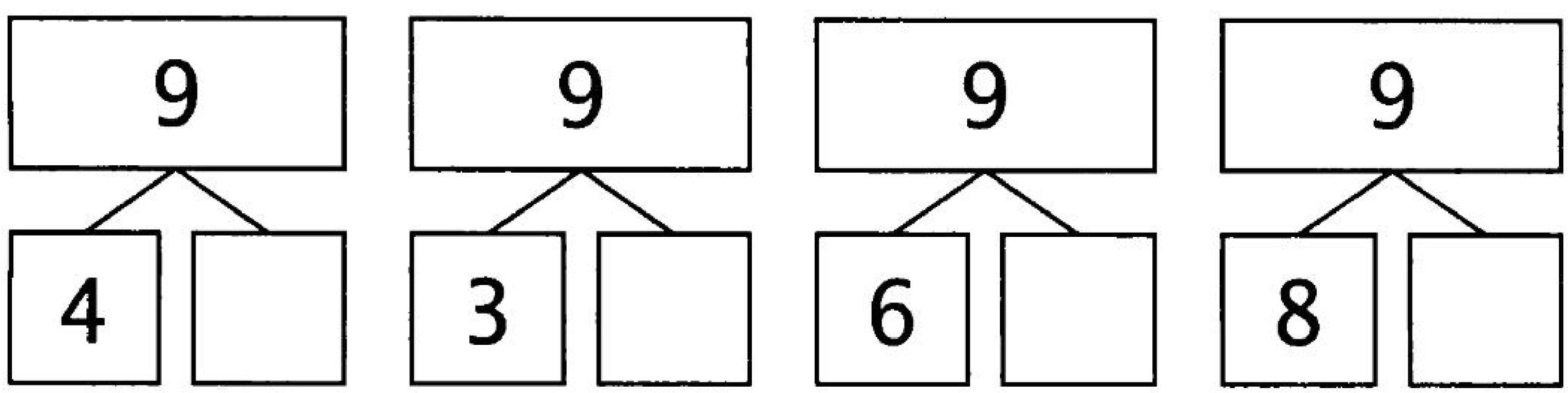

В пустом квадрате справа напиши цифру, чтобы при сложении с цифрой в квадрате слева получилось число 9.

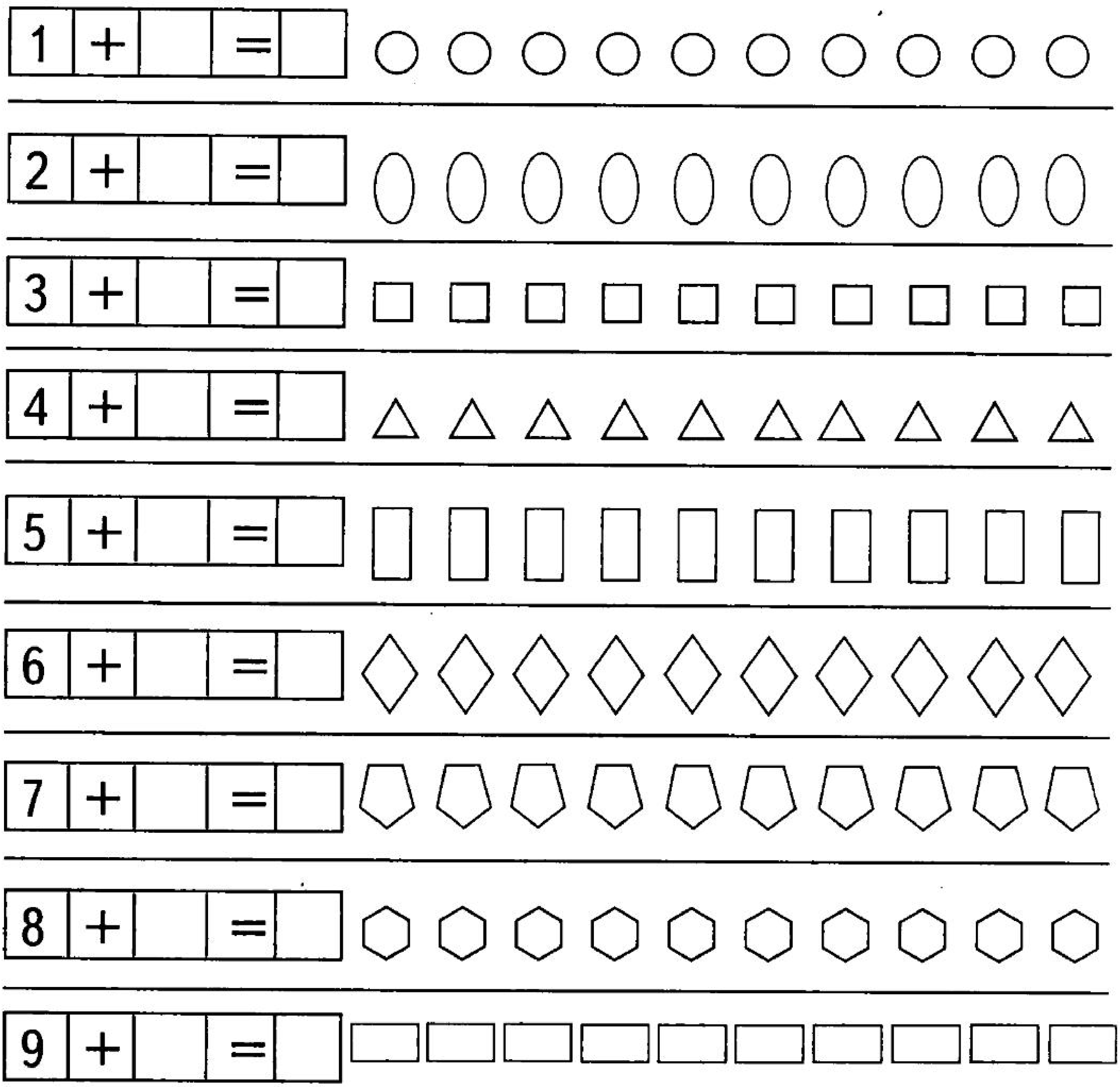

В каждом ряду закрась геометрических фигур столько, сколько обозначает цифра слева. После знака плюс напиши, сколько фигур ты не закрасил. Напиши, сколько геометрических фигур в каждом ряду после знака равняется. Прочитай записи.

На каждом дереве дорисуй листиков столько, чтобы их стало на деревьях по 10. В пустом квадрате напиши, сколько листиков ты нарисовал. Прочитай записи.

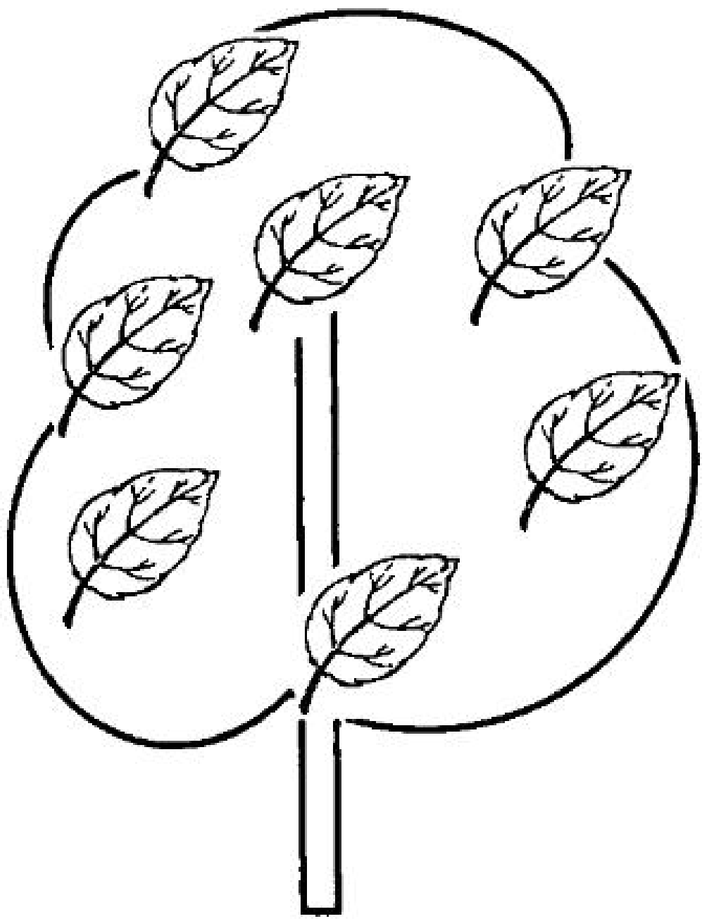

7	+		=	10

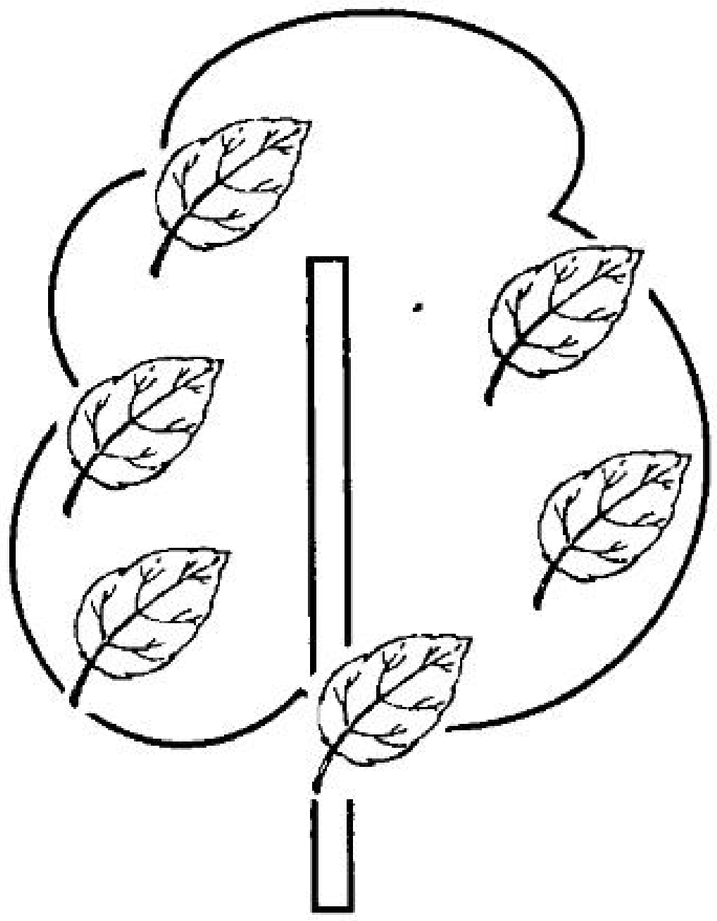

6	+		=	10

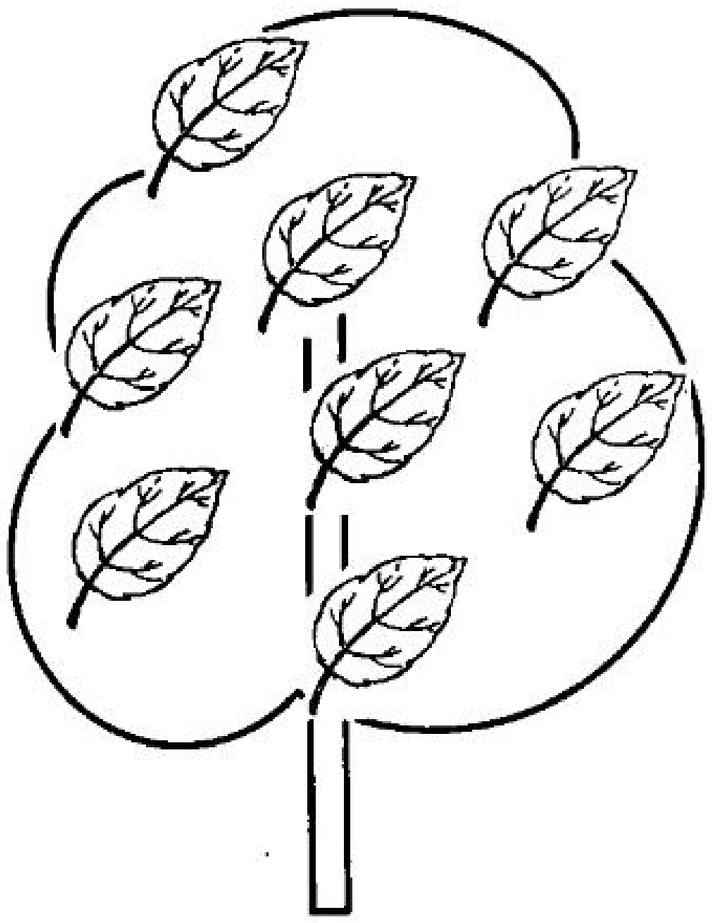

8	+		=	10

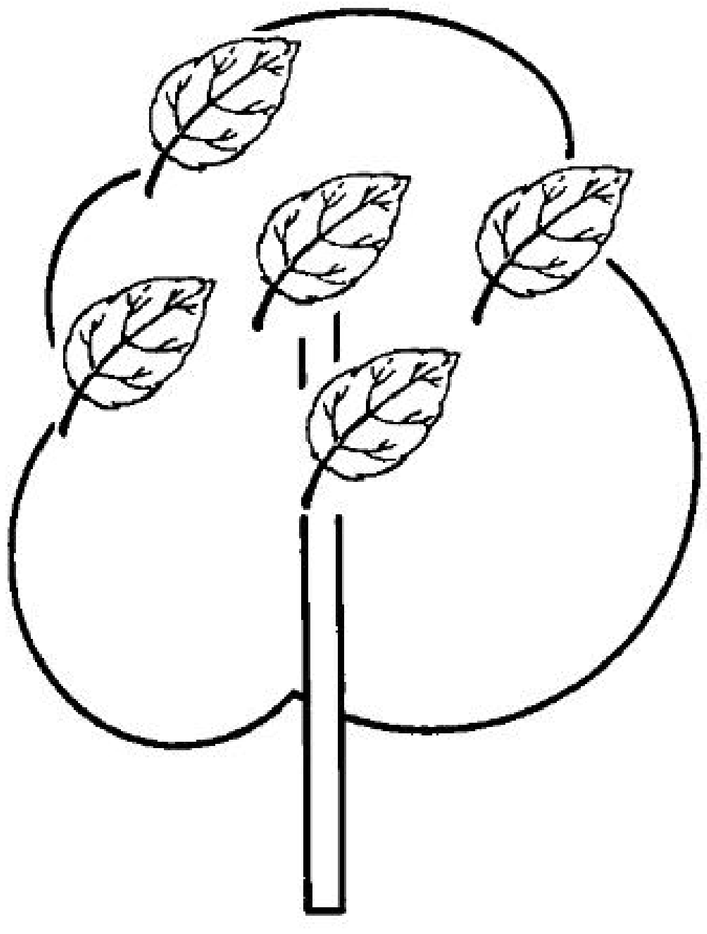

5	+		=	10

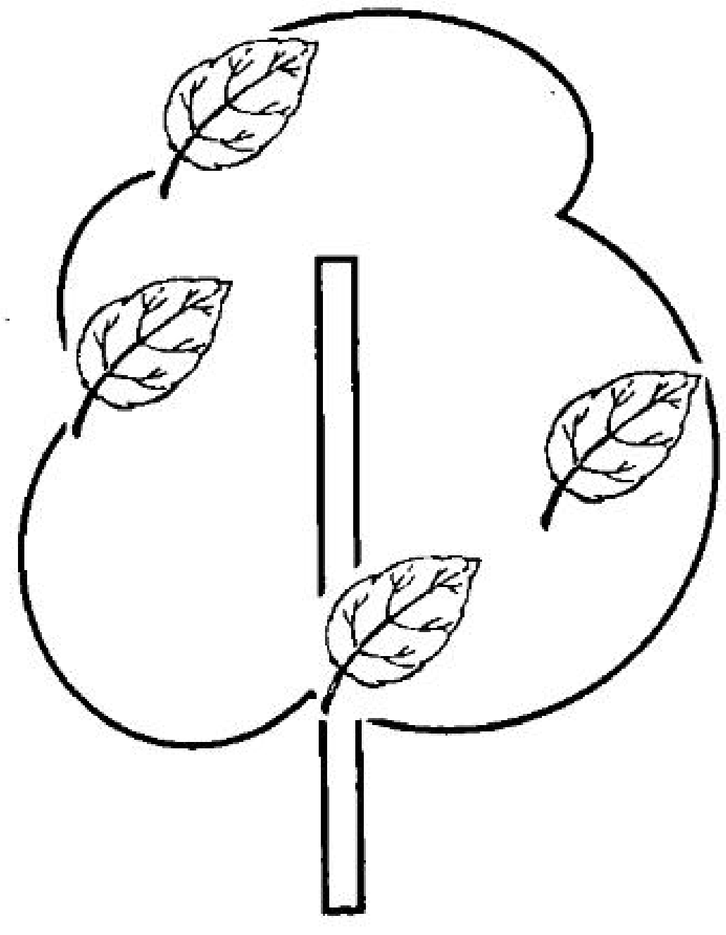

4	+		=	10

Отгадай загадки. Напиши решение каждой загадки в прямоугольнике с клетками. Прочитай записи.

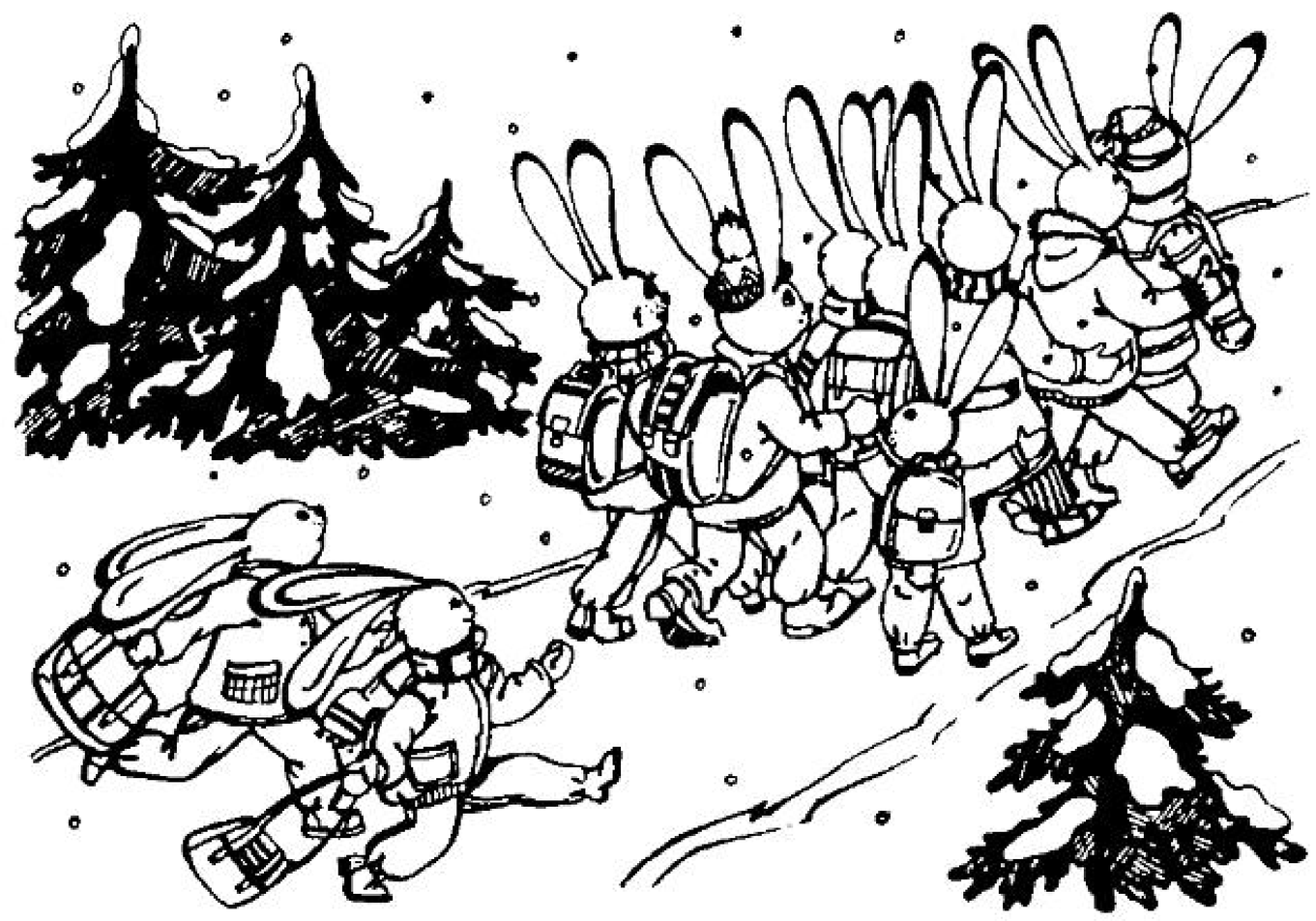

Вот восемь зайчат
По дорожке идут,
За ними вдогонку
Двое бегут.
Так сколько ж всего
По дорожке лесной
Торопится в школу
Зайчишек зимой.

В. Волина

	+		=	

Вот семь дубков и три сосны,
Как зелены они, стройны!
Деревьев сколько тут? Узнайте
И хорошенько сосчитайте.

В. Волина

	+		=	

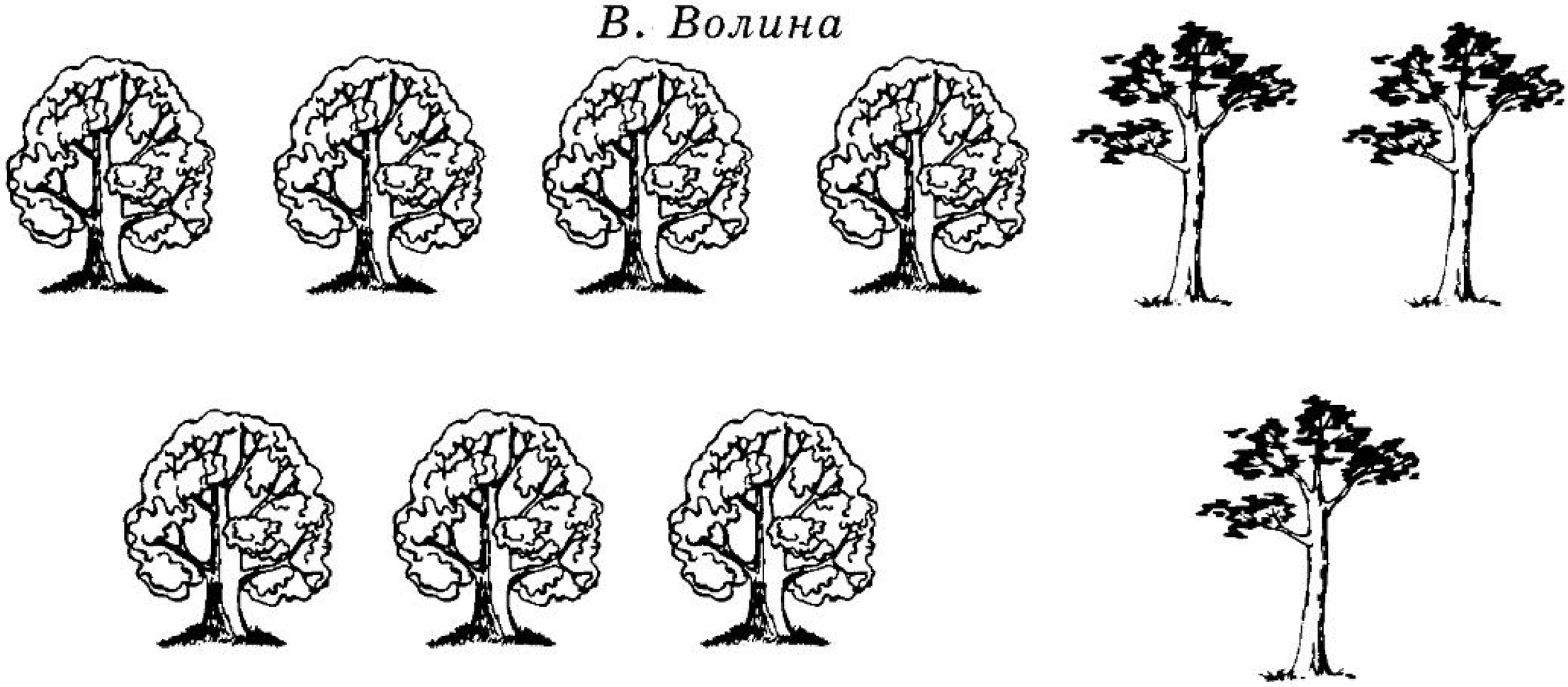

В двух квадратах дорисуй предметы так, чтобы это соответствовало записи. Прочитай их.

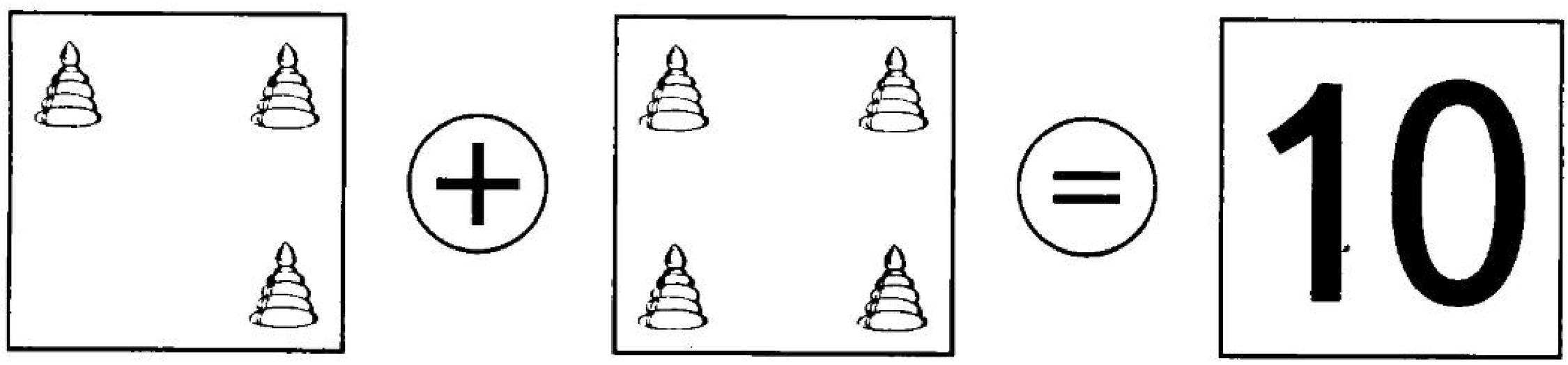

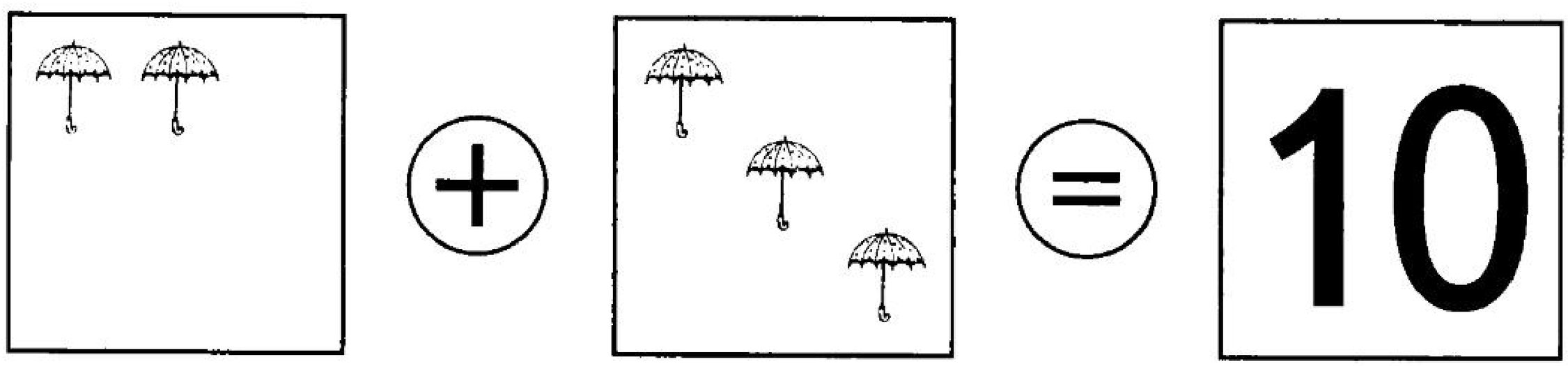

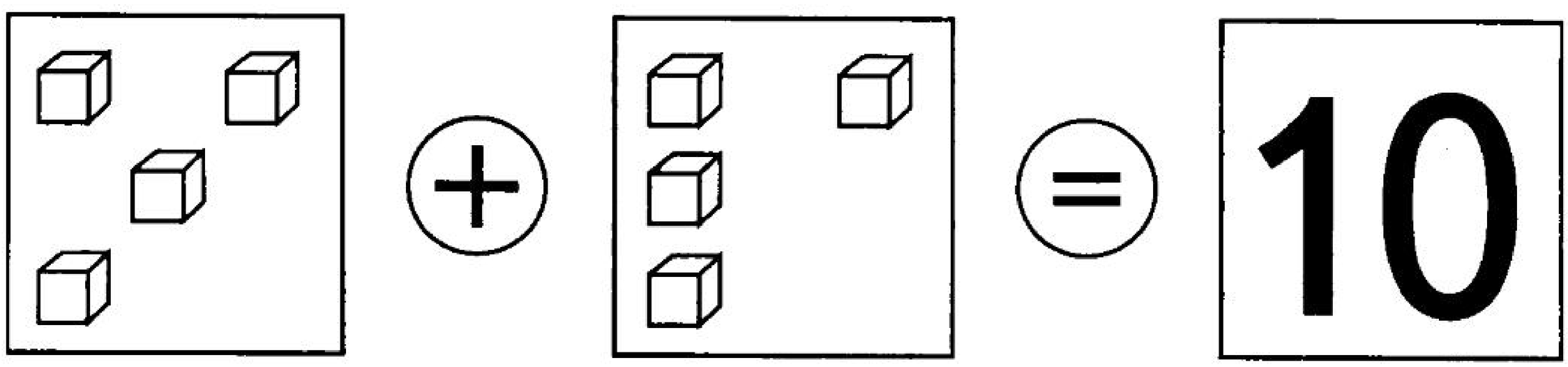

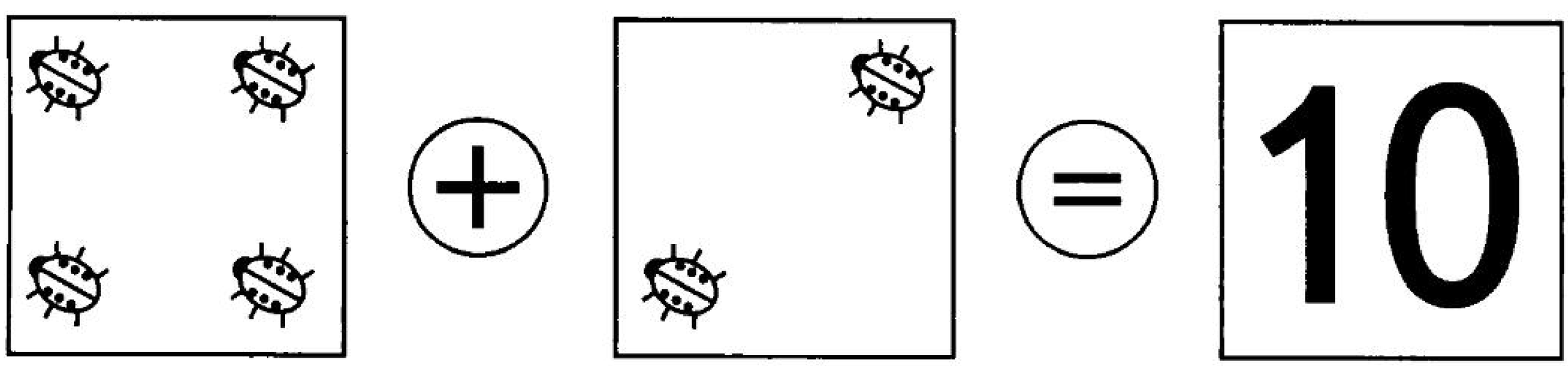

Помоги Незнайке выполнить задание.

Из разных цифр я сделал бусы,
А в тех кружках, где цифр нет,
Расставьте минусы и плюсы,
Чтоб данный получить ответ.

2 ● ○ ● 2 ● = ● 4

3 ● ○ ● 2 ● = ● 5

6 ● ○ ● 2 ● = ● 4

8 ● ○ ● 3 ● = ● 5

4 ● ○ ● 2 ● = ● 6

7 ● ○ ● 1 ● = ● 6

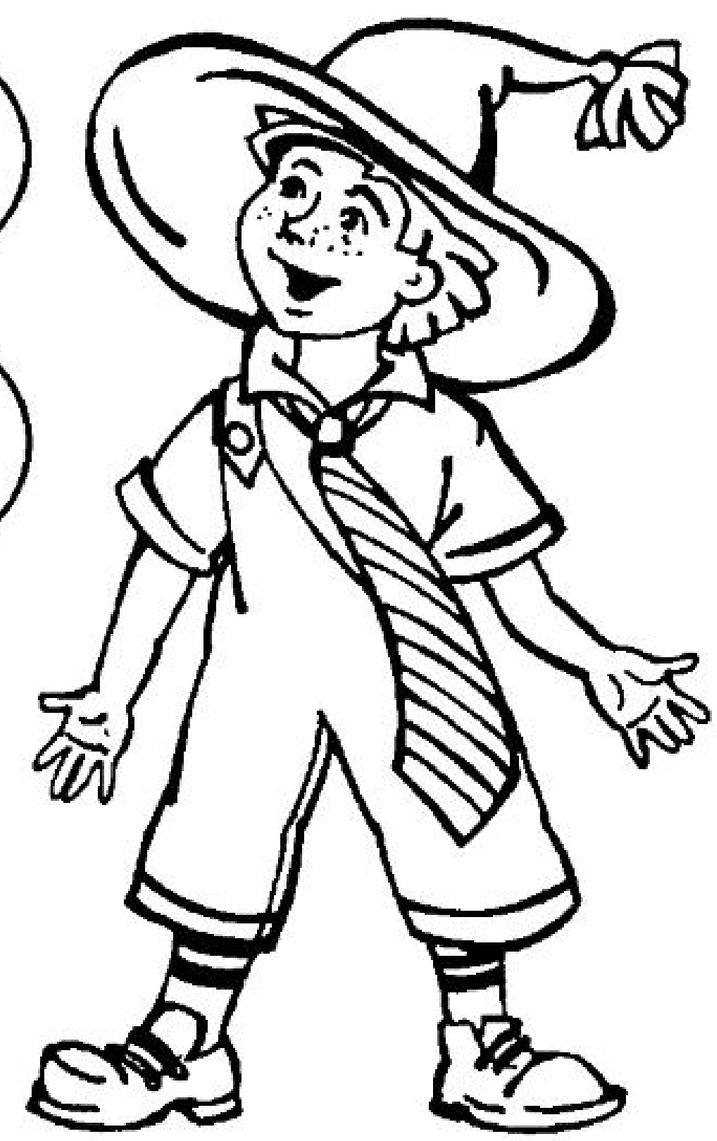

Дорисуй картинку справа так, чтобы она стала такой же, как картинка слева.

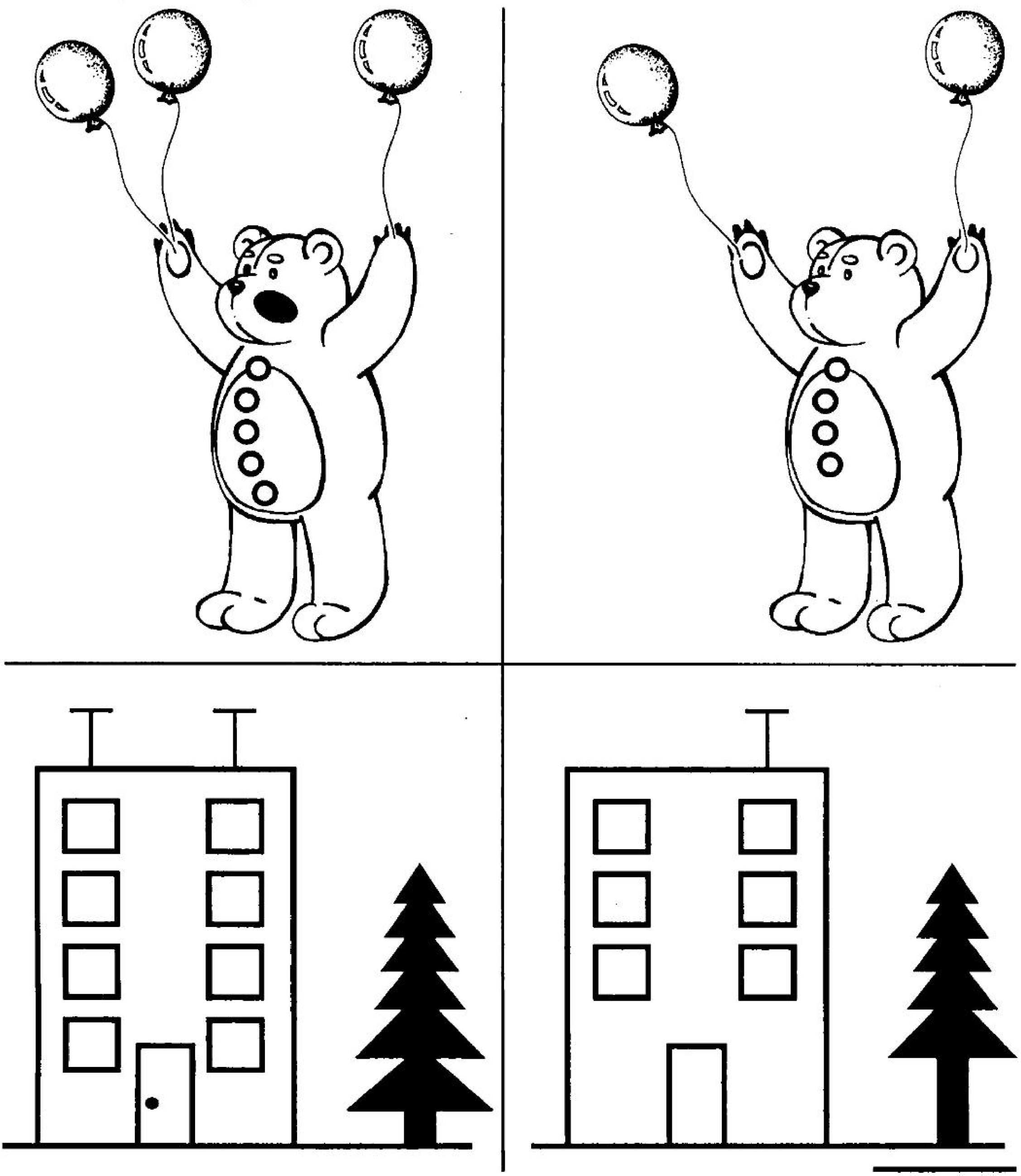

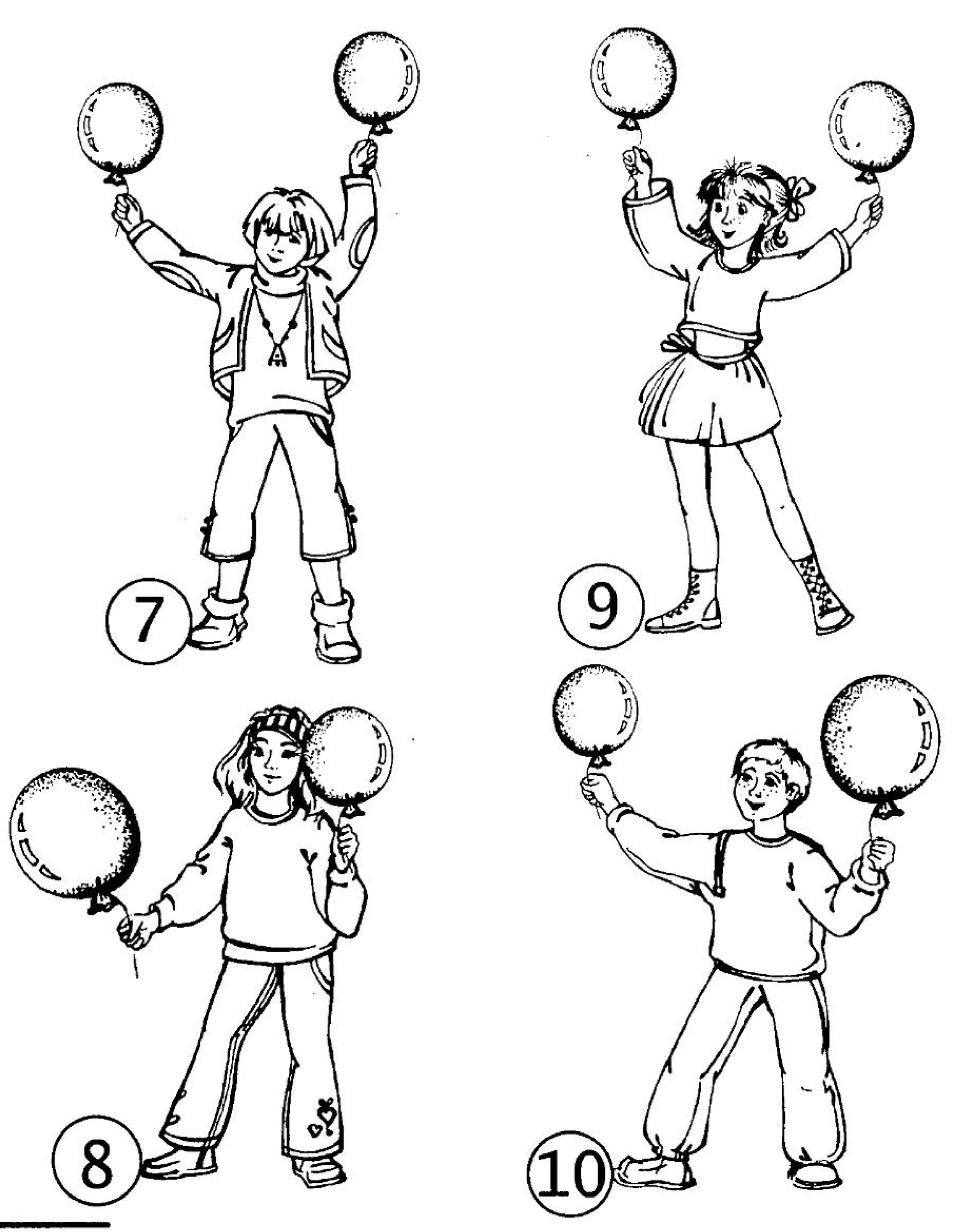

Напиши каждому мальчику и каждой девочке на шарике цифры так, чтобы при их сложении получилась цифра, которая написана в кружке рядом с ними.

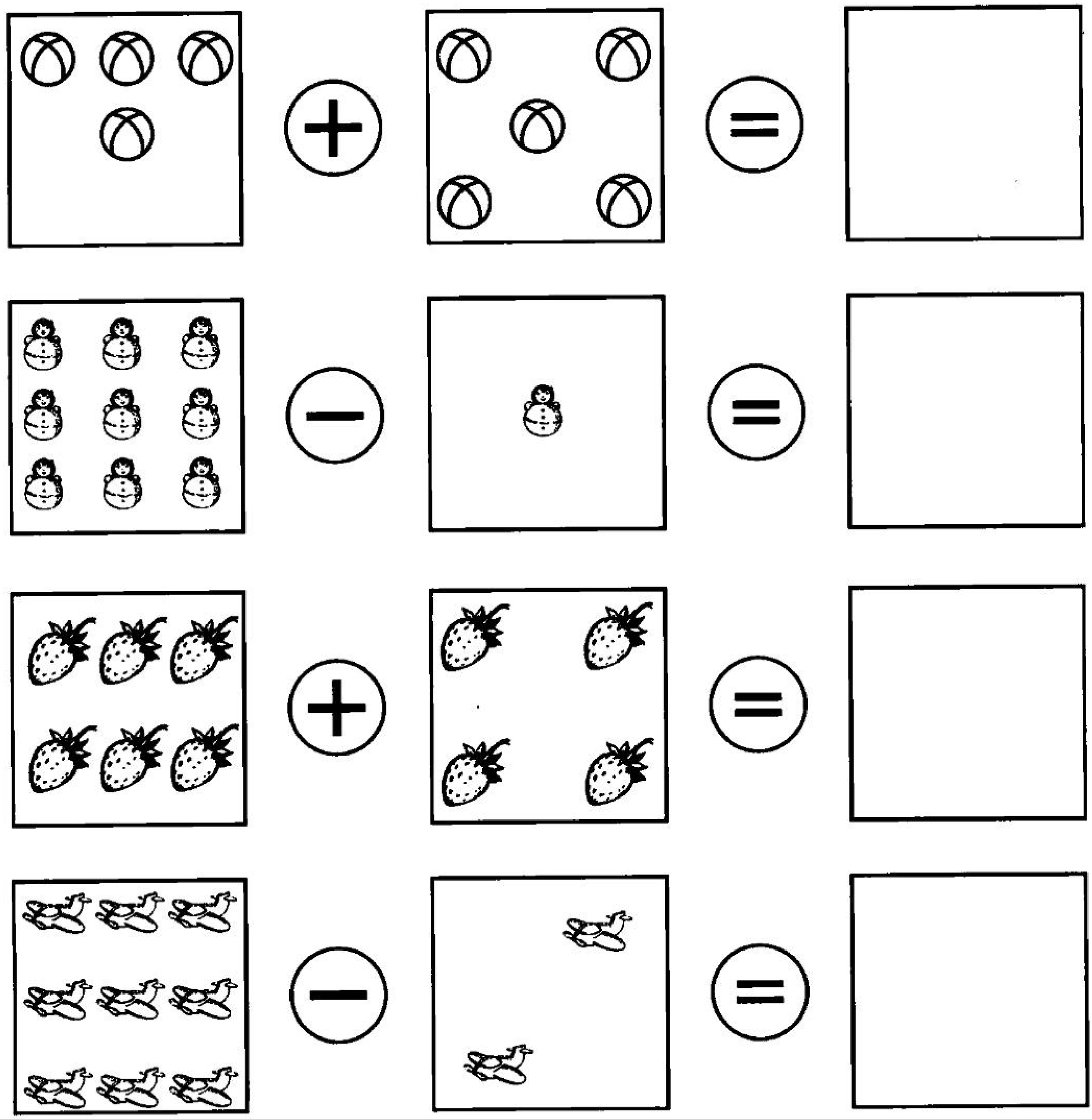

А теперь ты сам считай,
Отнимай и прибавляй.
В клетках, где предметов нет,
Сам записывай ответ.

М. Мышковская